اسم الطالب :..... الصف : ٨ / .....

ورقة تقويمية ٢

٥

السؤال الأول : ادرس الرسوم التالية ثم أجب عن المطلوب .

	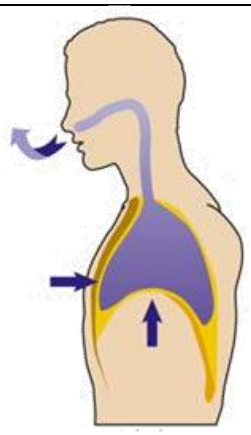	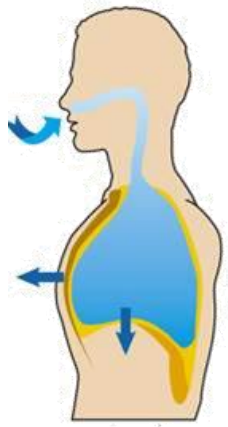
نوع العملية	.....	.....
أهميتها	.....	.....

السؤال الثاني : أكمل الجدول التالي :

التنفس الخلوي (الداخلي)

في حالة توفر الأكسجين يسمى تنفس .....

و يعبر عنه بالمعادلة

غذاء + أكسيجين ⟵ .....+.....+طاقة

كمية الطاقة الناتجة

.....

(كبيرة – صغيرة)

في حالة نقص الأكسجين يسمى تنفس .....

و يعبر عنه بالمعادلة

غذاء ⟵ .....+.....+طاقة

كمية الطاقة الناتجة

.....

(كبيرة – صغيرة)