وزارة التربية
الإدارة العامة لمنطقة الأحمدي التعليمية
مدرسة هدية الابتدائية بنين

• وسائل الوحدة (١٢)

للصف الأول

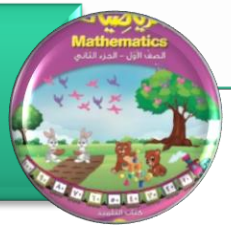

إعداد
• المعلمة : حميدة الشمري

إشراف
• رئيسة القسم : شيمة المطيري

• أشكال ثلاثية الأبعاد
(المكعب - الكرة)

بند(١٢-١)

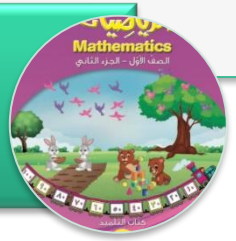

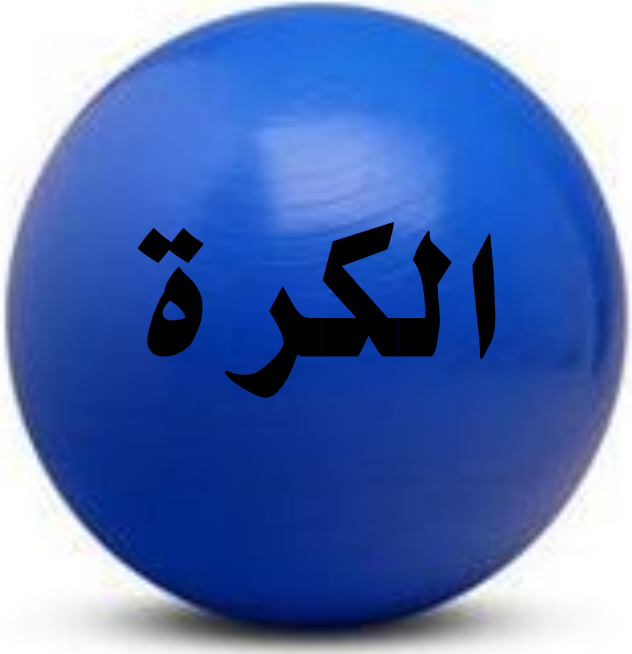
الكرة

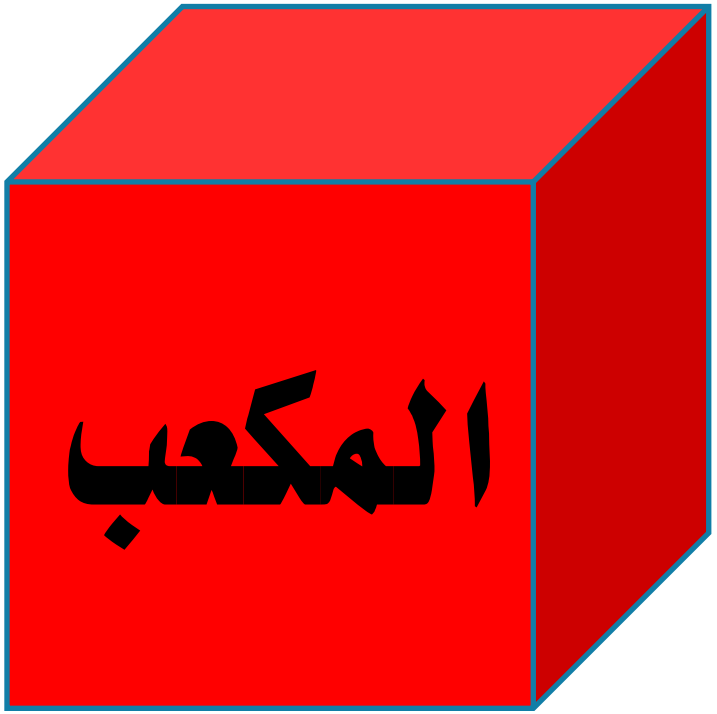
المكعب

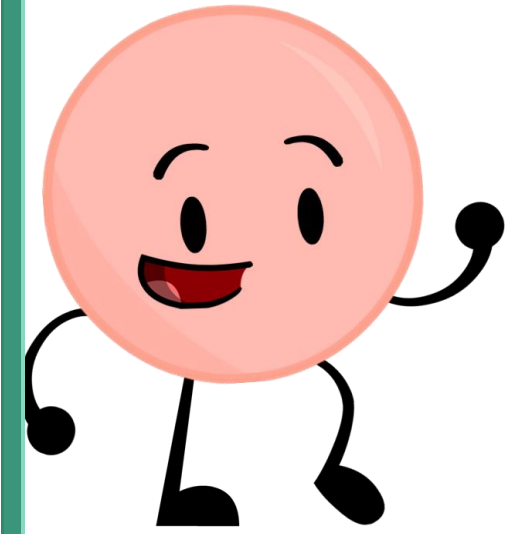

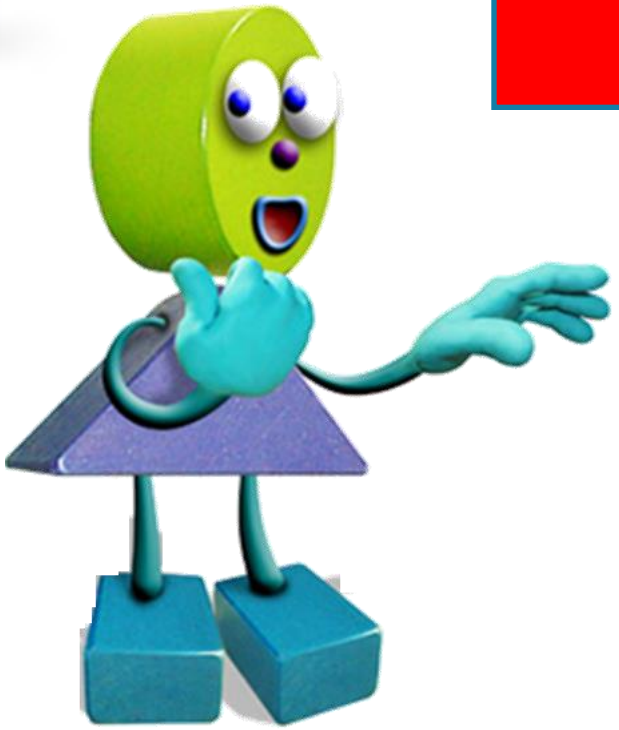

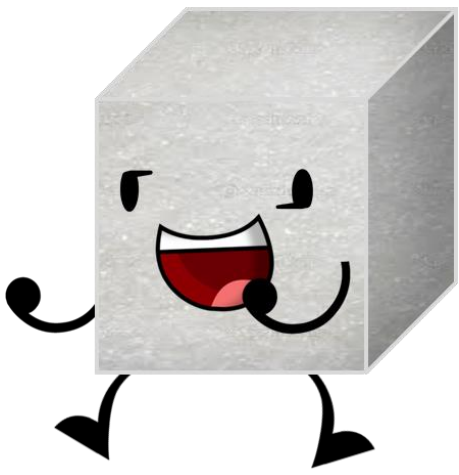

لون الشئ الذي يشبه كل مجسم موضح باللون نفسه

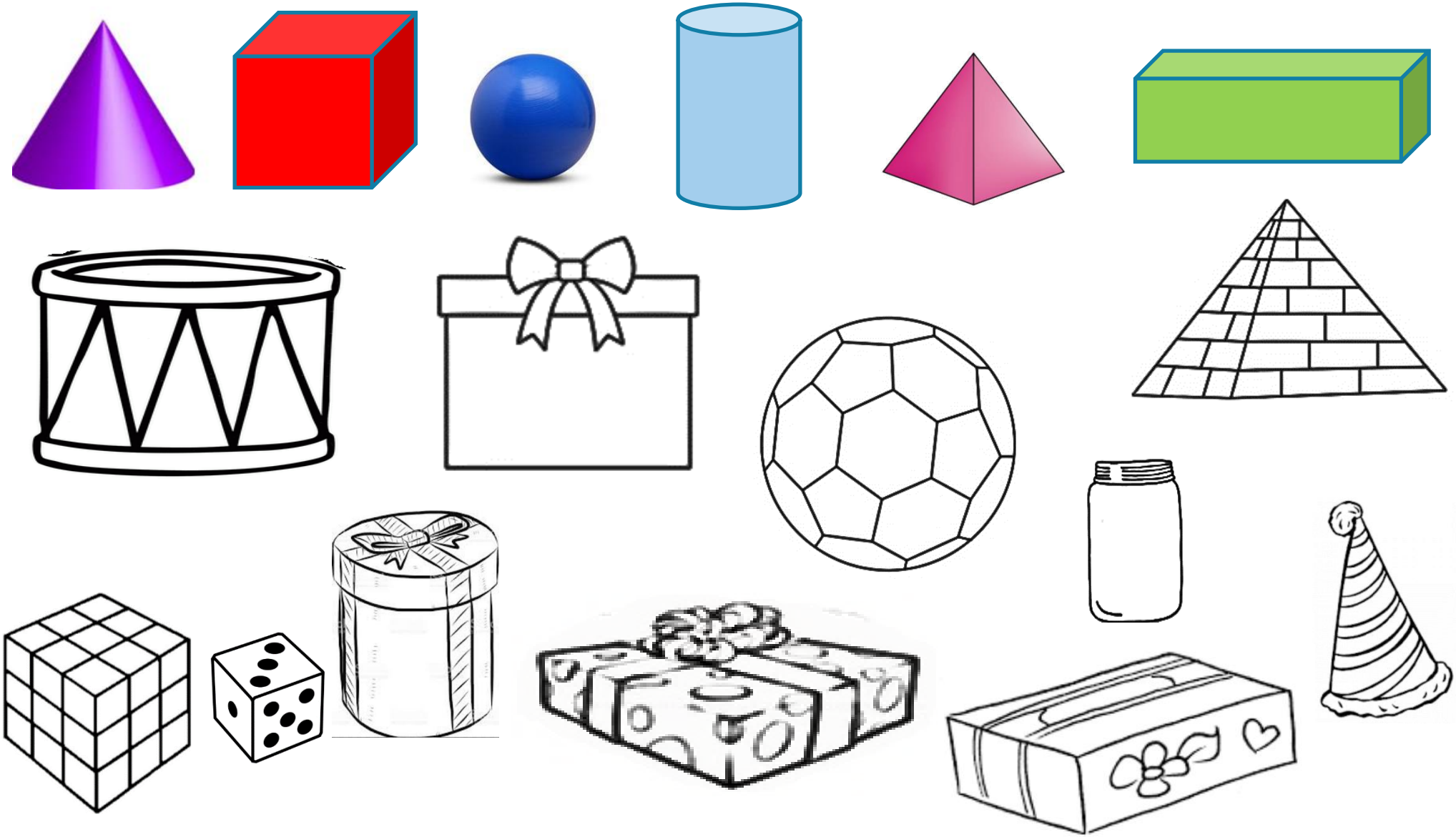

صـــــل

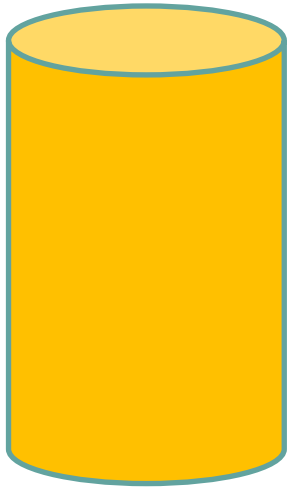

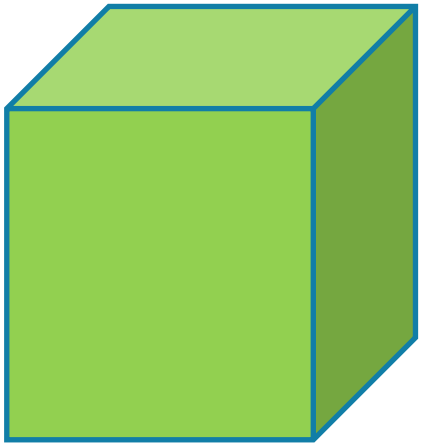

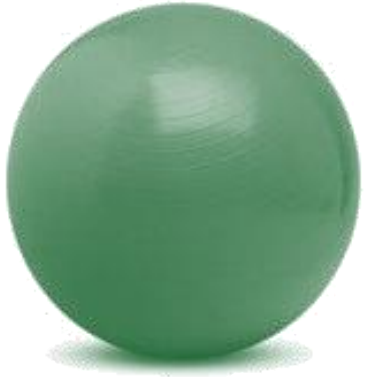

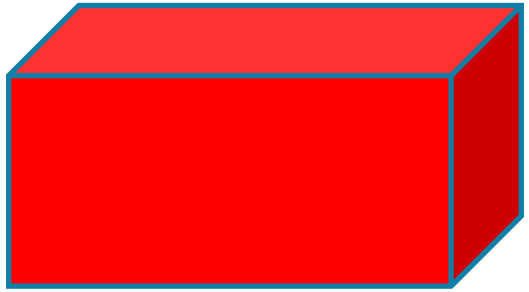

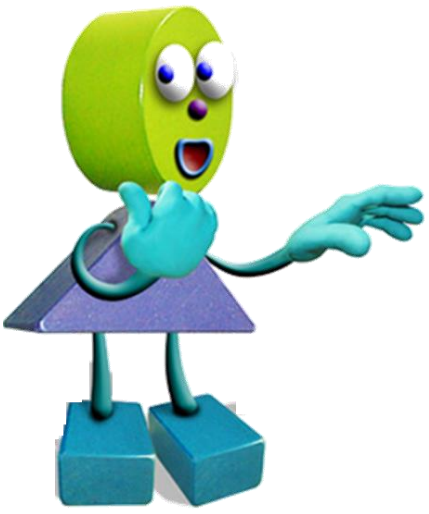

كرة

مكعب

حوط ما يشبه المجسم.

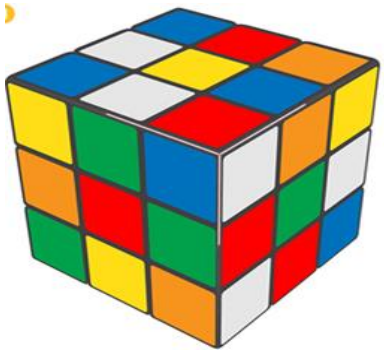
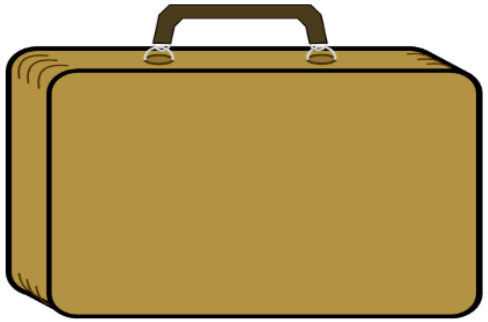
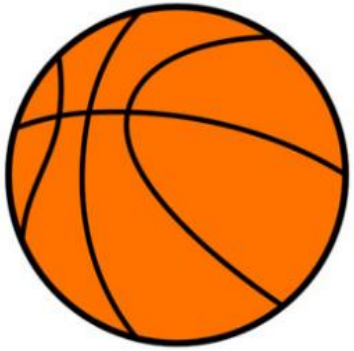
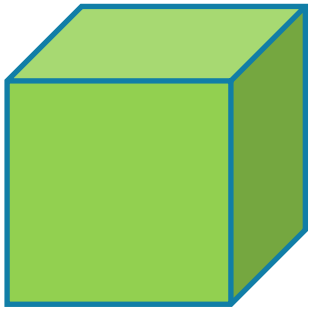

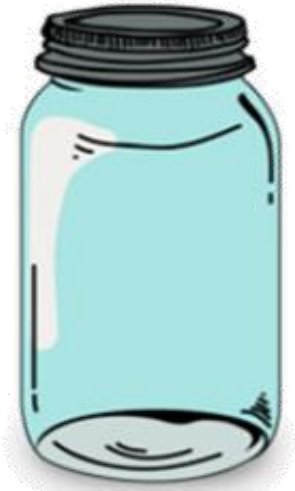
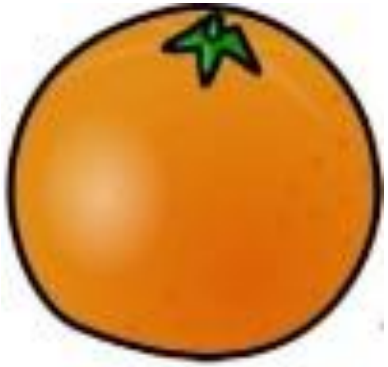
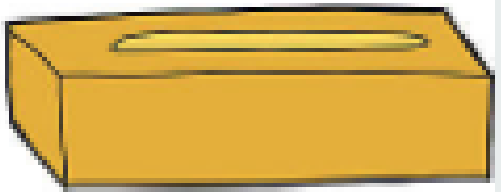
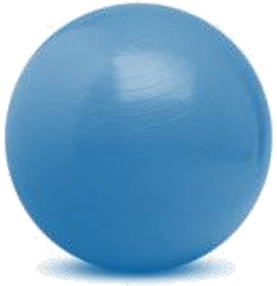

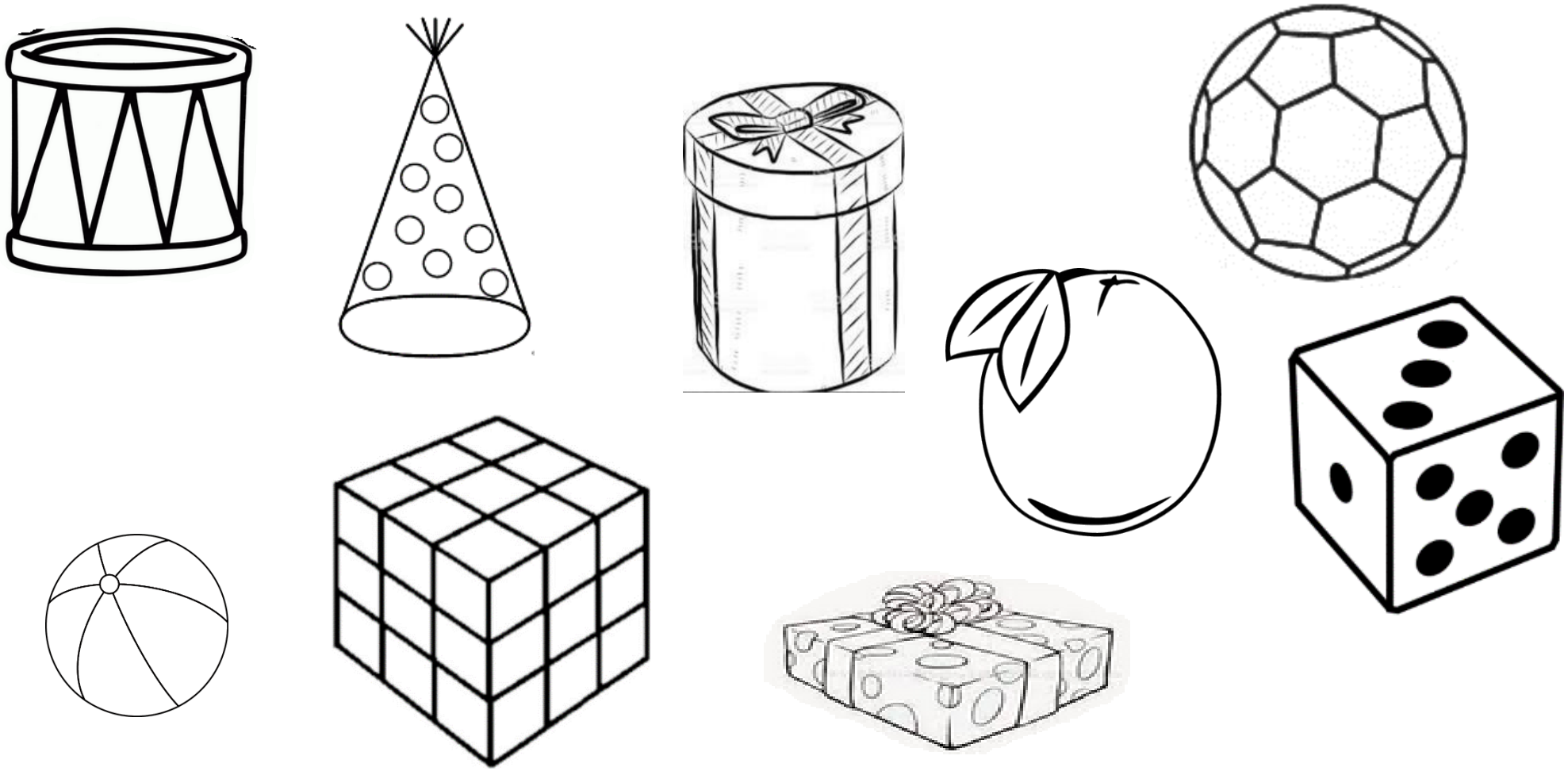

لون الشيء ذا شكل المكعب باللون

ولون الشيء ذا شكل الكرة باللون

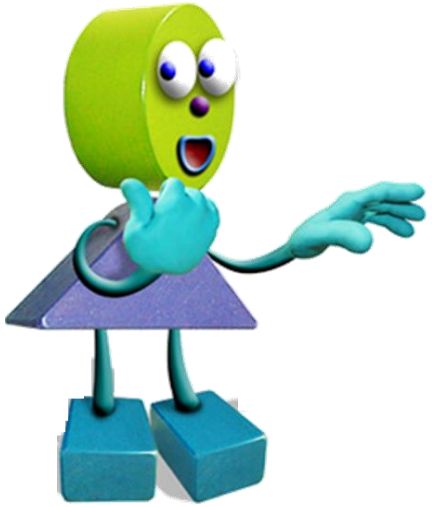

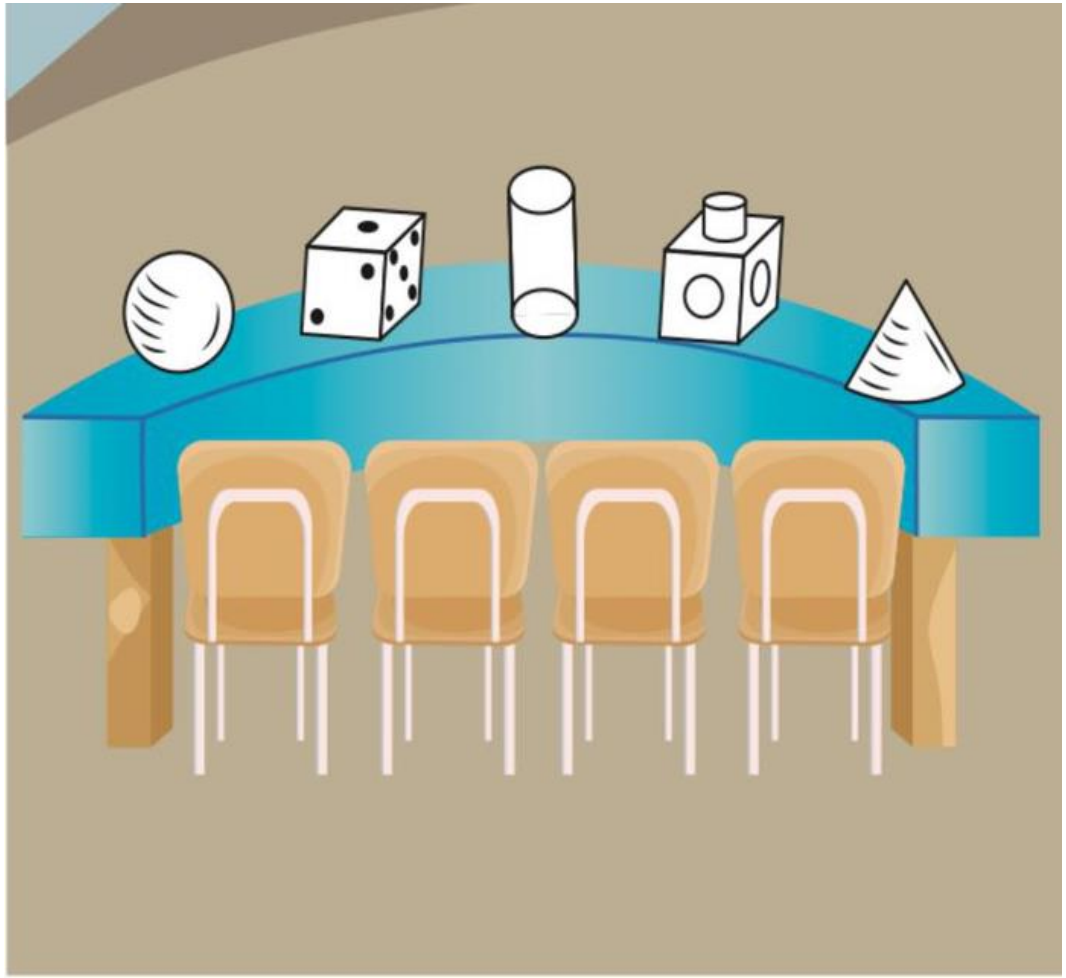

لون الشيء ذا شكل المكعب باللون

ولون الشيء ذا شكل الكرة باللون

• تصنيف المجسمات

بند(١٢-٢)

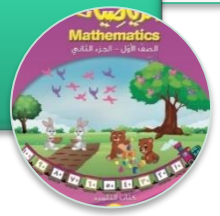

حوط المجسم الذي لاينتمي إلي المجموعة ،ثم اذكرالسبب.

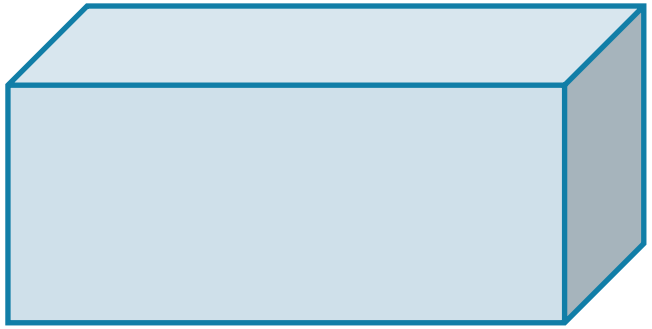

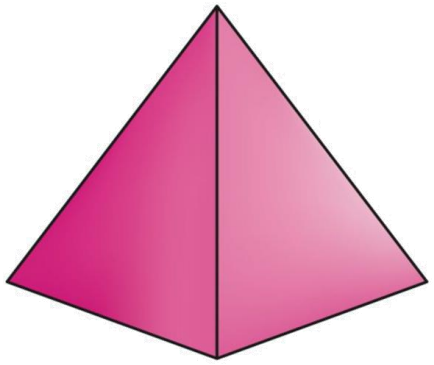

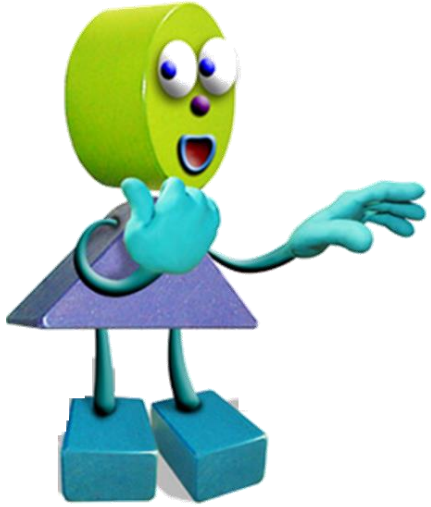

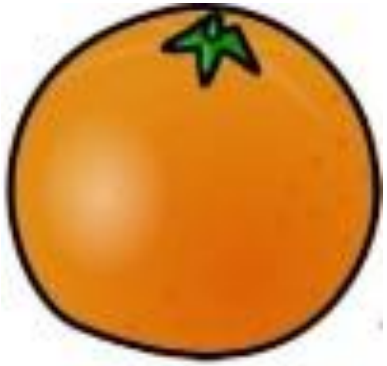

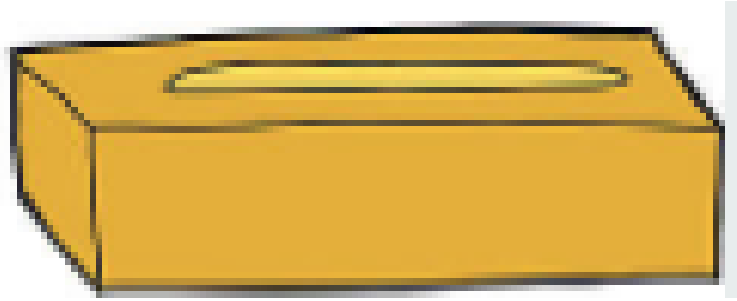

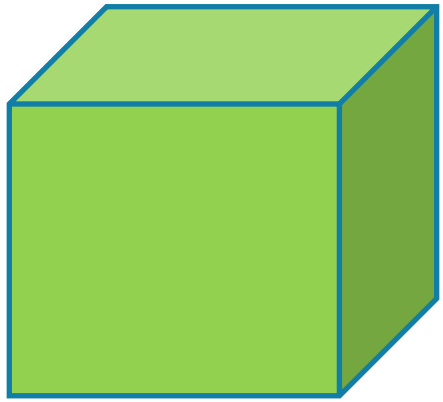

حوط المكعبات الزرقاء.

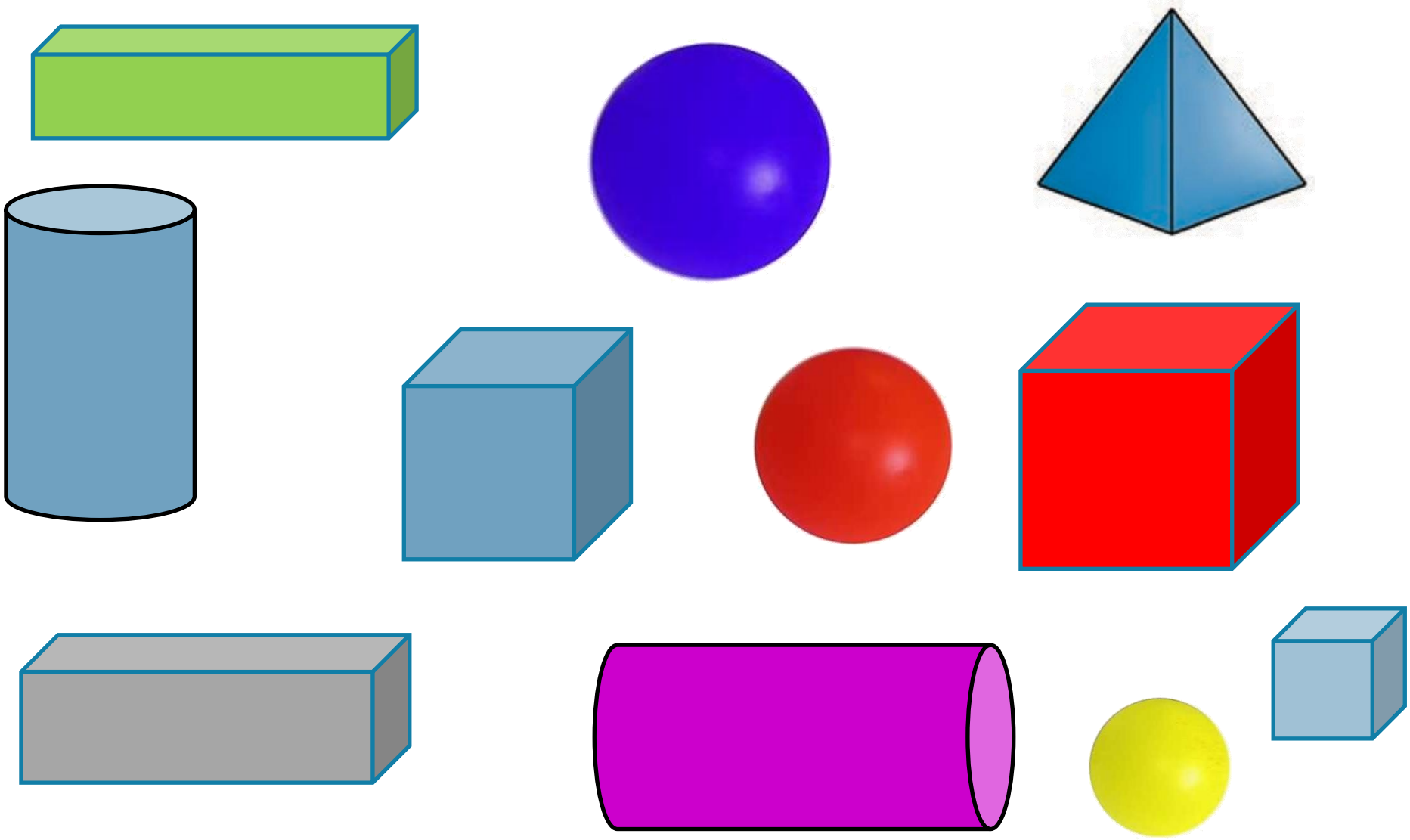

حوط الكرة الصفراء خارج الصندوق.

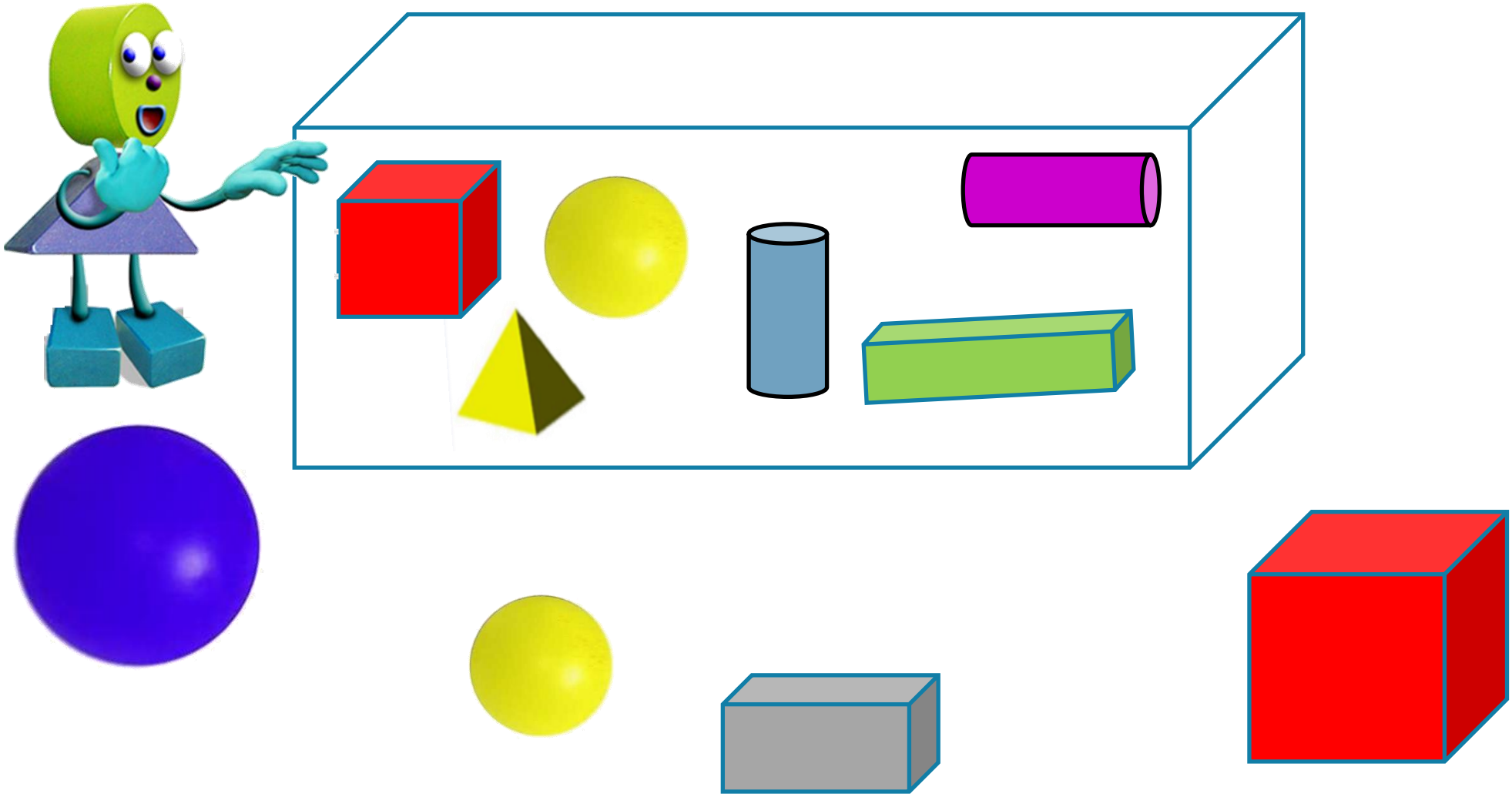

لون المجسم الذي يعبر عن الجملة الموضحة فيما يلي :

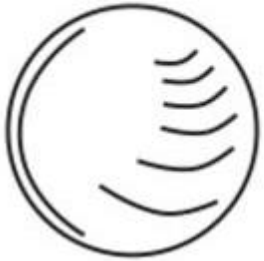

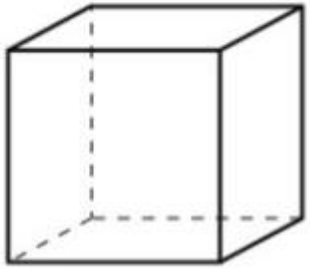

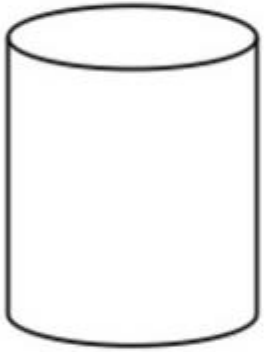

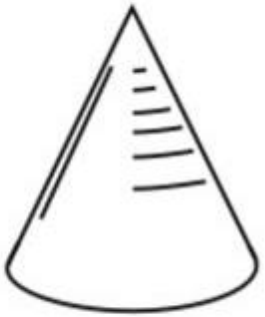

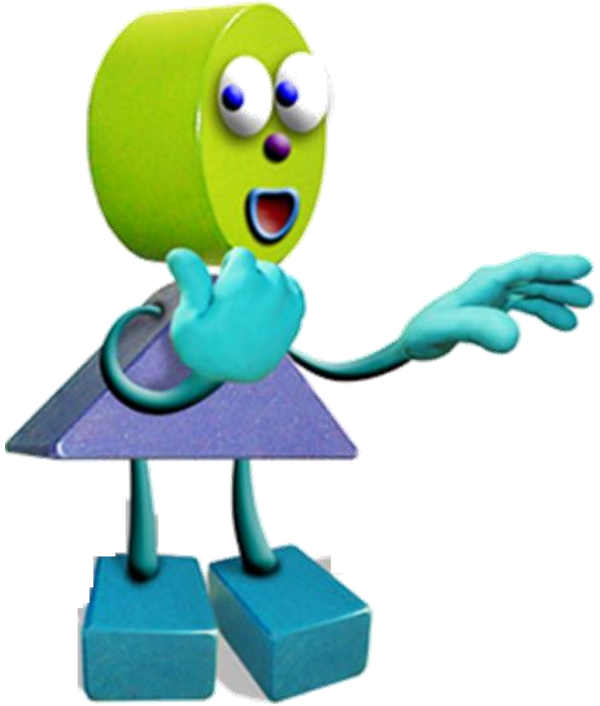

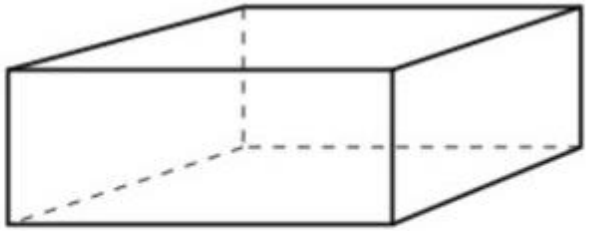

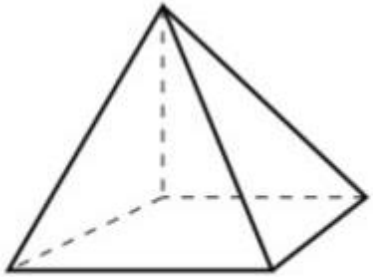

لدي ٦ أوجه فقط

لون ا لمجسم الذي يعبر عن ا لجملة الموضحة فيما يلي :

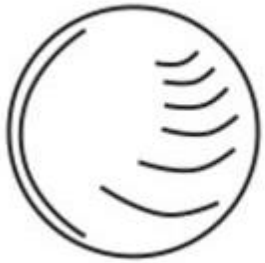

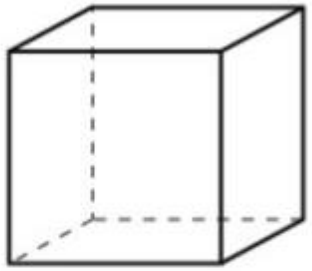

ليس لدي وجه

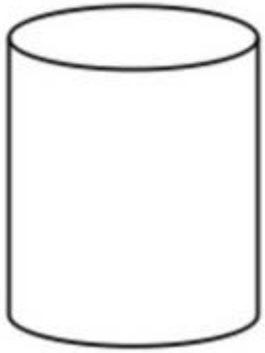

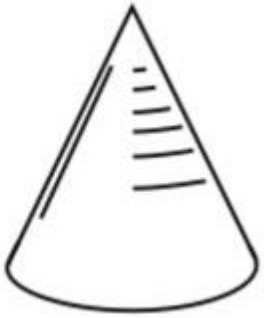

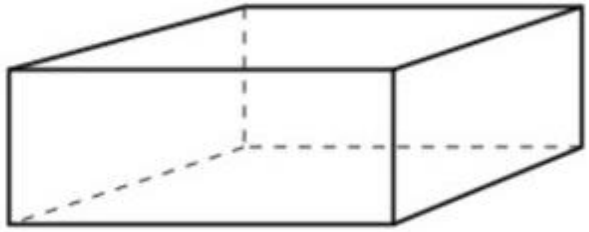

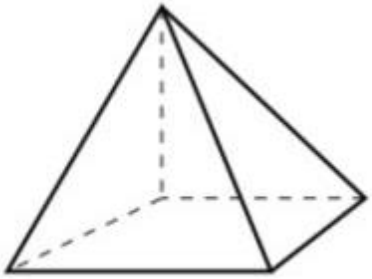

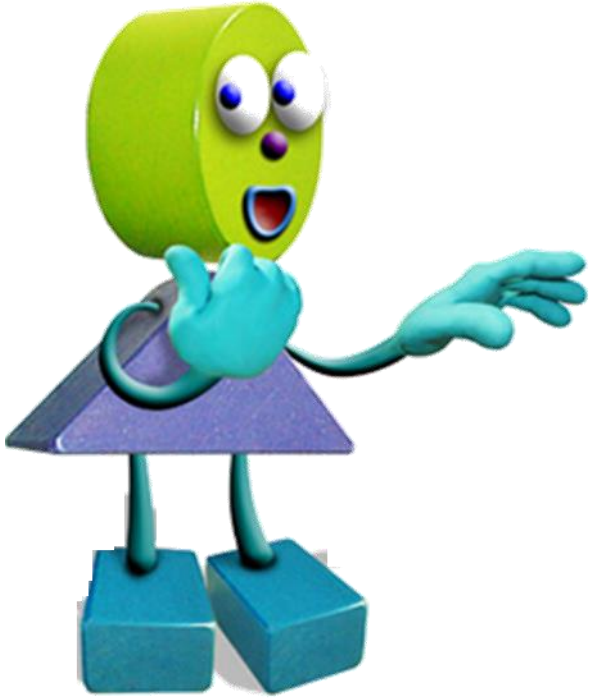

• تمييز الأشكال.

بند(١٢-٣)

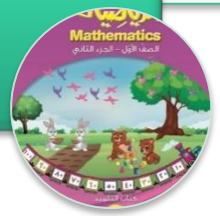

لون الشكل لتحصل على المنطقة الملونة من ا لمجسم

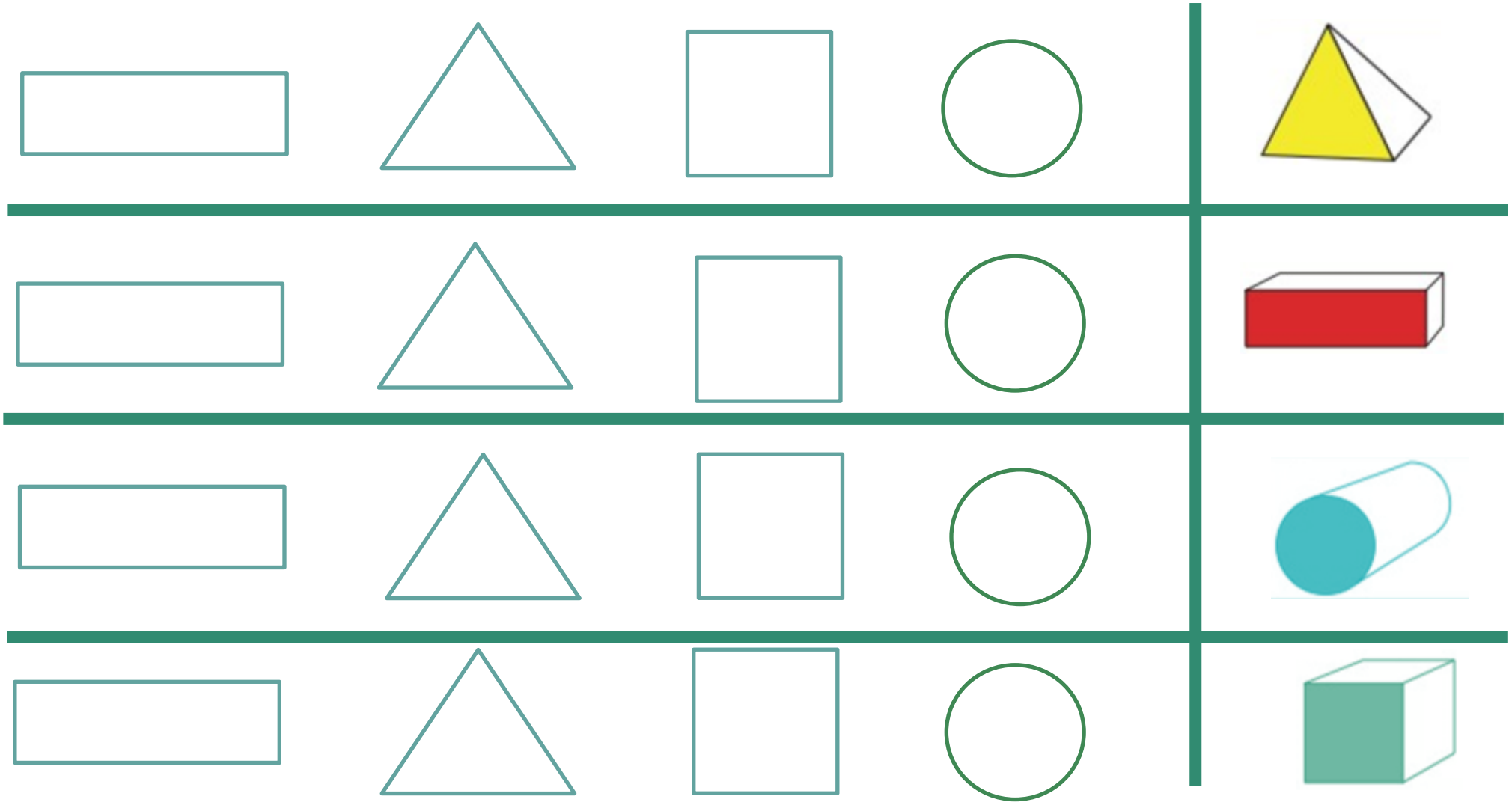

ارسم. استخدم الشبكة.

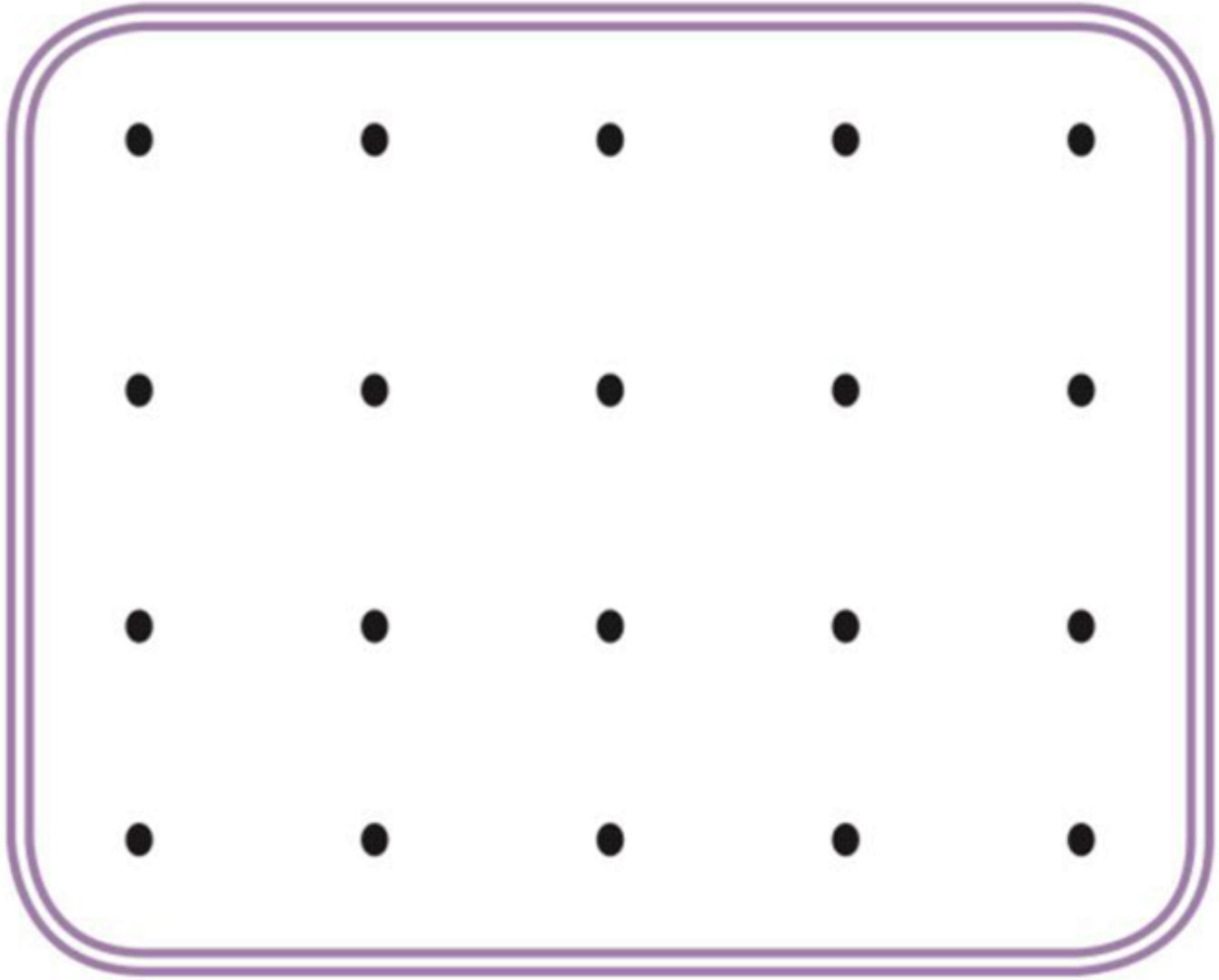

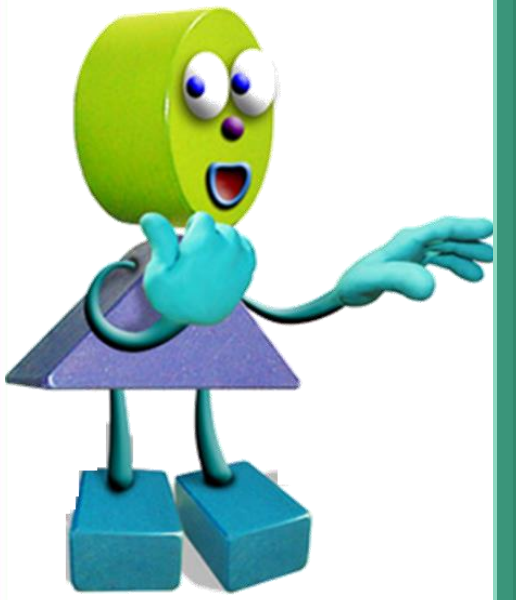

مربع

ارسم. استخدم الشبكة.

مستطيل

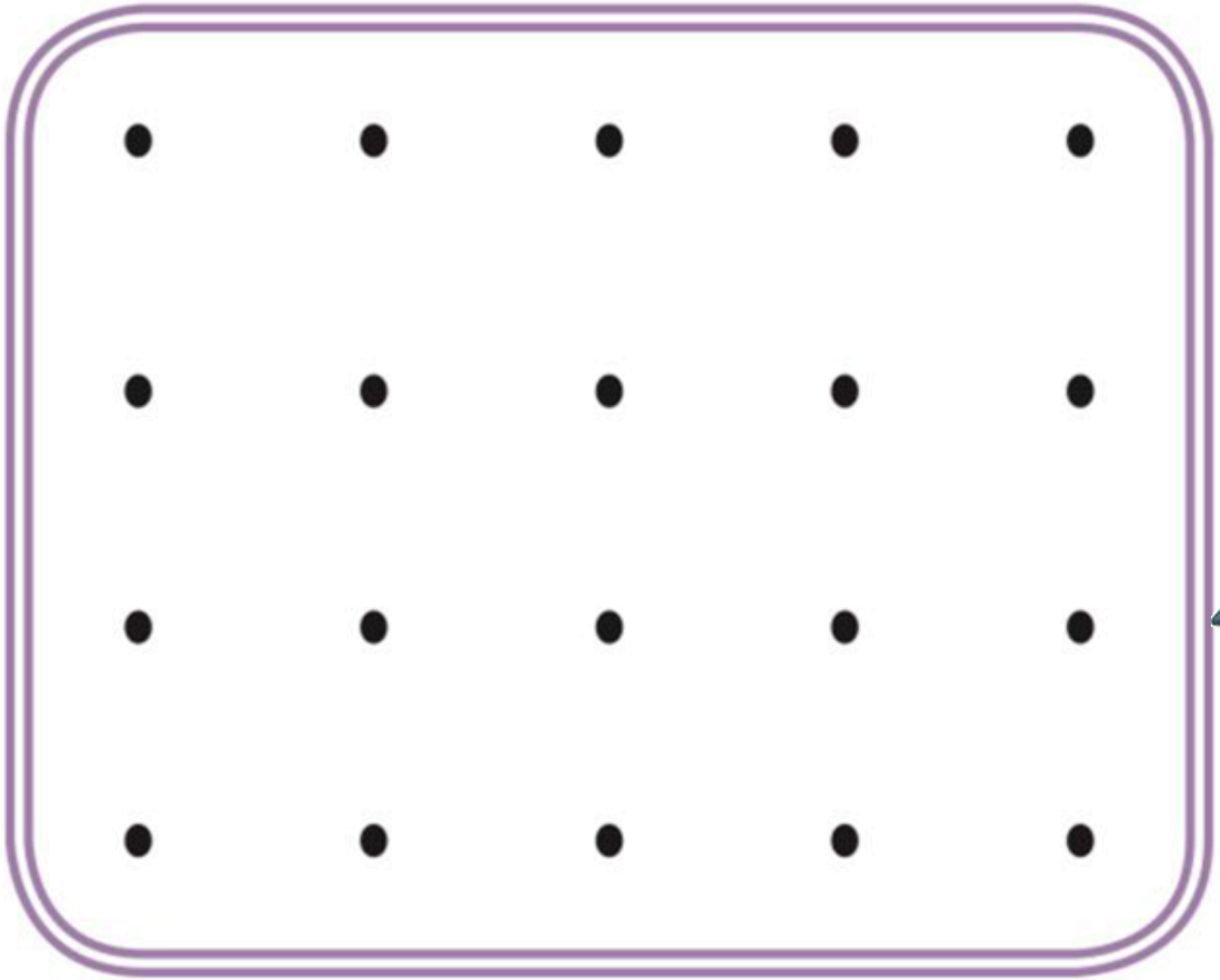

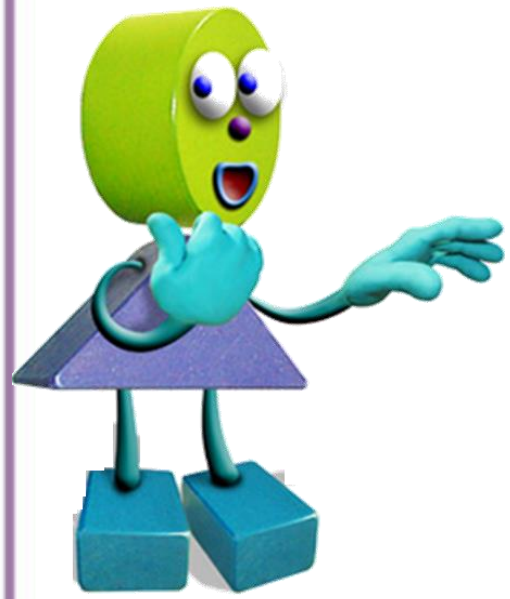

استخدم الشبكة ، ابدأ من ☆ البداية ، و ارسم الشكل الذي وصلت إليه

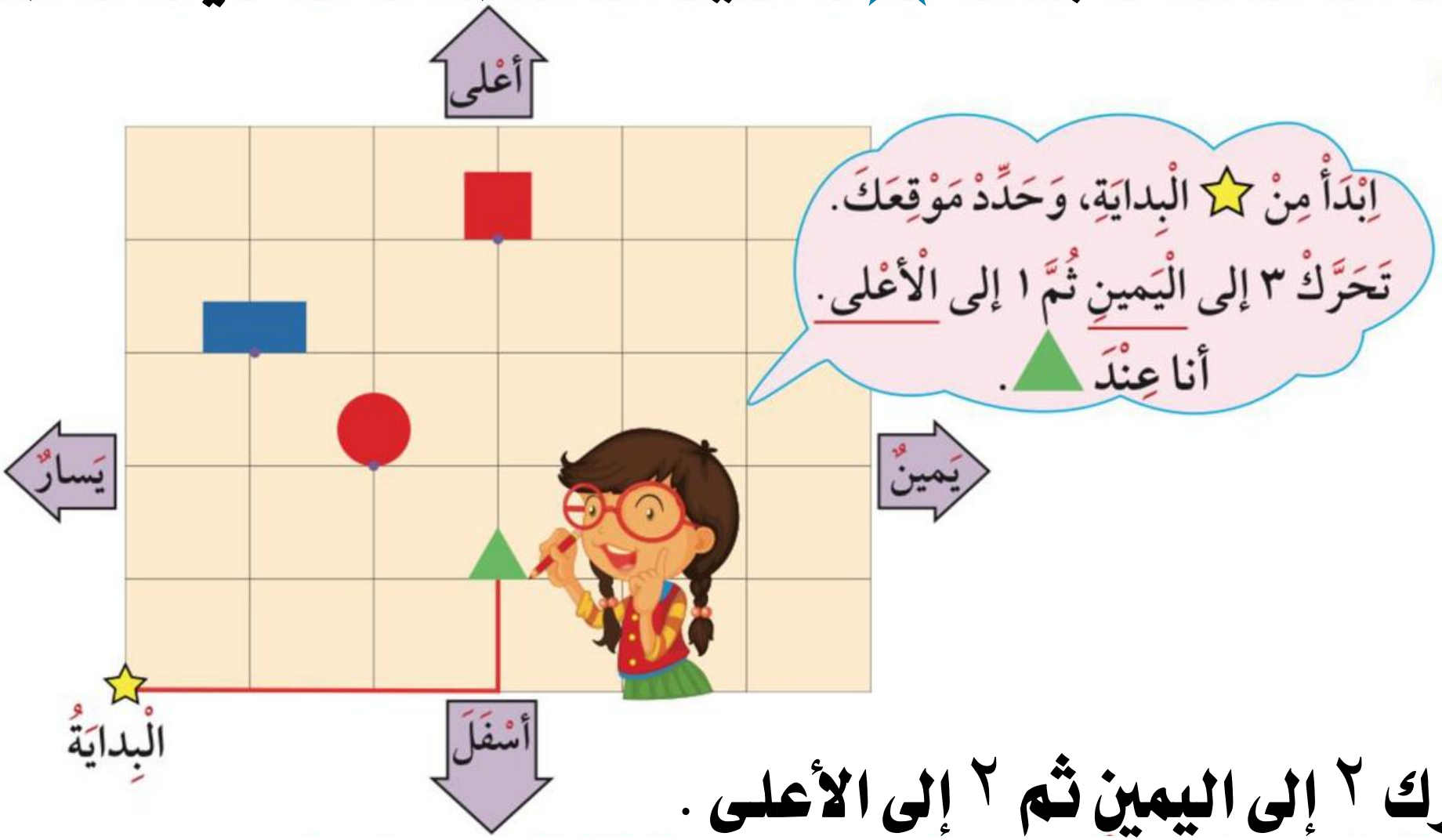

تحرك ٢ إلى اليمين ثم ٢ إلى الأعلى .

أنت عند ـــــــــ .

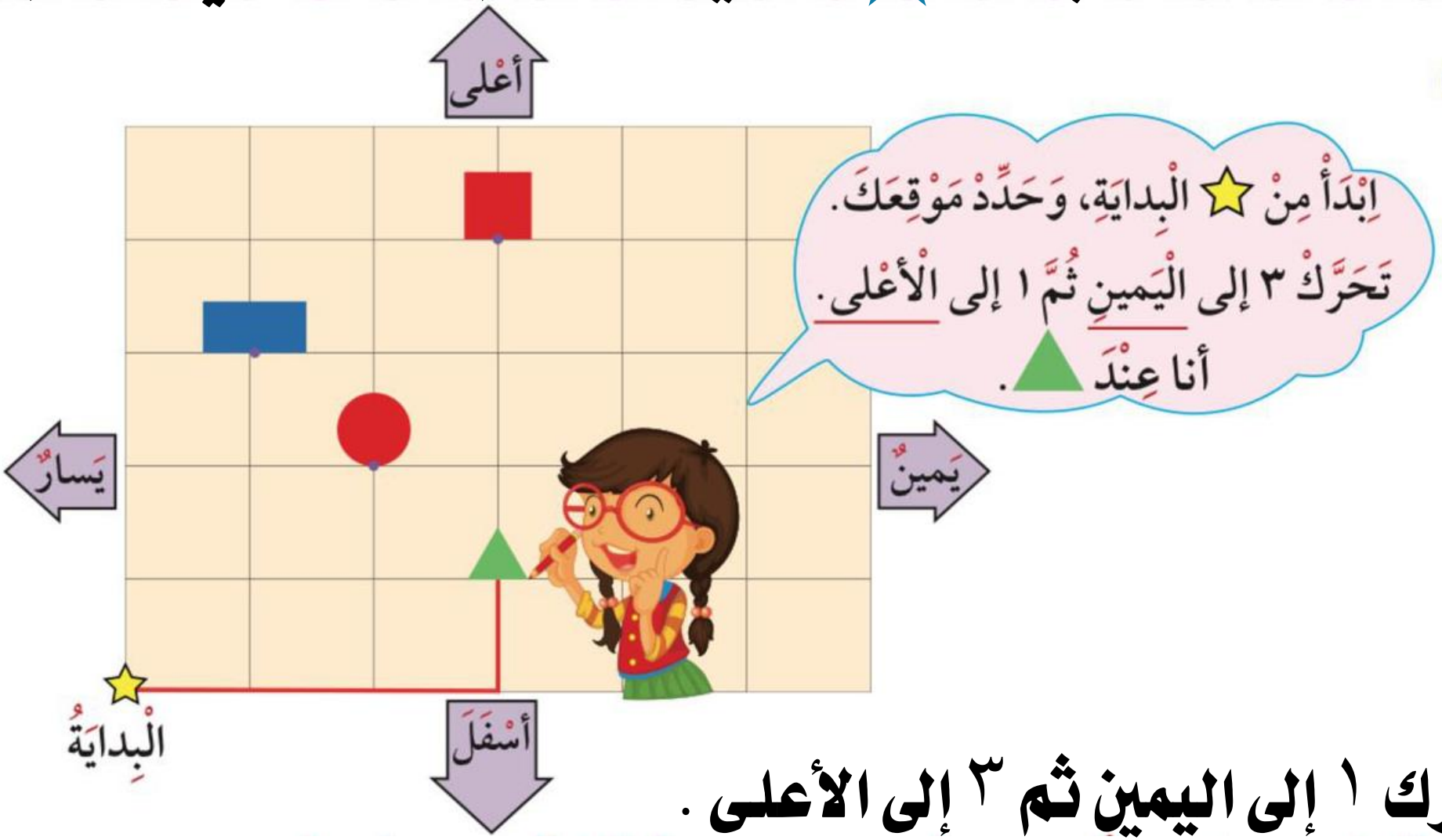

استخدم الشبكة ، ابدأ من ☆ البداية ، و ارسم الشكل الذي وصلت إليه

تحرك ١ إلى اليمين ثم ٣ إلى الأعلى .

أنت عند ـــــــــ .

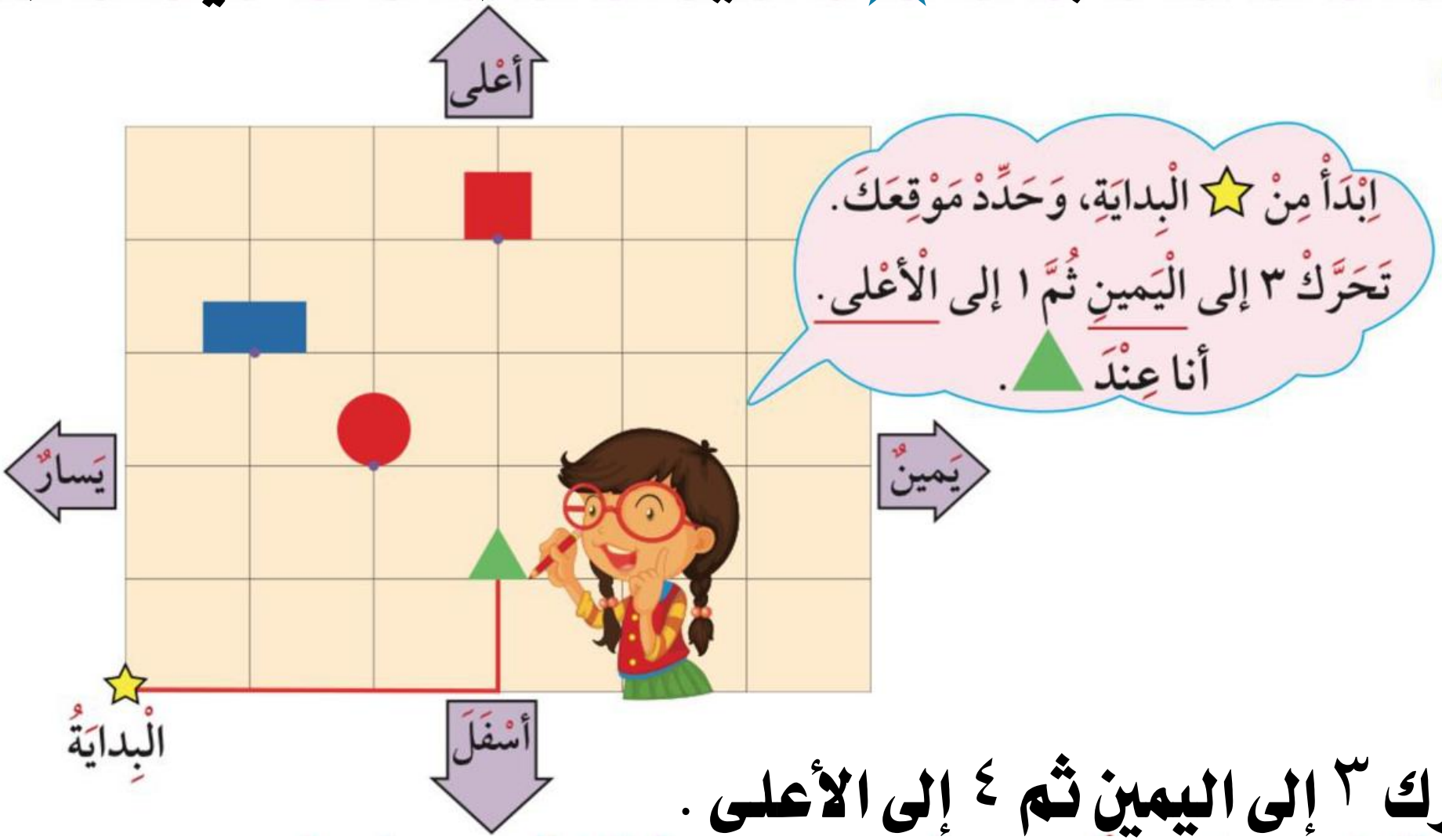

استخدم الشبكة ، ابدأ من ☆ البداية ، و ارسم الشكل الذي وصلت إليه

تحرك ٣ إلى اليمين ثم ٤ إلى الأعلى .

أنت عند ـــــــــ .

• خواص الأشكال .

بند(١٢-٤)

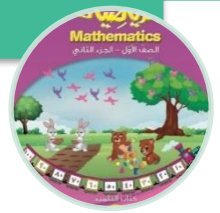

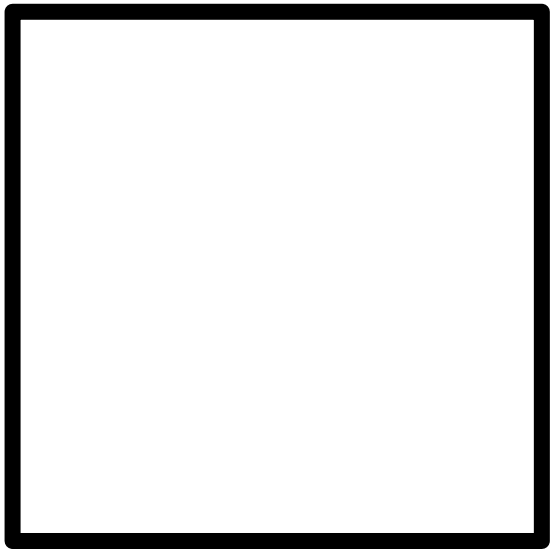

استخدم لوضع دائرة حول الرأس،

و لتحديد الضلع. أكمل.

عدد الرؤوس _____

عدد الأضلاع _____

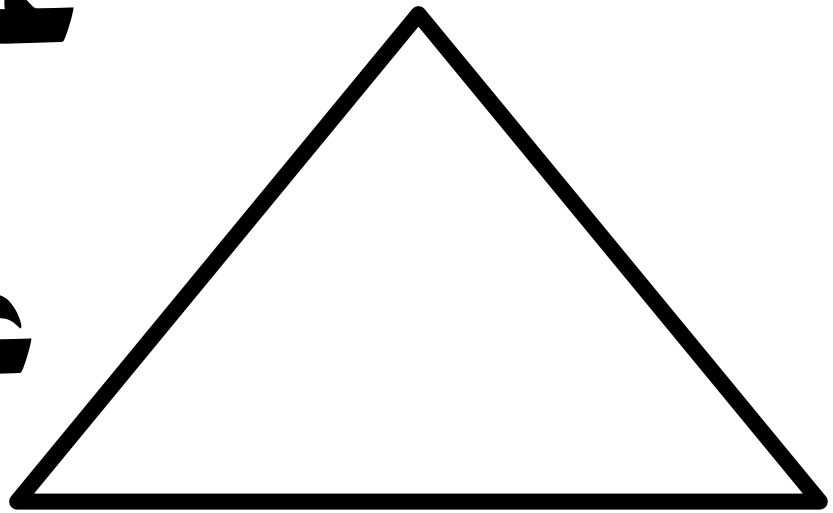

استخدم لوضع دائرة حول الرأس،

و لتحديد الضلع. أكمل.

عدد الرؤوس _____

عدد الأضلاع _____

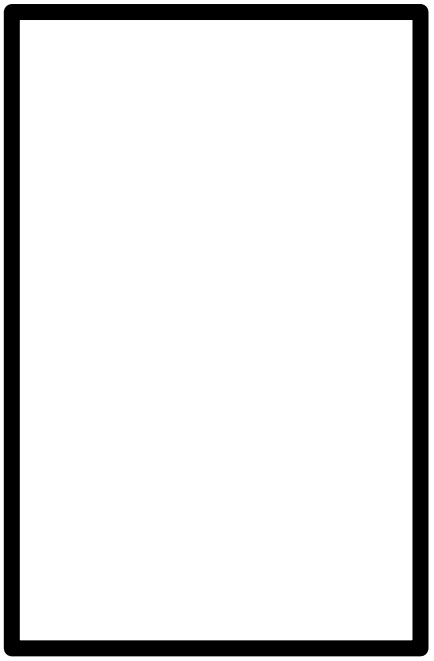

استخدم لوضع دائرة حول الرأس،

و لتحديد الضلع. أكمل.

عدد الرؤوس _____

عدد الأضلاع _____

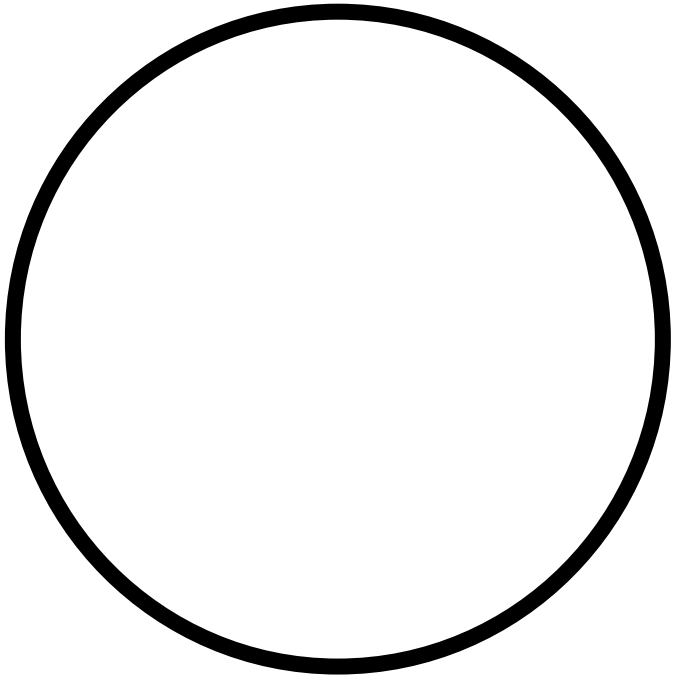

استخدم لوضع دائرة حول الرأس،

و لتحديد الضلع. أكمل.

عدد الرؤوس _____

عدد الأضلاع _____

لون وتعلم.

استخدم 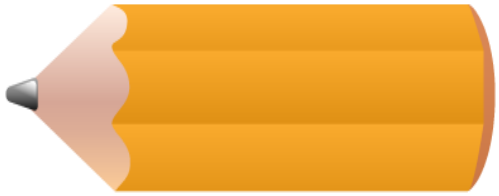 لتلوين الدوائر.

استخدم 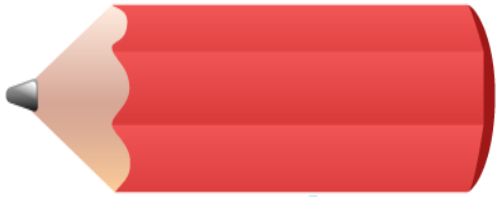 لتلوين المثلثات .

استخدم 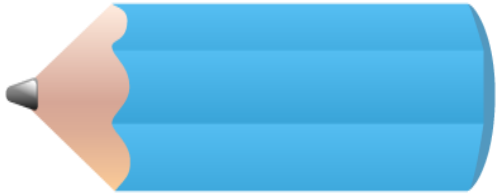 لتلوين المستطيلات .

استخدم 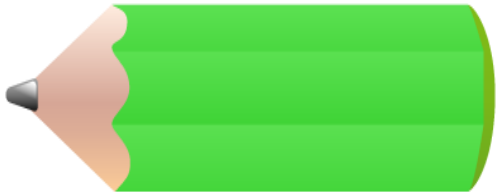 لتلوين المربعات .

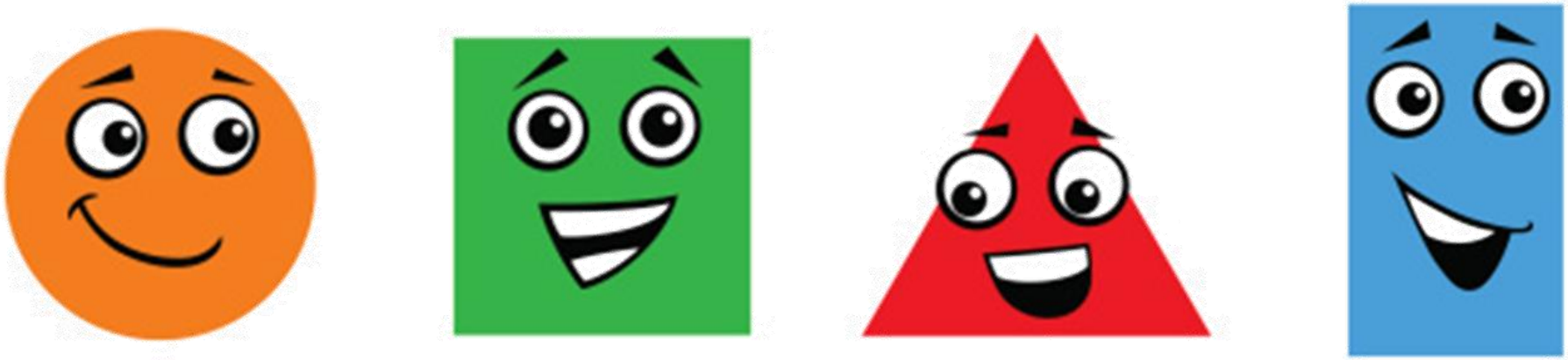

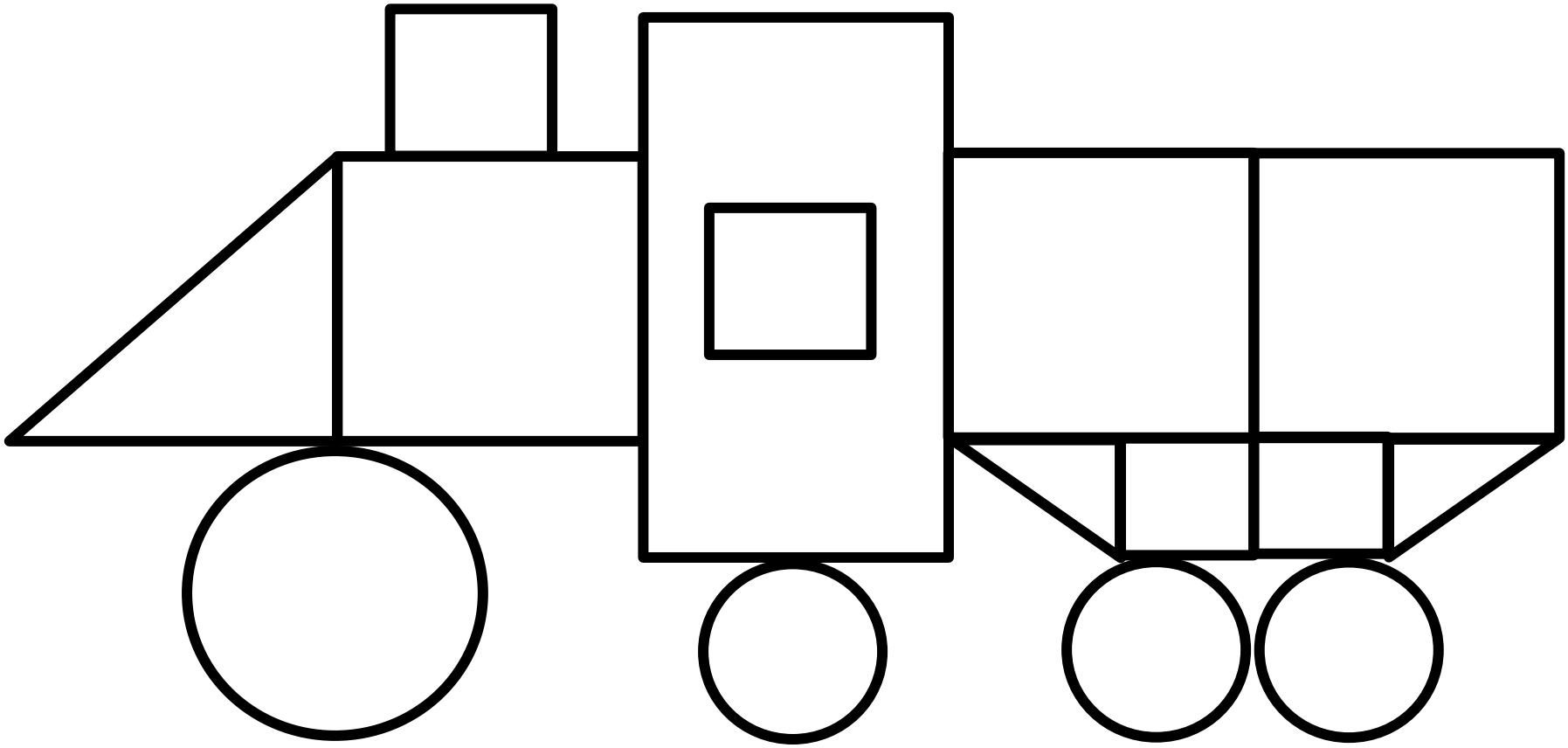

• مراجعة الوحدة الثانية عشرة.

بند(١٢-٥)

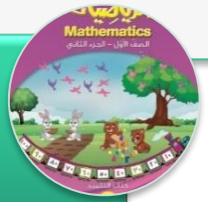

حوط ما يشبه المجسم.

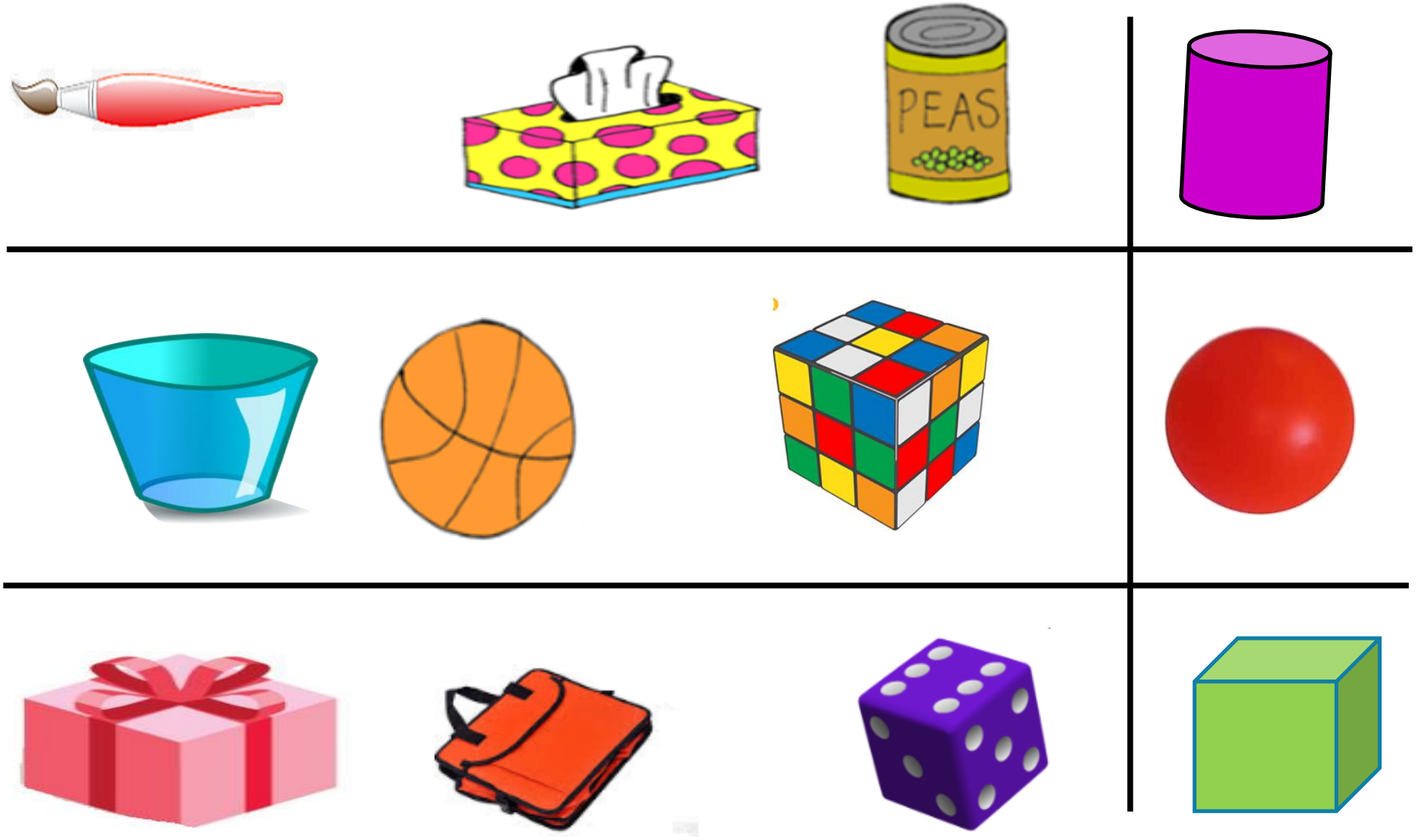

ضع √ للإجابة الصحيحة

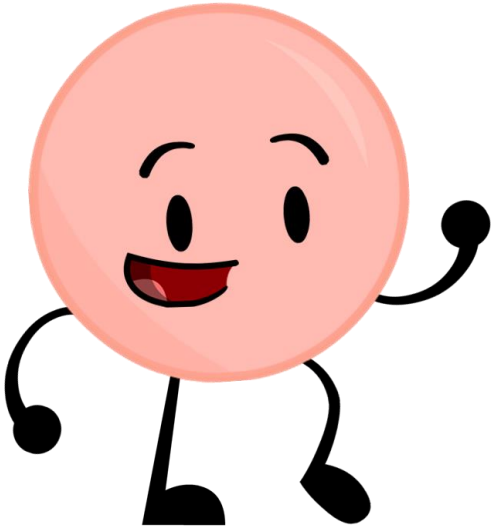

عدد أوجه الكرة :

٦ ١ ٠

ضع √ للإجابة الصحيحة

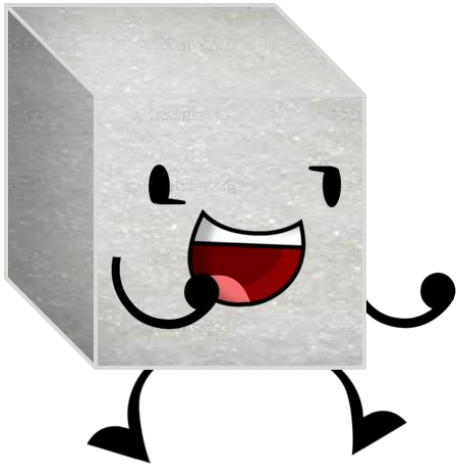

عدد أوجه المكعب :

٤ ٦ ٢

ضع √ للإجابة الصحيحة

عدد رؤوسي ٠ ، وعدد أضلاعي ٠

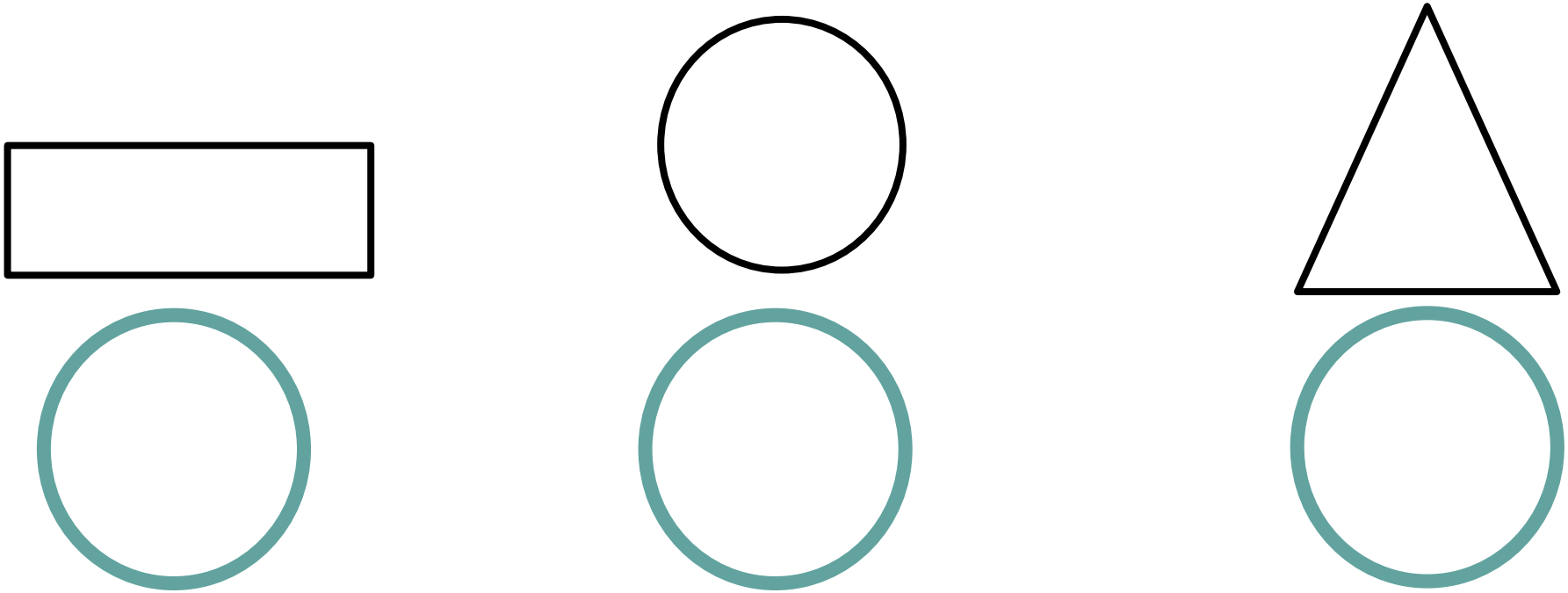

فمن أنا :

ضع √ للإجابة الصحيحة

عدد رؤوسي ٤ ، وعدد أضلاعي ٤

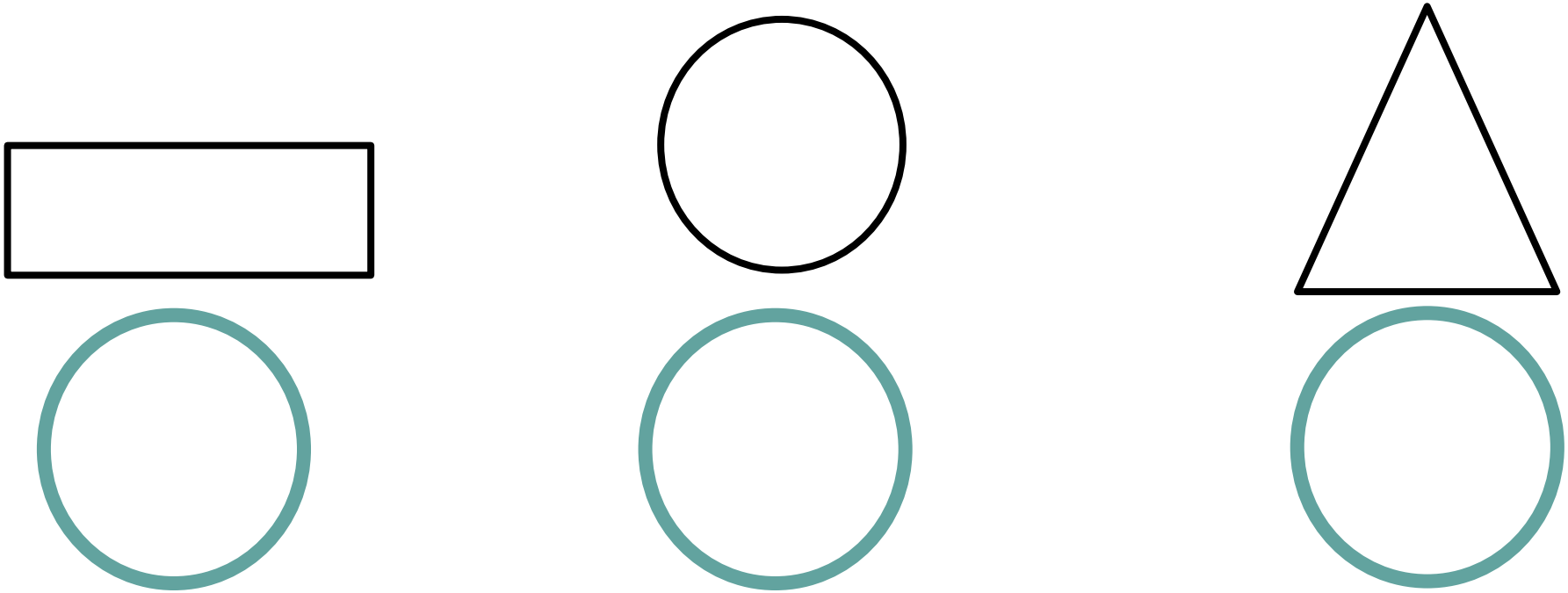

فمن أنا :

ارسم الشكل الذي وصلت إليه.

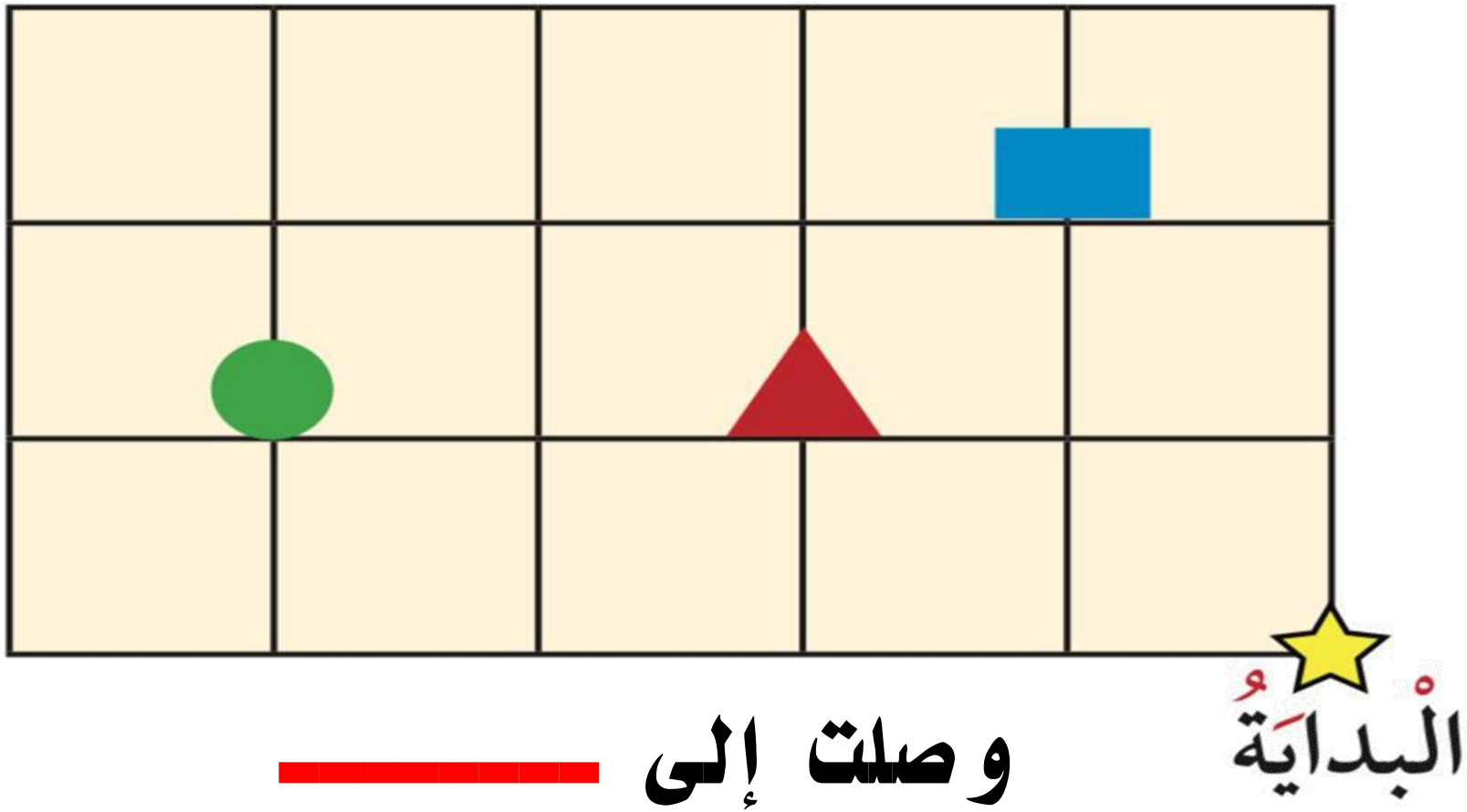

أ) اذهب ٢ يساراً ، ١ إلى الأعلى.

وصلت إلى _____

ارسم الشكل الذي وصلت إليه.

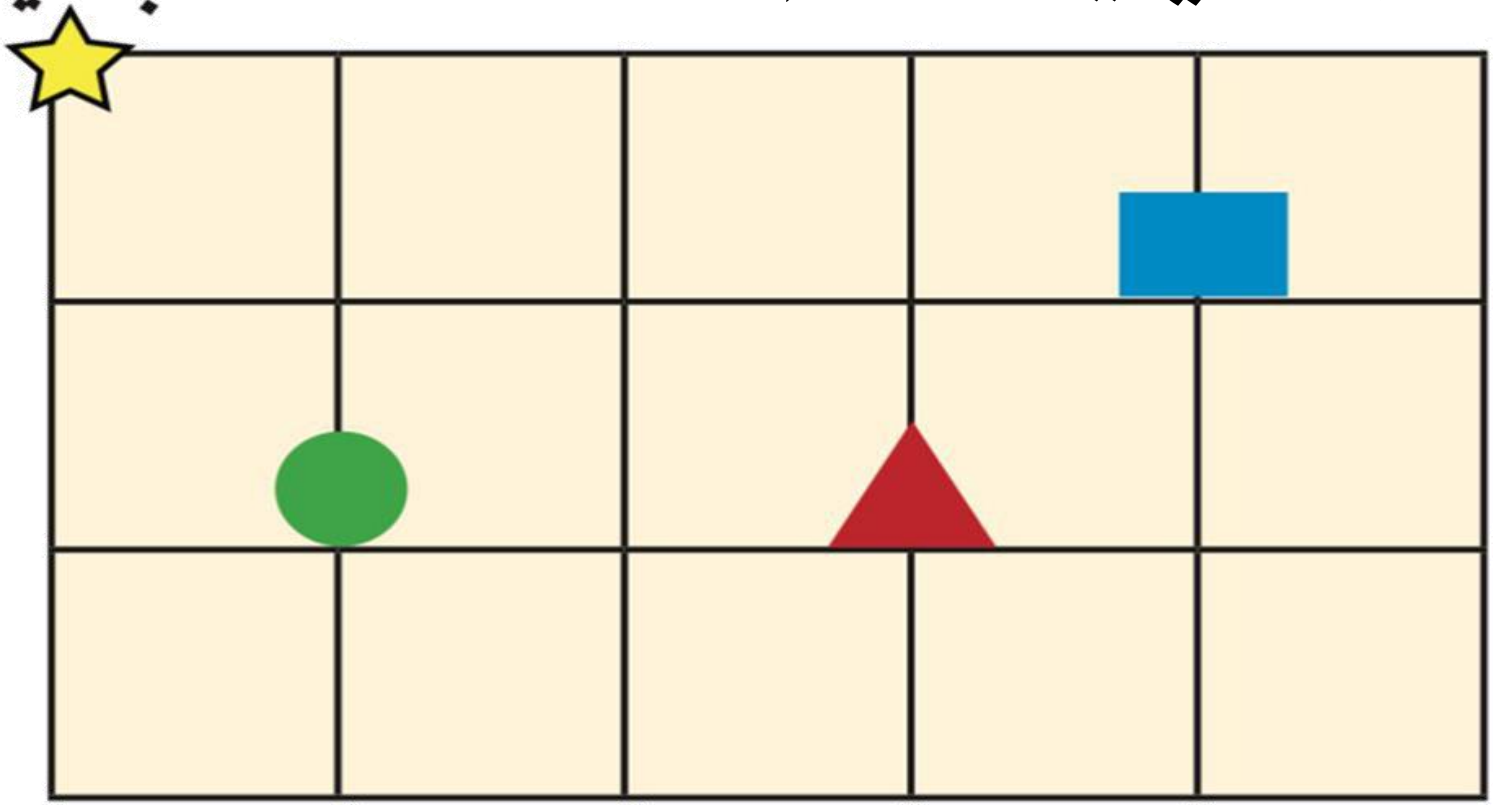

ب) اذهب ٤ يميناً ، ١ إلى الأسفل . الْبدايةُ

وصلت إلى _____

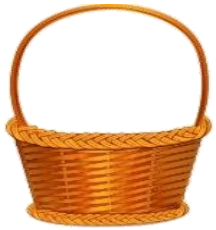

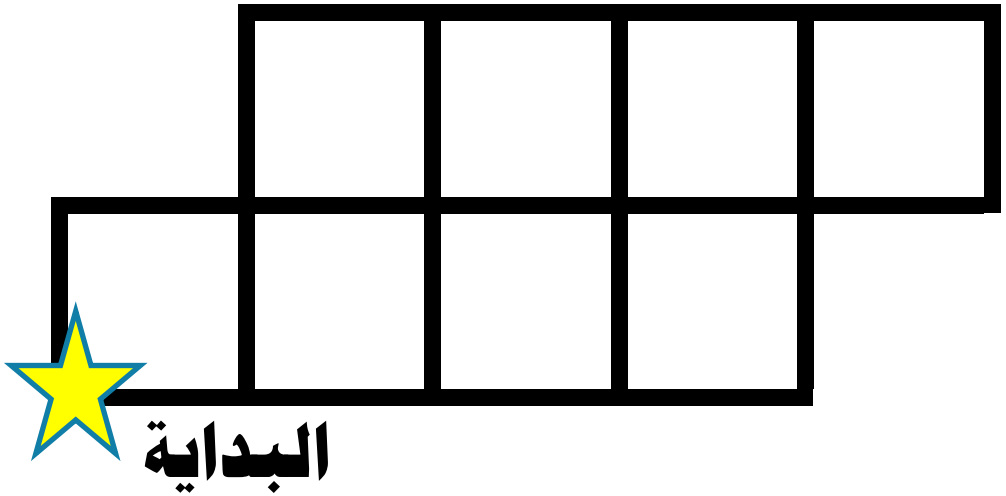

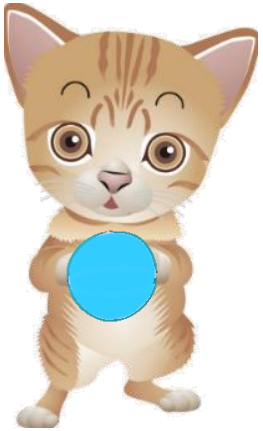

أ)ساعد القط ليضع الكرة داخل السلة، بكتابة الكلمات (يمينا ، يسارا ،الأعلى ،أسفل) في المكان المناسب.

اذهب ٤ _____ ثم

اذهب ٢ إلى _____ ثم

اذهب ١ _____ وصلت إلي السلة.

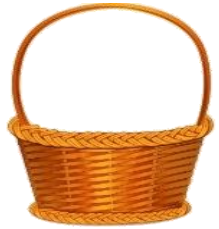

ب)هل هناك طريقة أخري يصل بها القط إلى السلة ؟

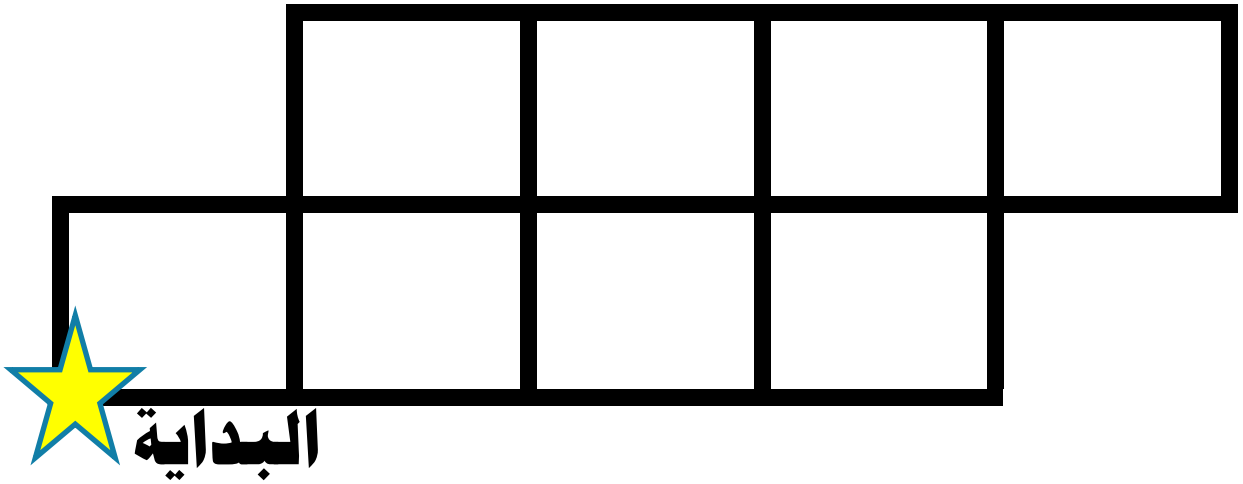

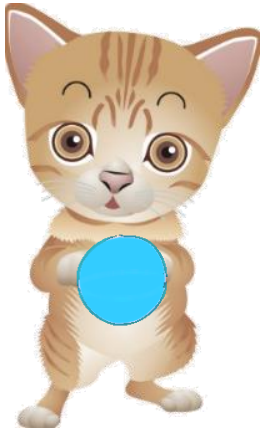