وزارة التربية
الإدارة العامة لمنطقة الأحمدي التعليمية
مدرسة هدية الابتدائية بنين

• وسائل الوحدة (١٣)

للصف الأول

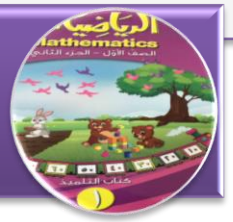

إعداد
• المعلمة : أمل الموسى

إشراف
• رئيسة القسم : شيمة المطيري

• الطول

بند(١٣ – ١)

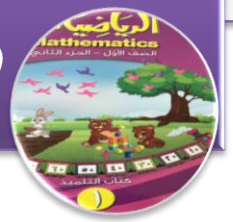

حوط الأطول

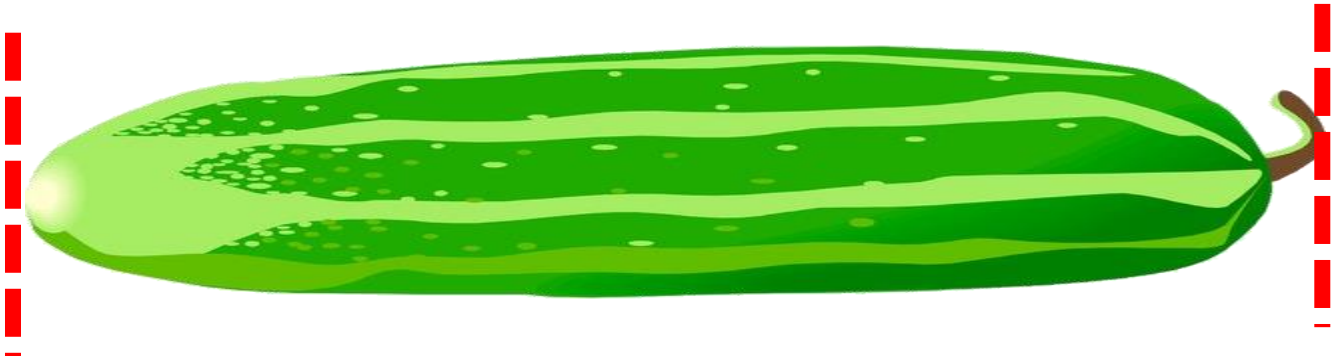

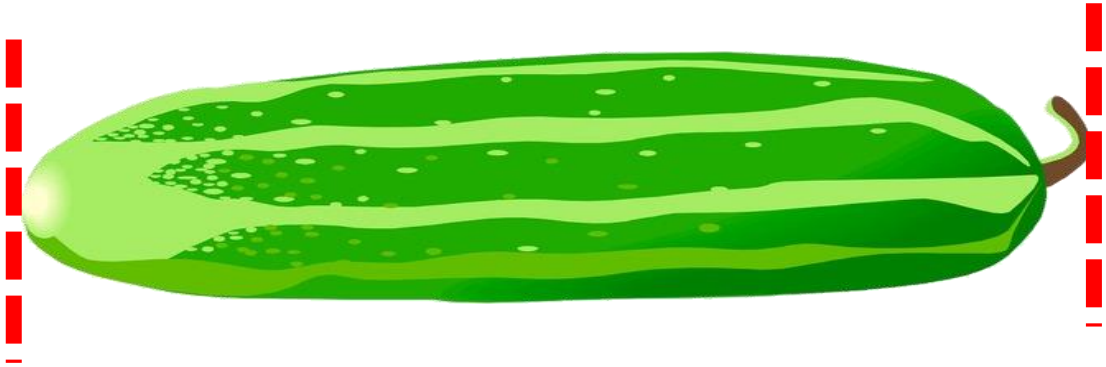

حوط الأقصر

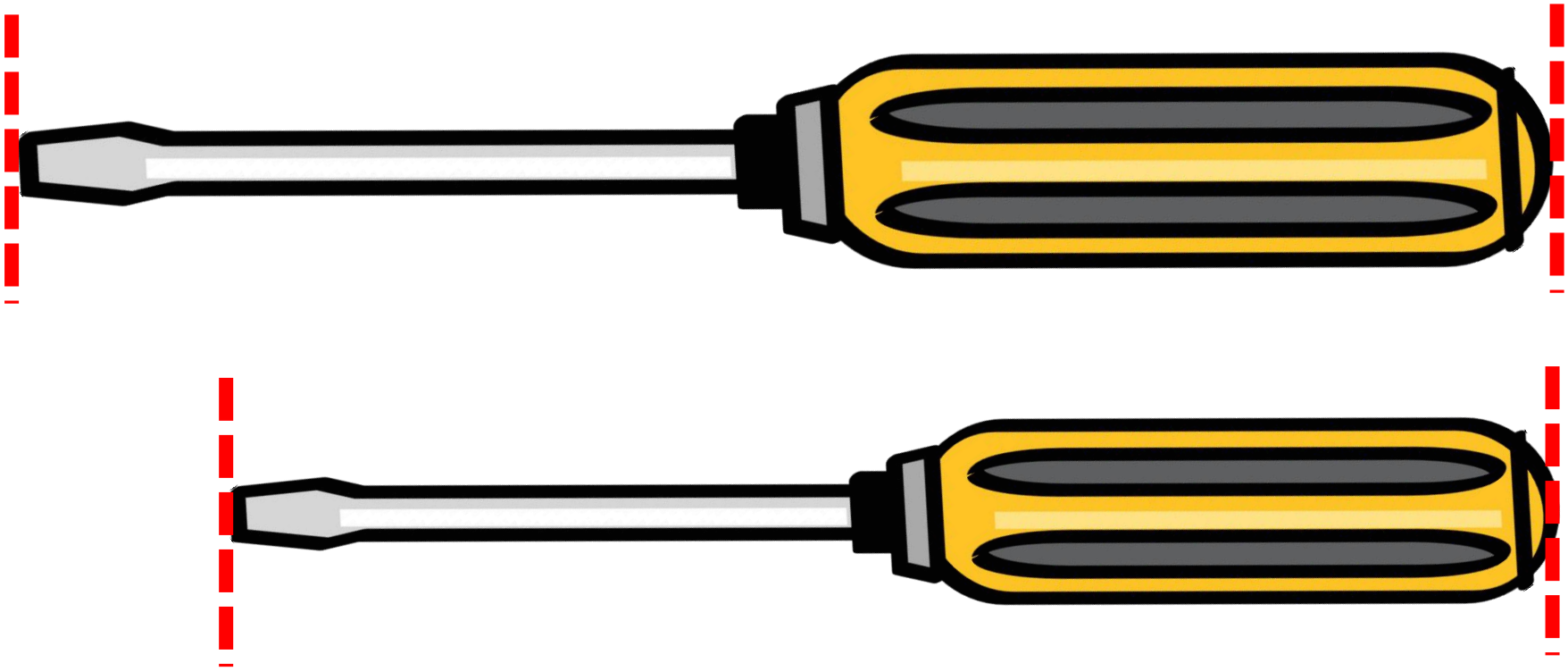

حوط ما يأتي تاليا لإكمال النمط

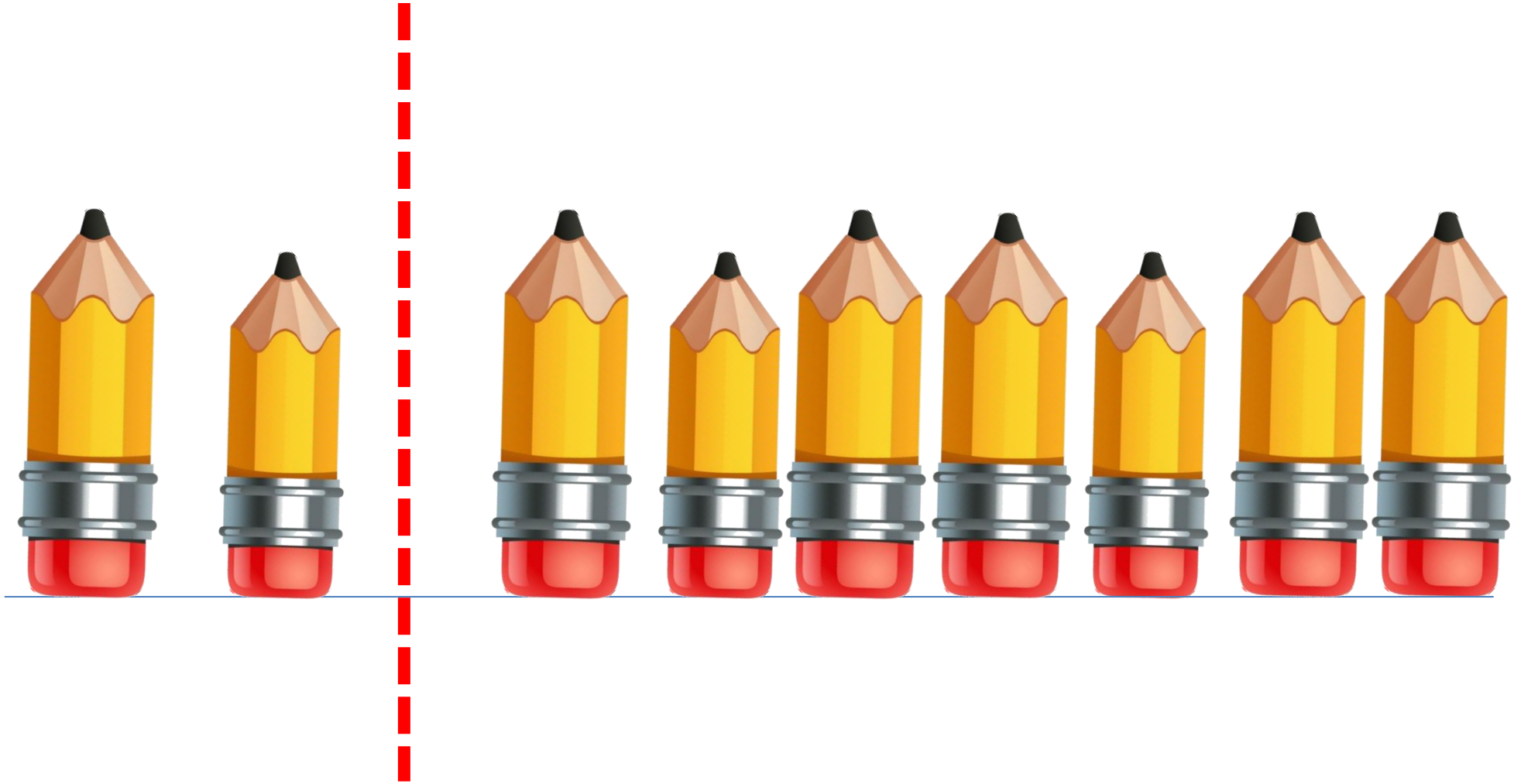

قارن بين الأطوال ثم لون :

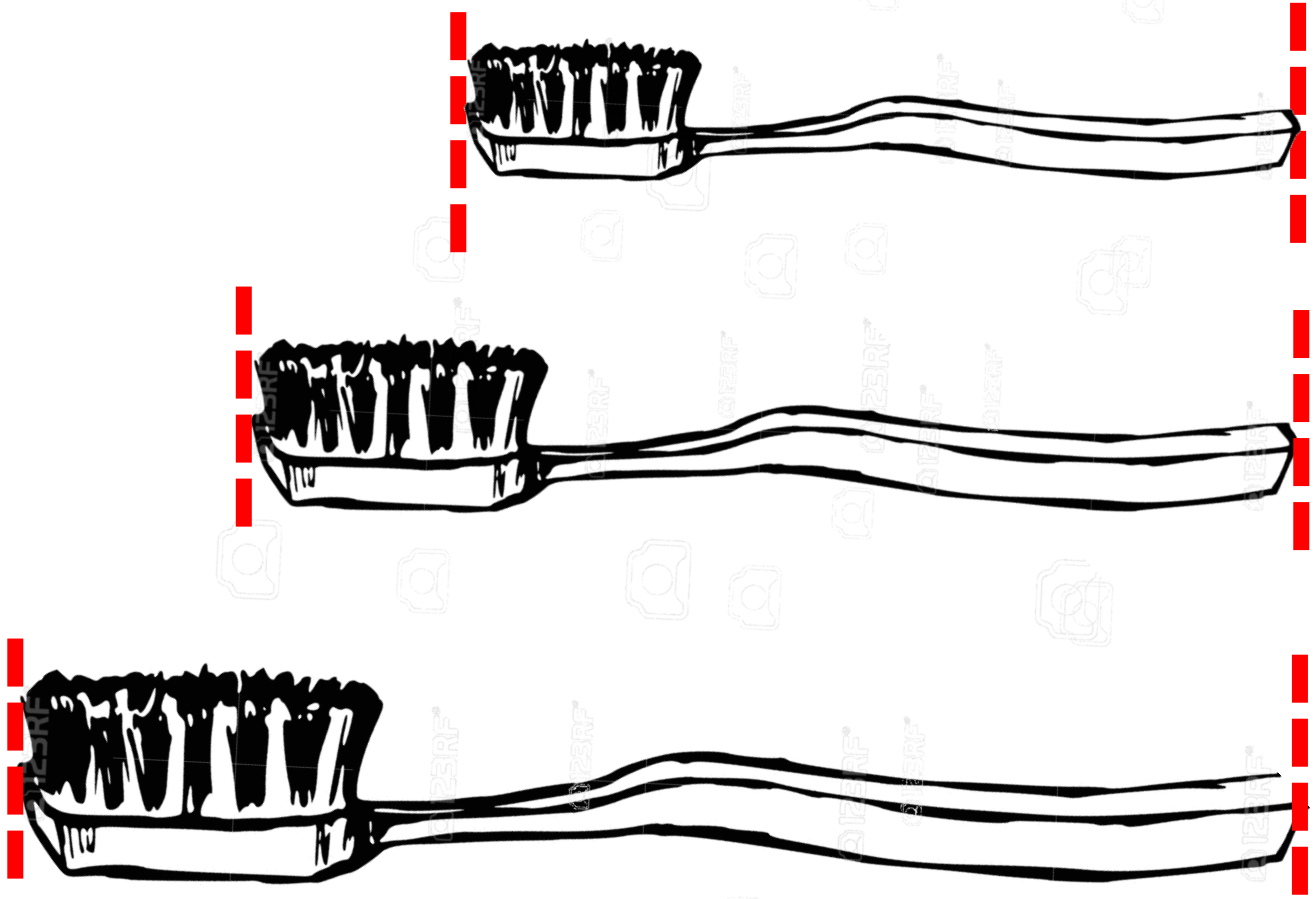

الأطول باللون و الأقصر باللون

حل المسألة

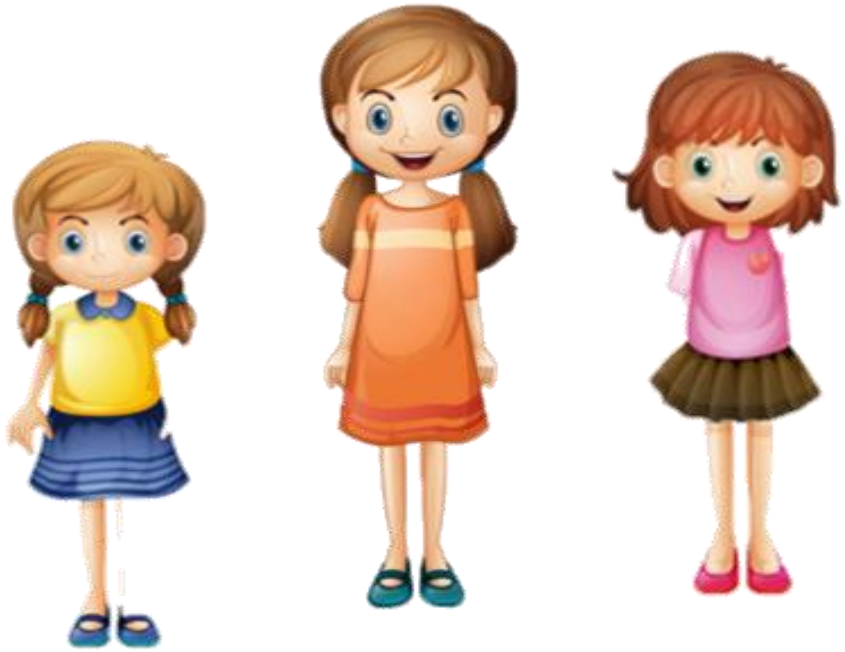

صل كل بطاقة بالشخصية المناسبة :

إذا كانت مي أطول من مها

و مها أقصر من رغد

و رغد أطول من مي

مهـا

مـي

رغد

• قياس الطول

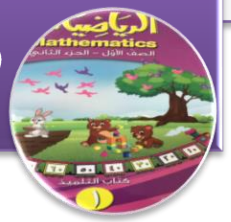

بند(١٣ – ٢)

استخدم أدوات القياس للقياس

أدوات القياس	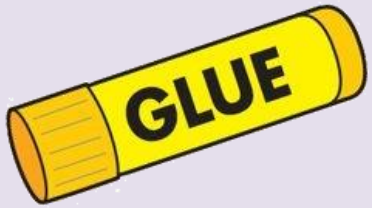	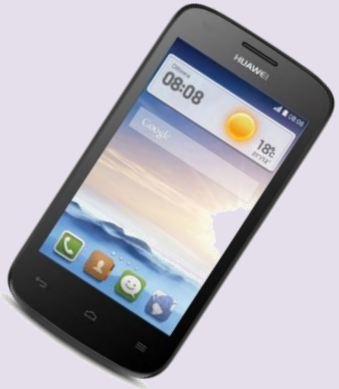
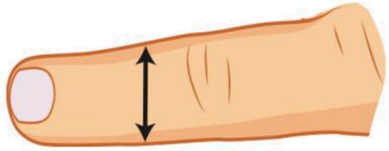	ـــــــــــ تقريباً	ـــــــــــ تقريباً
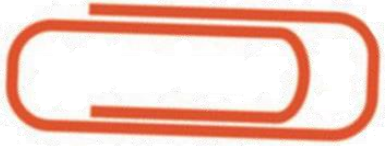	ـــــــــــ تقريباً	ـــــــــــ تقريباً

قدر . استخدم 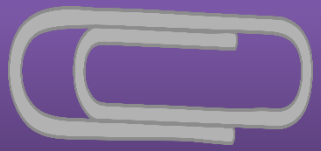 أو 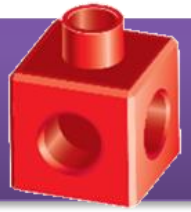 للقياس

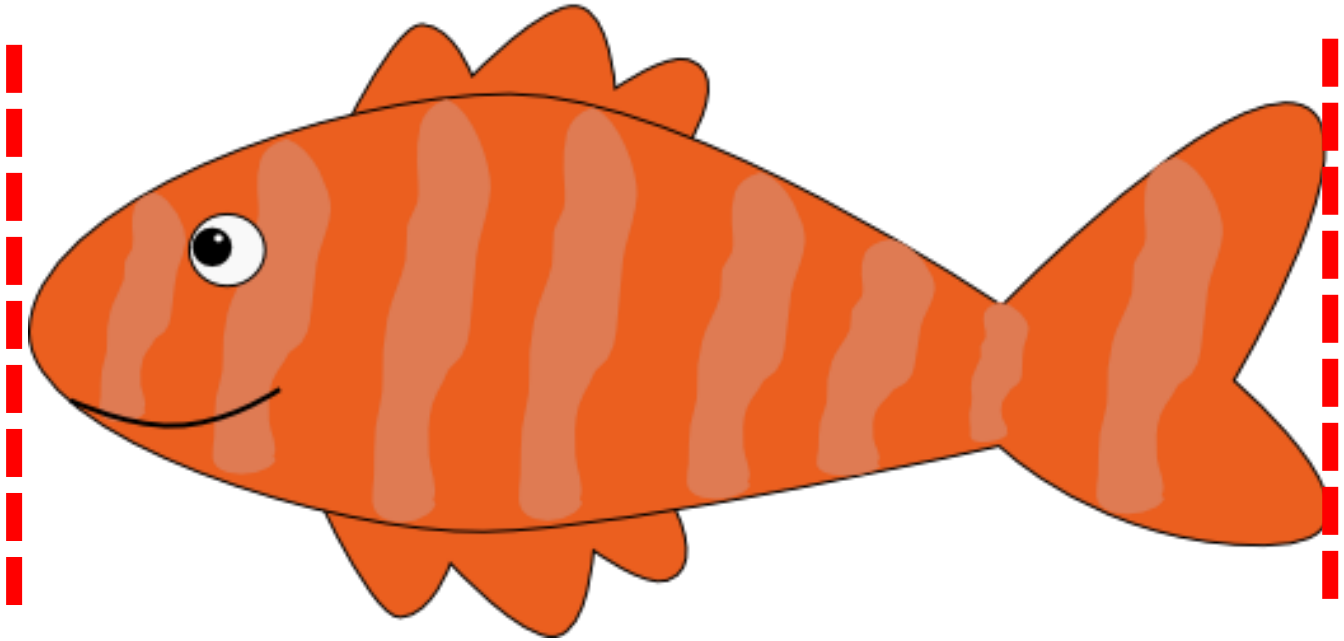

القياس ـــــــ 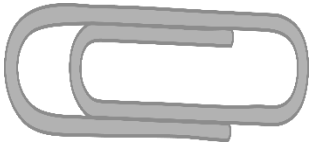 تقريباً

التقدير ـــــــ 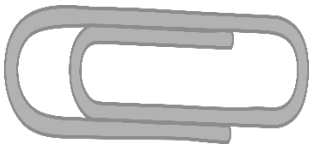 تقريباً

قدر . استخدم أو للقياس

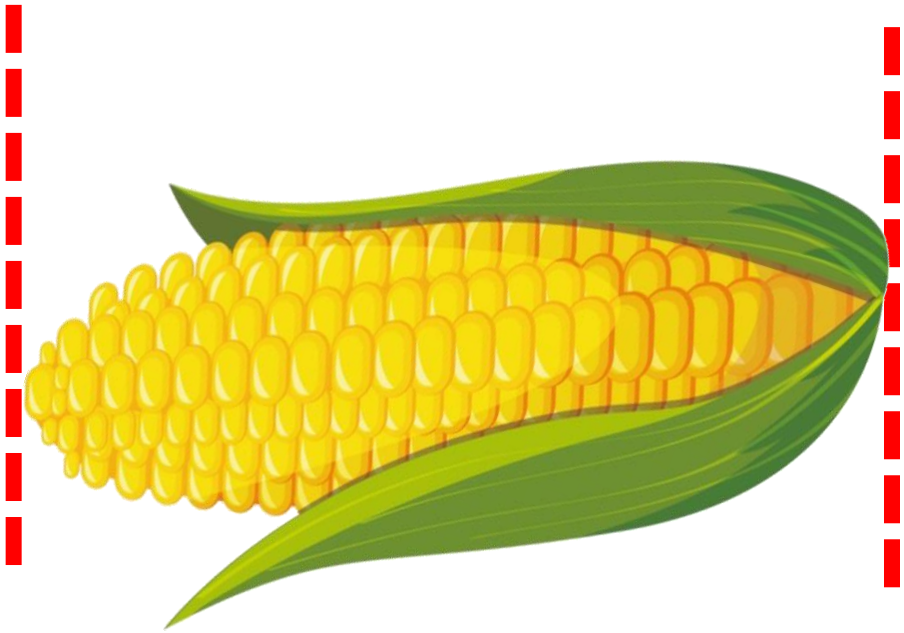

القياس ـــــــ تقريباً

التقدير ـــــــ تقريباً

حوط التقدير المناسب لقياس طول

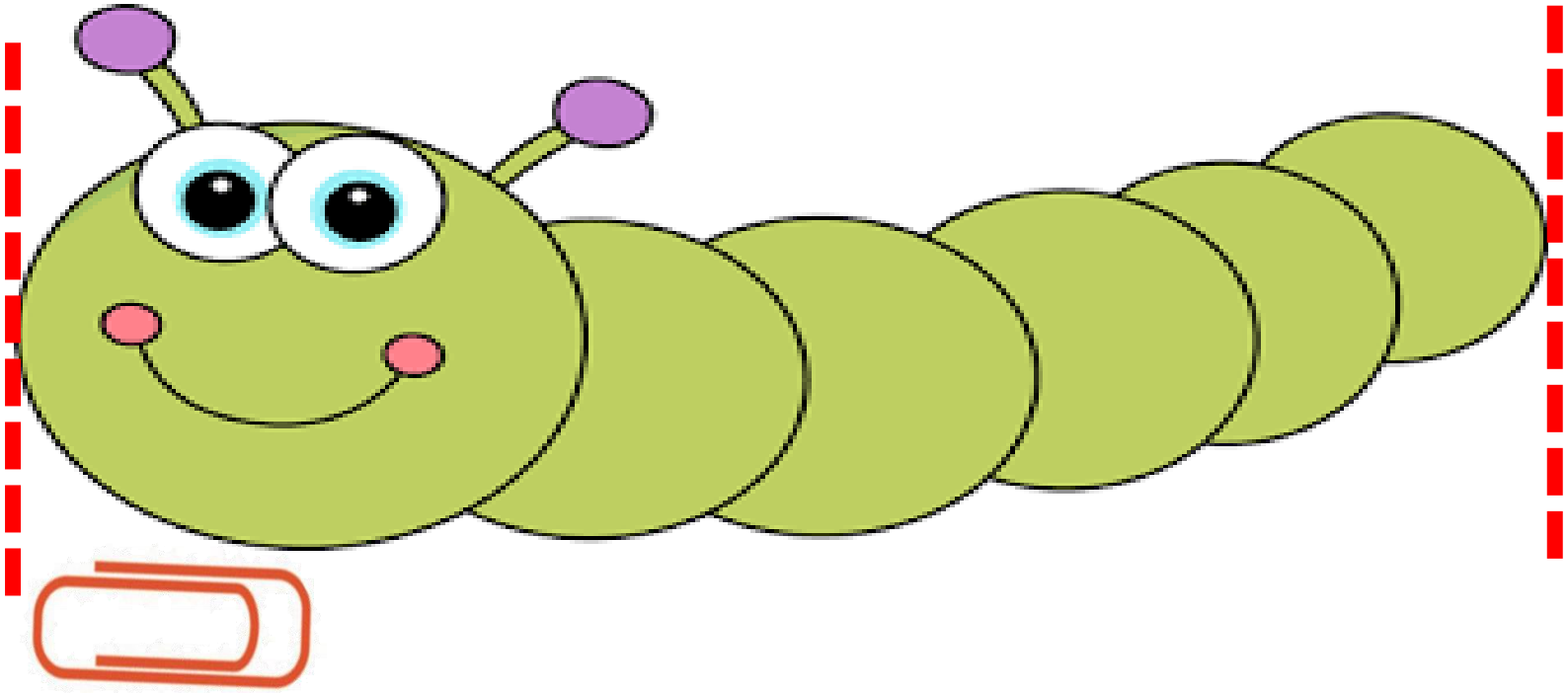

٣ ٦ ١٤

• الوزن

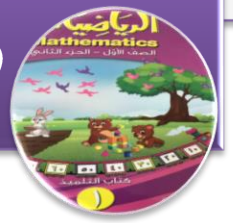

بند(١٣ -٣)

قارن بين وزن الأشياء باستخدام اليدين

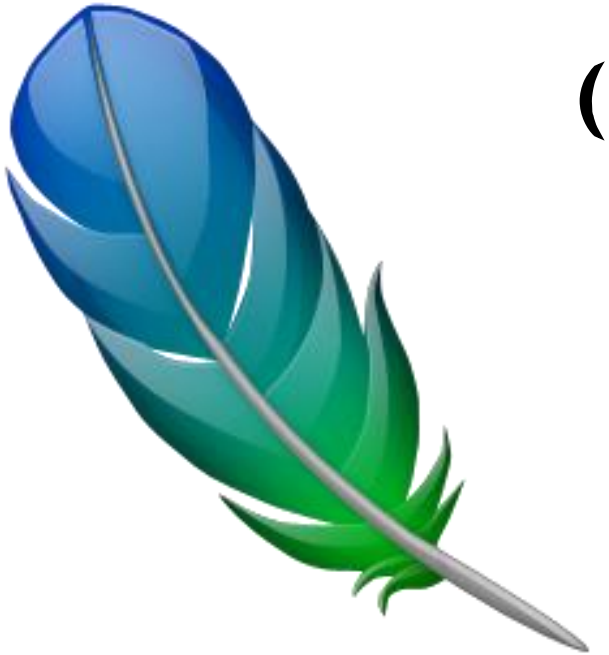

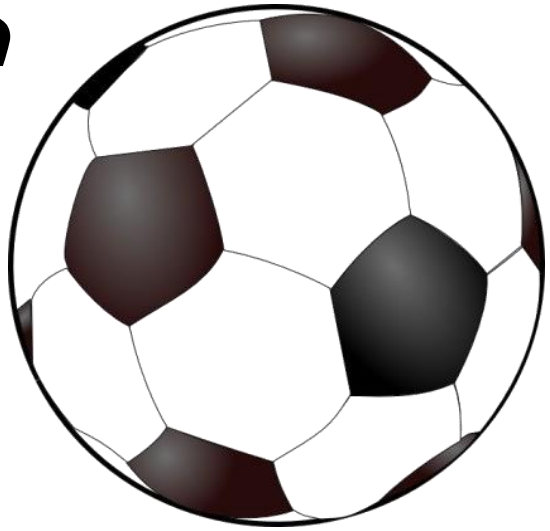

صل (أخف ، أثقل)

أثقل

أخف

قارن بين وزن الأشياء باستخدام اليدين

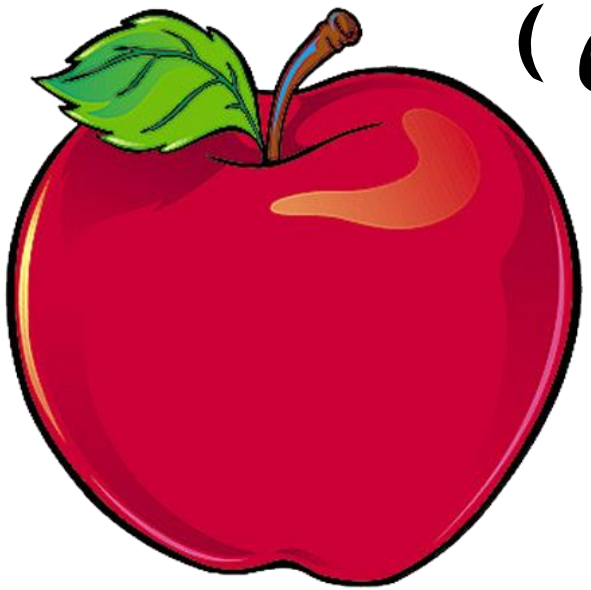

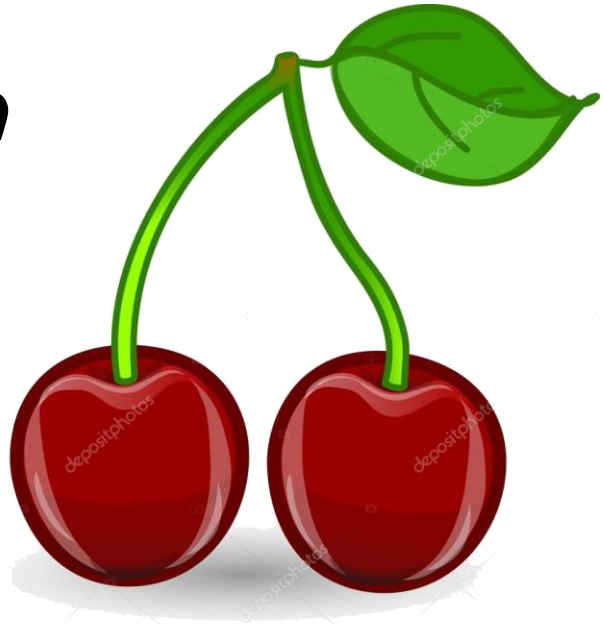

صل (أخف ، أثقل)

أثقل

أخف

قارن بين وزن الأشياء باستخدام اليدين

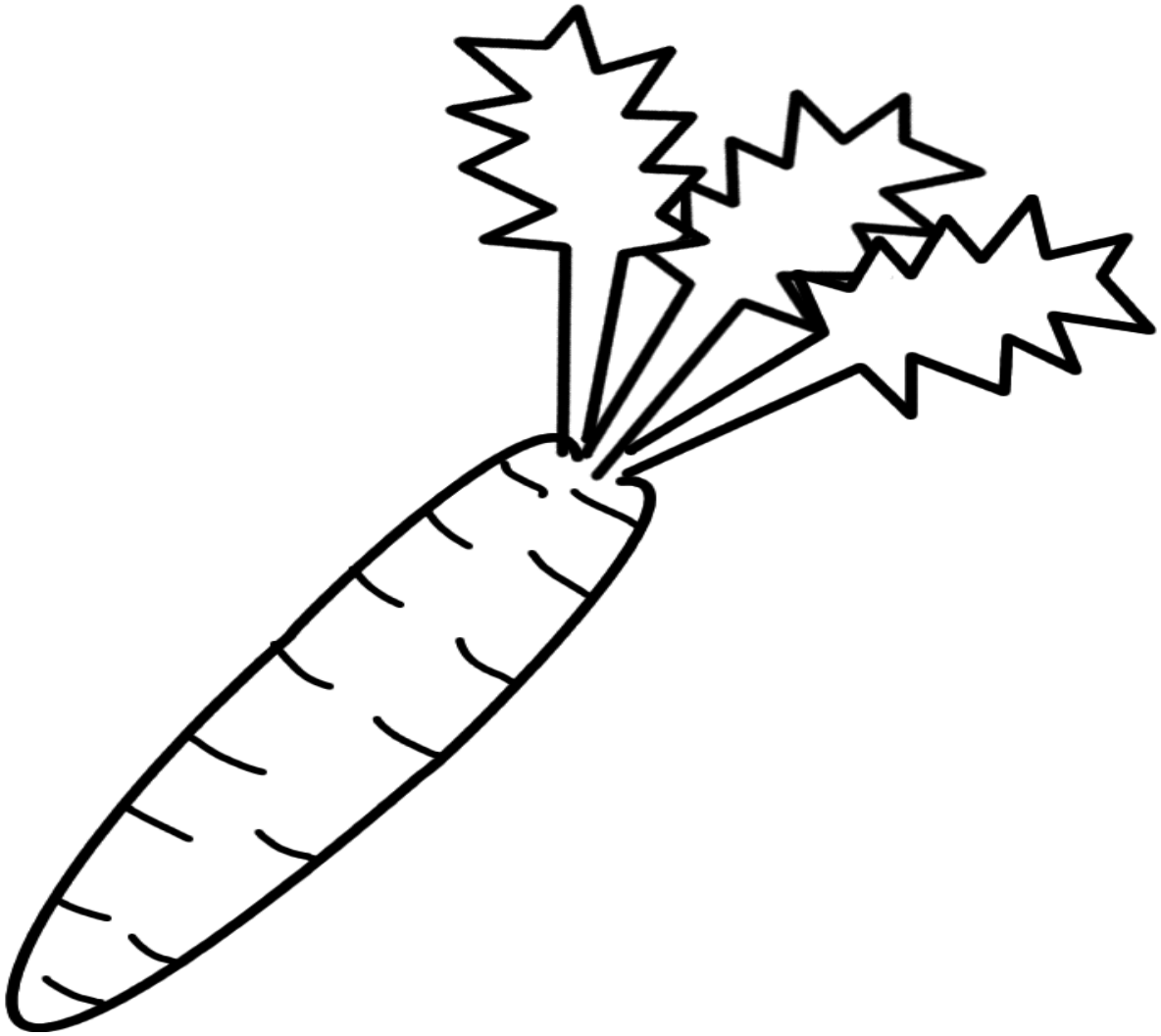

لون الأخف

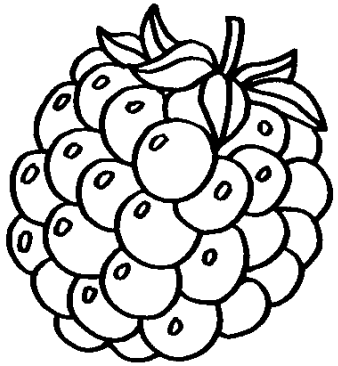

قارن بين وزن الأشياء باستخدام اليدين

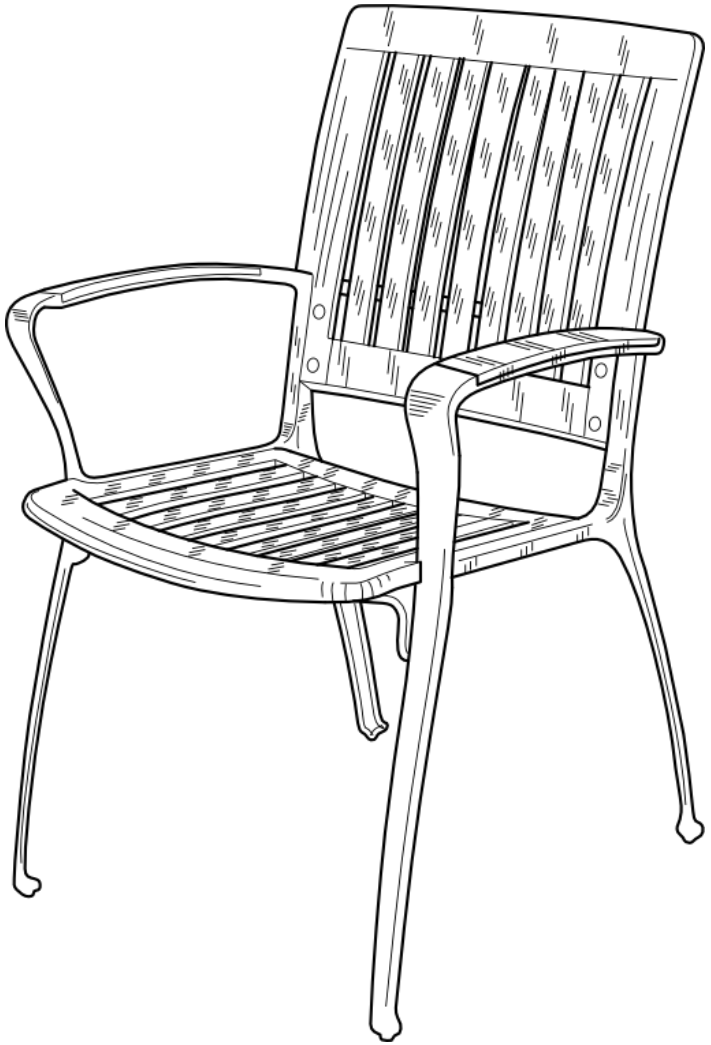

لون الأثقل

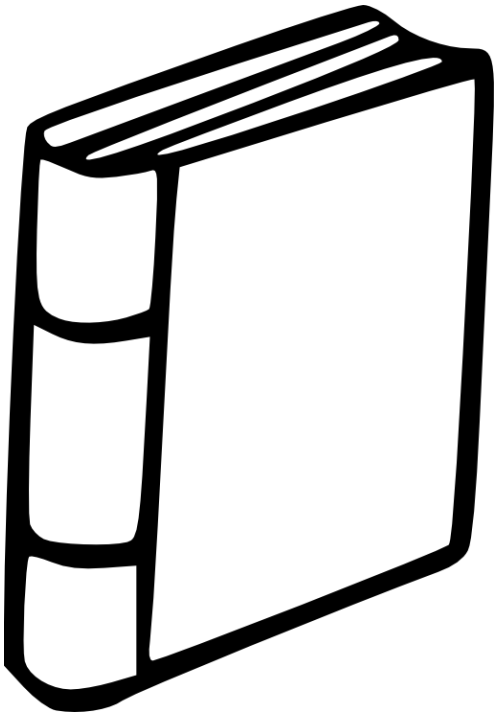

حوط الأثقل

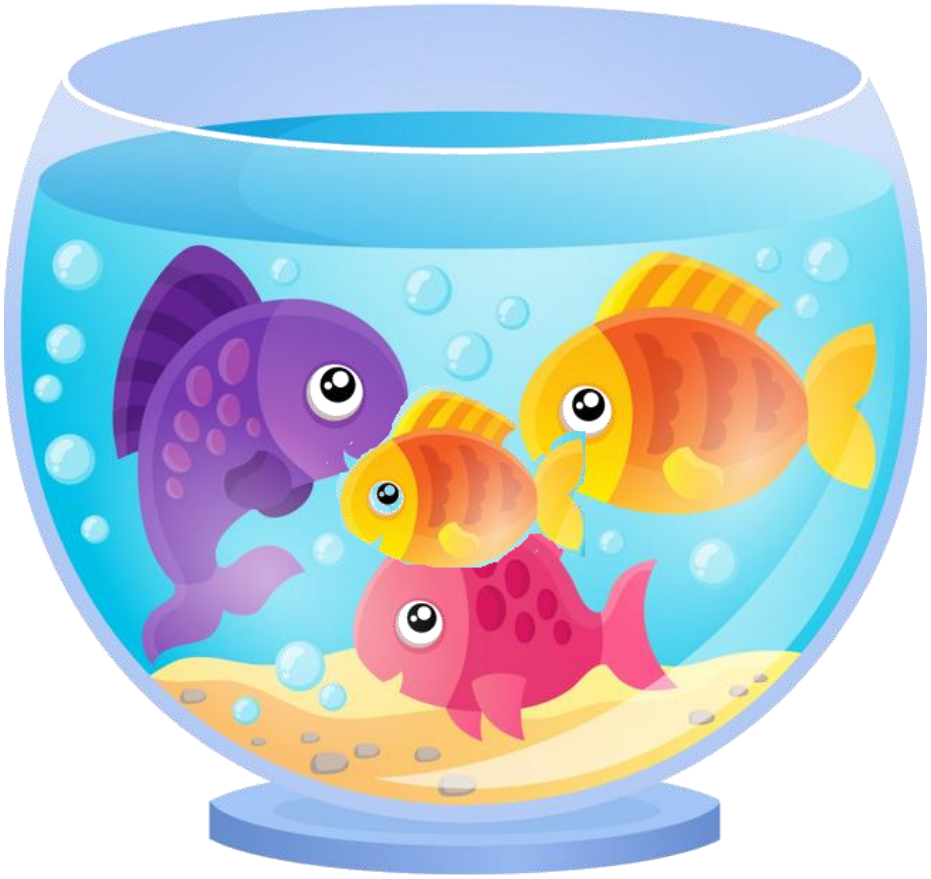

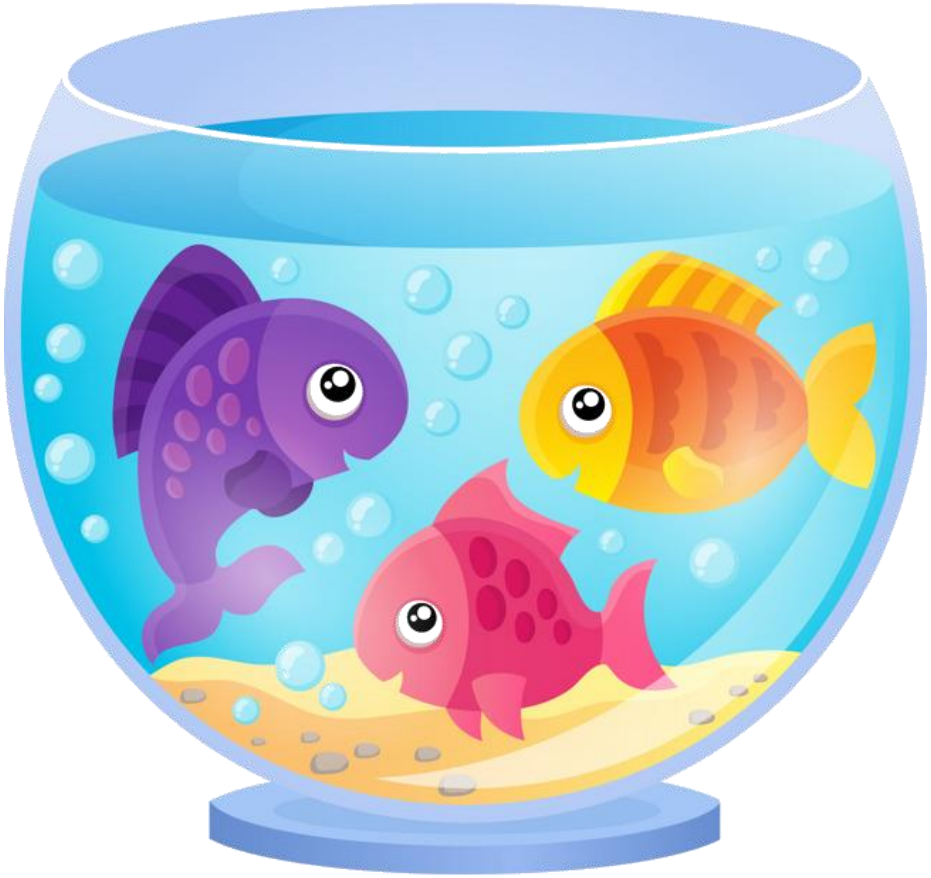

حوط أيهما أخف وزناً ، كوب القهوة قبل الشرب أو بعده

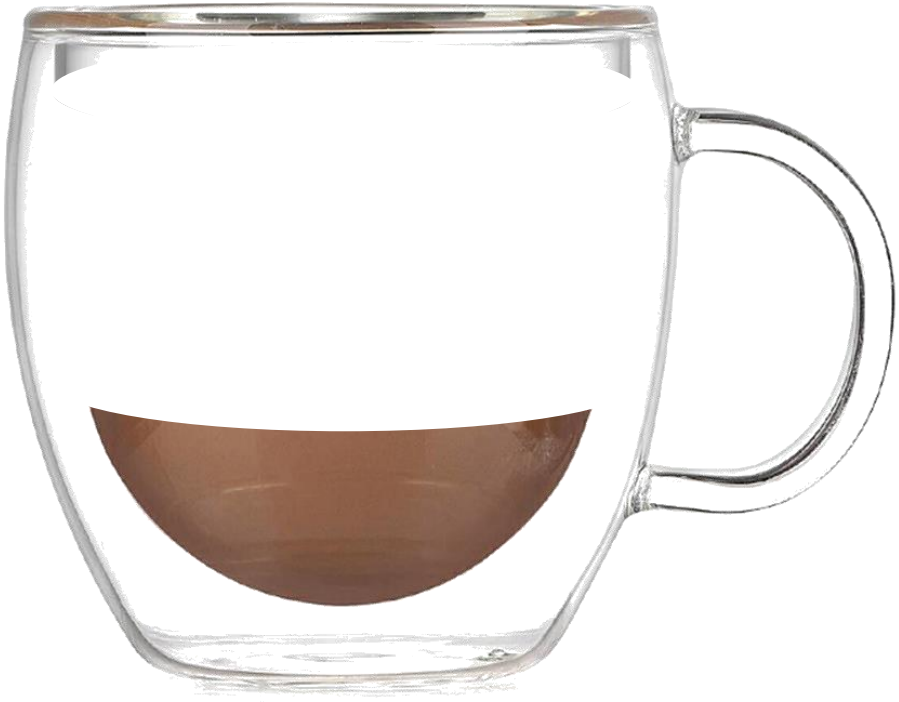

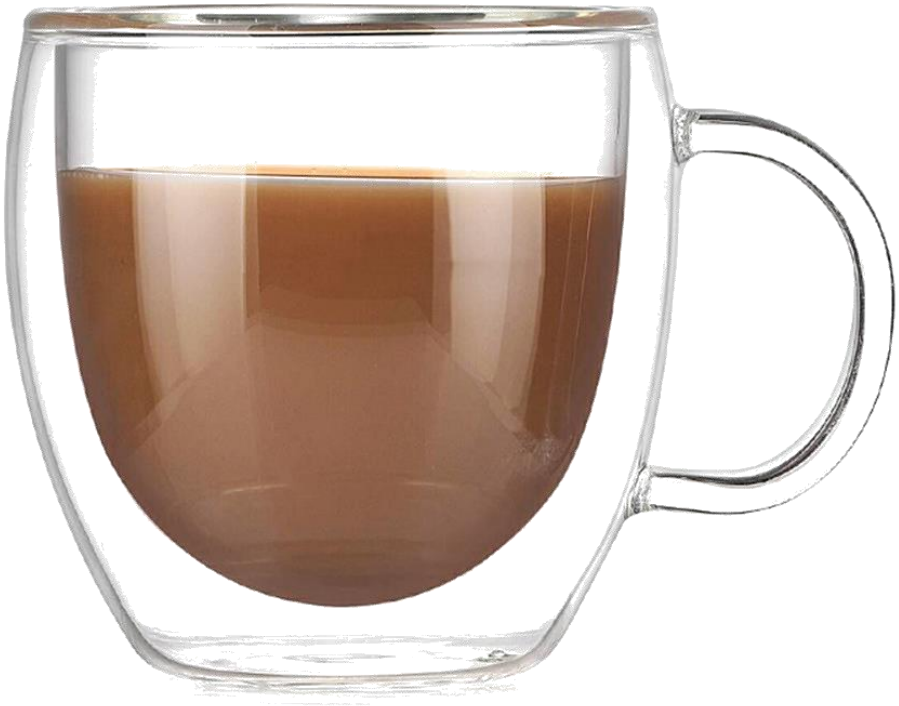

لون الكلمة المناسبة

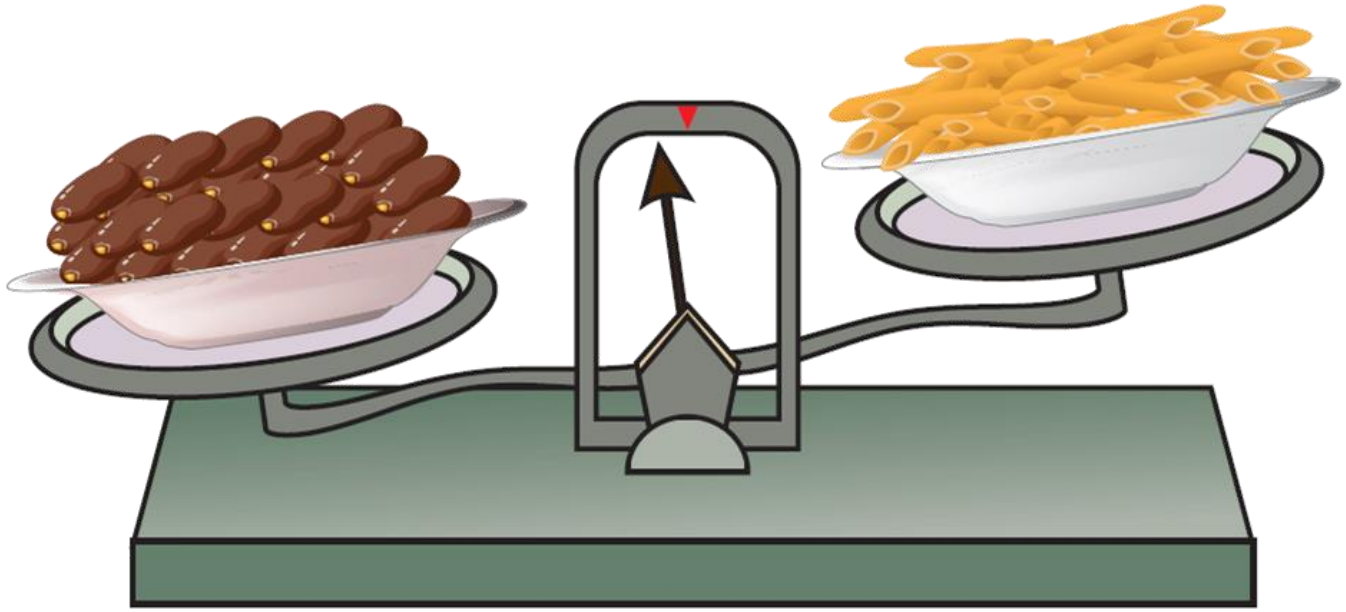

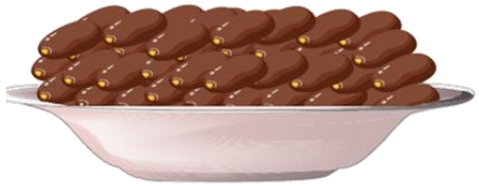

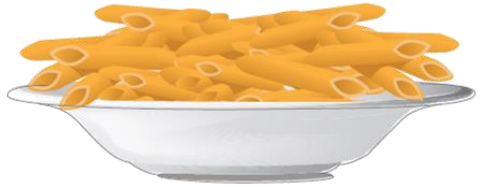

أثقل من

يساوي

أخف من

• قياس الوزن

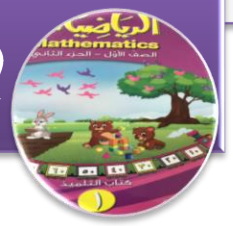

بند(١٣ -٤)

استخدم 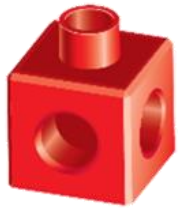 و 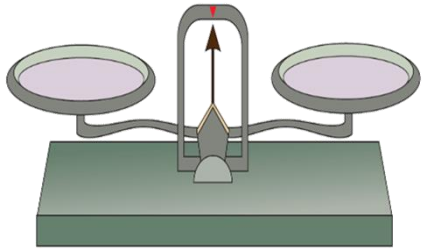 . قدر ثم قس .

الأشياء	التقدير	القياس
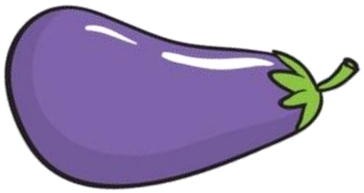	ــــــ 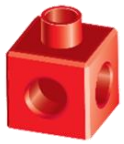 تقريباً	ــــــ 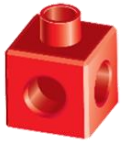 تقريباً
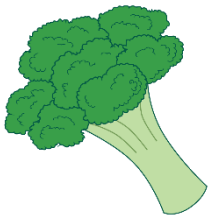	ــــــ 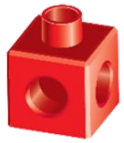 تقريباً	ــــــ 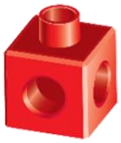 تقريباً

استخدم 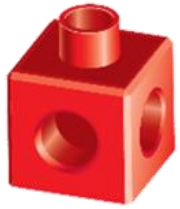 و 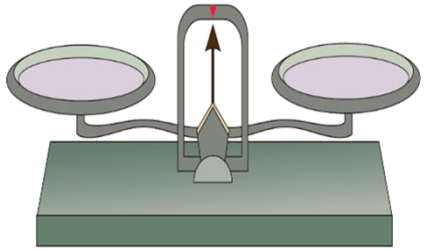 . قدر ثم قس .

إلى كم 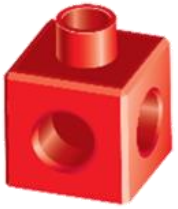 تقريباً تحتاج للحصول على تكافؤ الميزان

الأشياء	التقدير	القياس
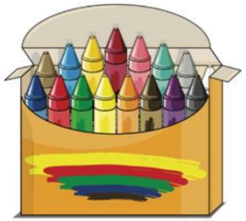	ـــــ 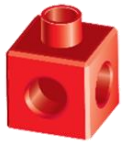 تقريباً	ـــــ 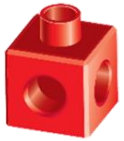 تقريباً
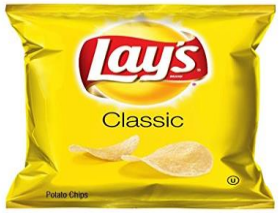	ـــــ 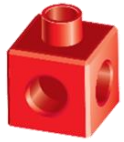 تقريباً	ـــــ 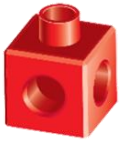 تقريباً

• السعة

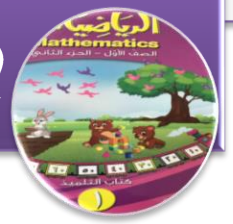

بند(١٣ -٥)

لون الوعاء الذي سعته أكثر

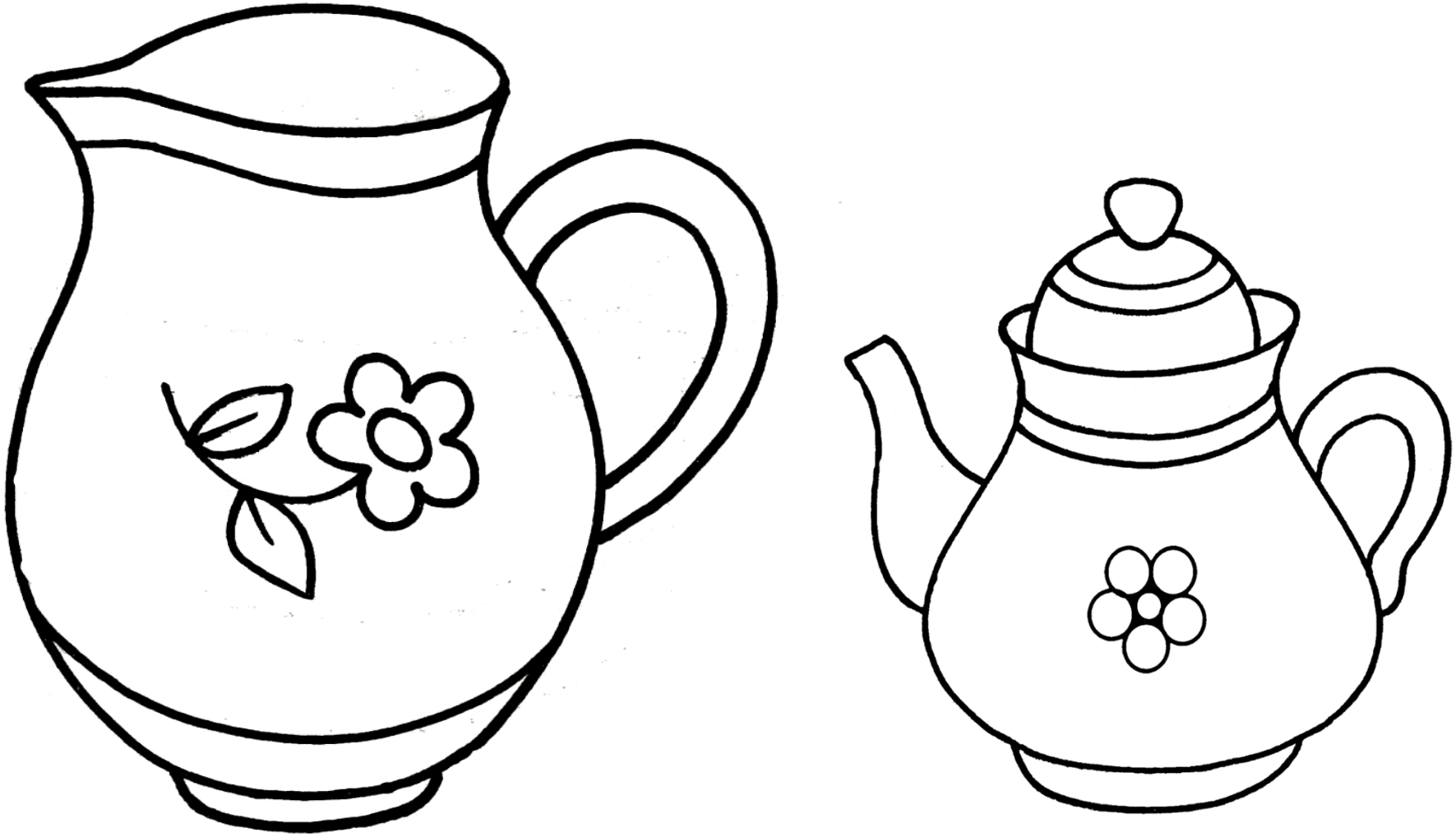

لون الوعاء الذي سعته أكثر

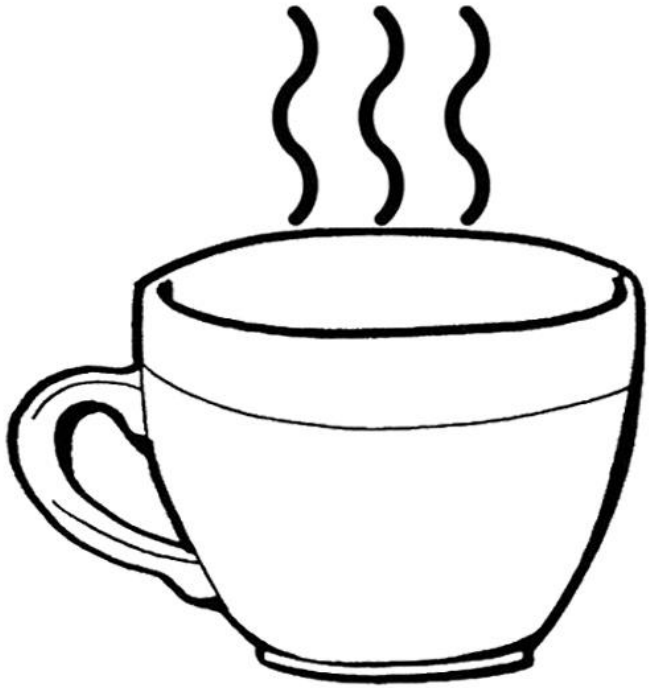

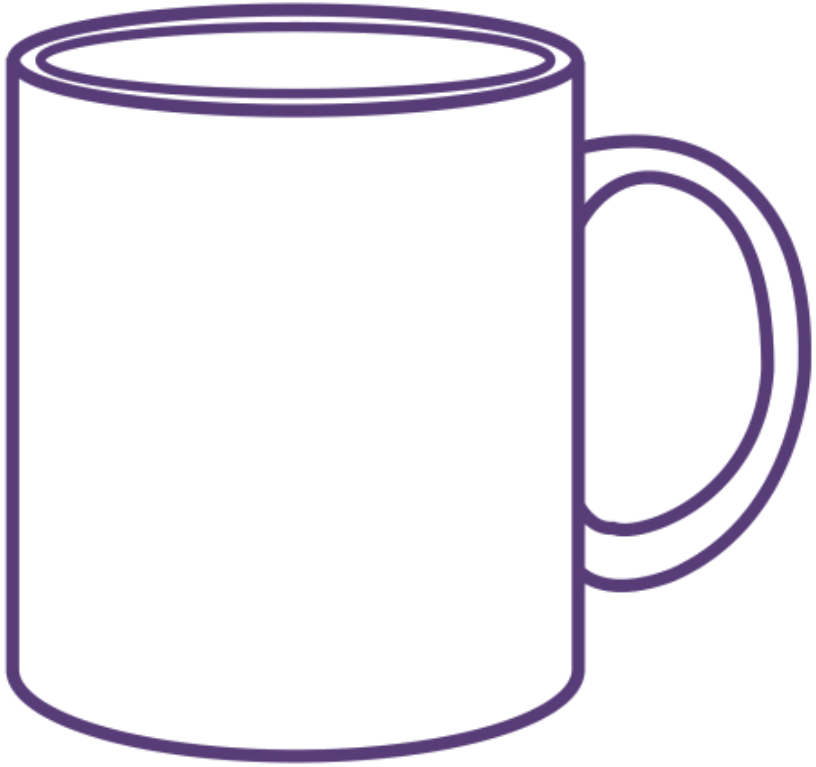

حوط الوعاء الذي سعته أقل

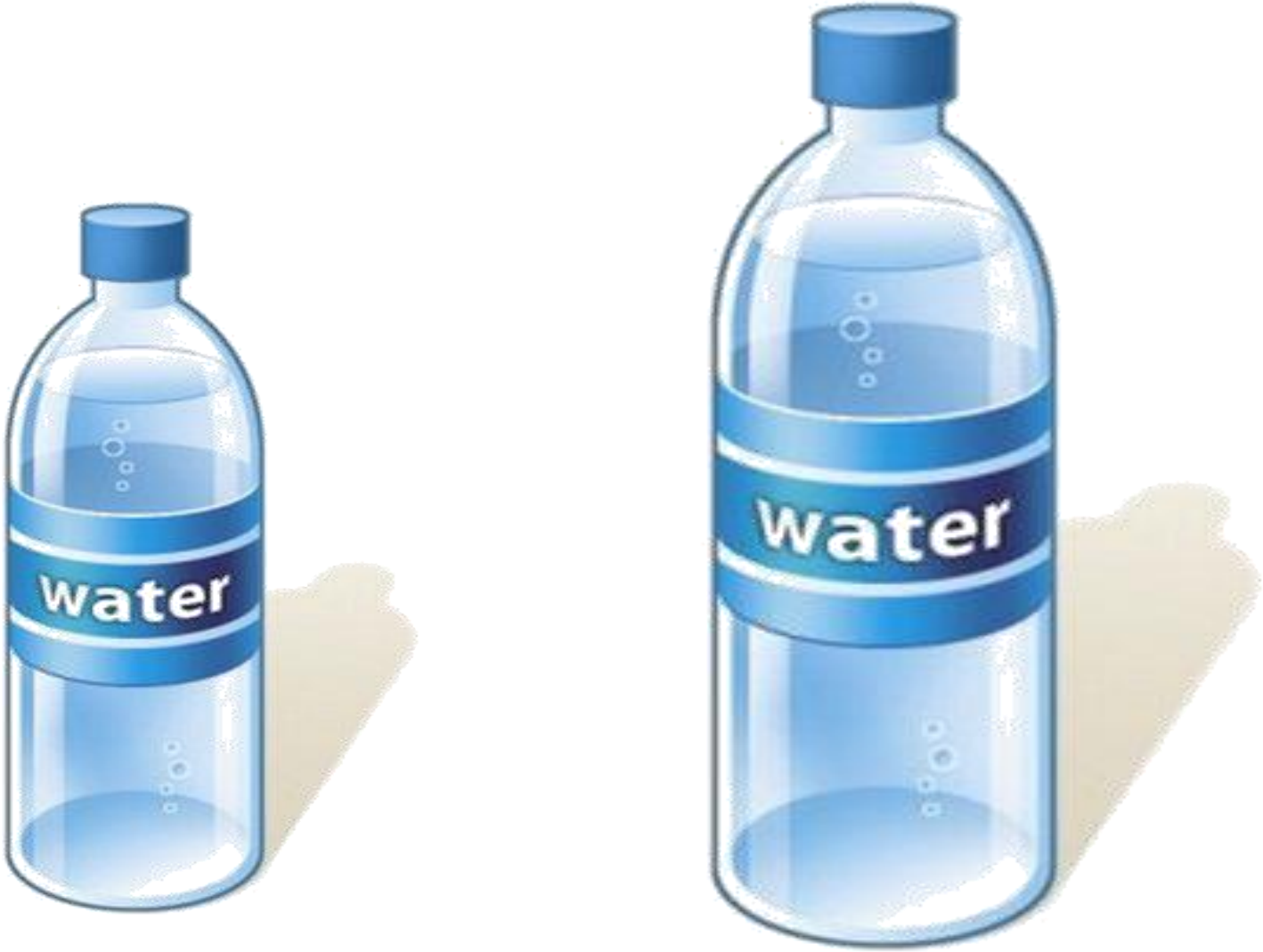

حوط الوعاء الذي سعته أقل

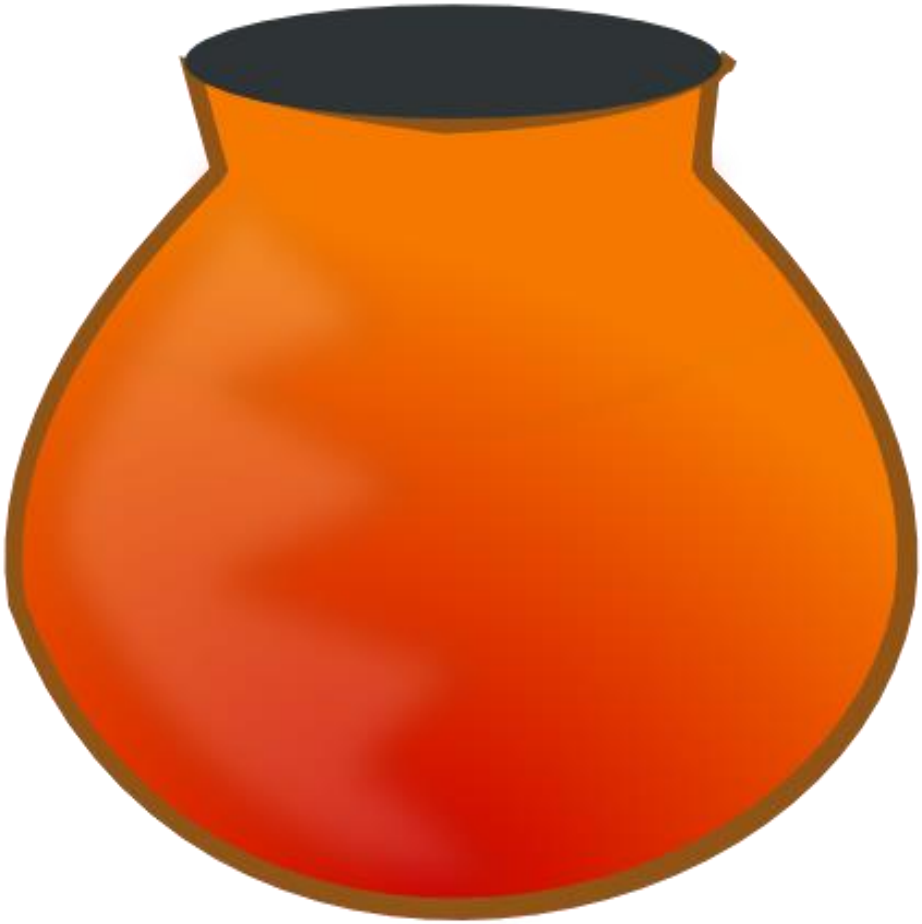

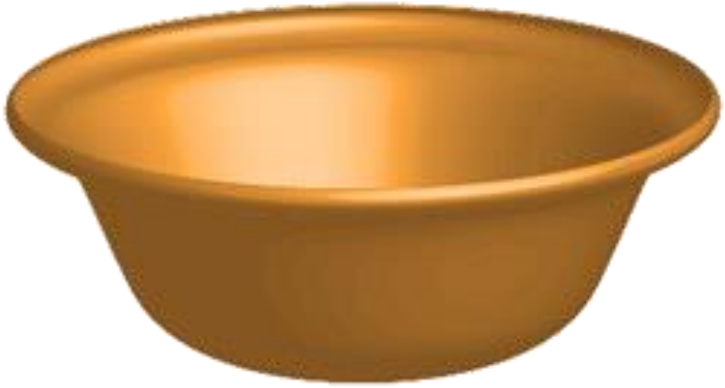

صل كل وعاء بالكلمة المناسبة

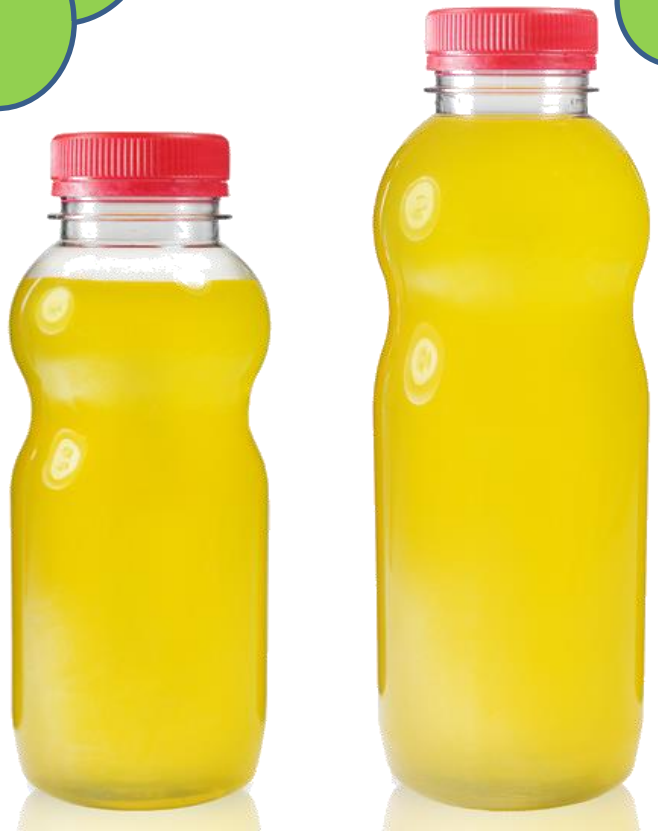

أكثر سعة

أقل سعة

• قياس السعة

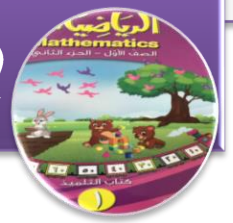

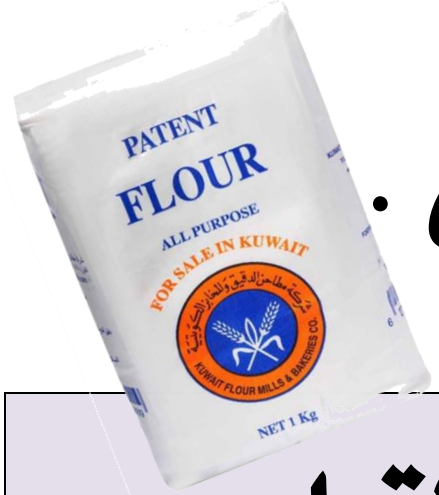

بند(١٣ – ٦)

استخدم 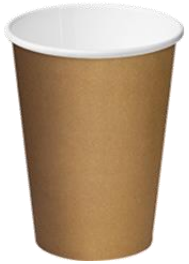 . قدر ثم قس .

الأشياء	التقدير	القياس
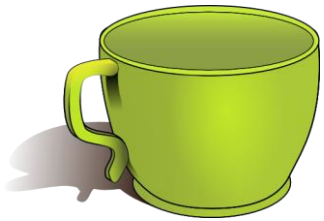	ــــــ 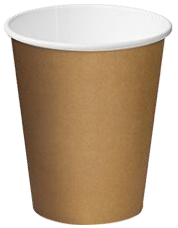 تقريباً	ــــــ 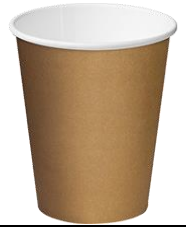 تقريباً
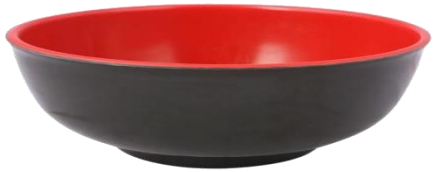	ــــــ 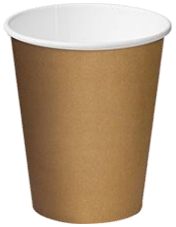 تقريباً	ــــــ 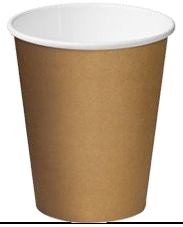 تقريباً
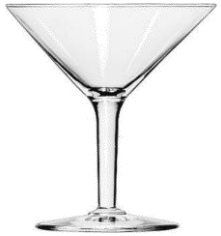	ــــــ 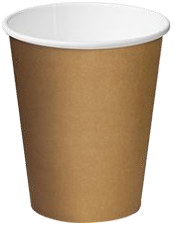 تقريباً	ــــــ 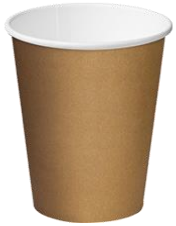 تقريباً

• إيجاد الوحدات الناقصة

بند(١٣ -٧)

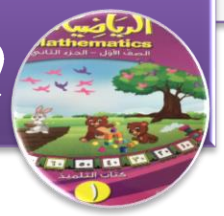

إذا كان

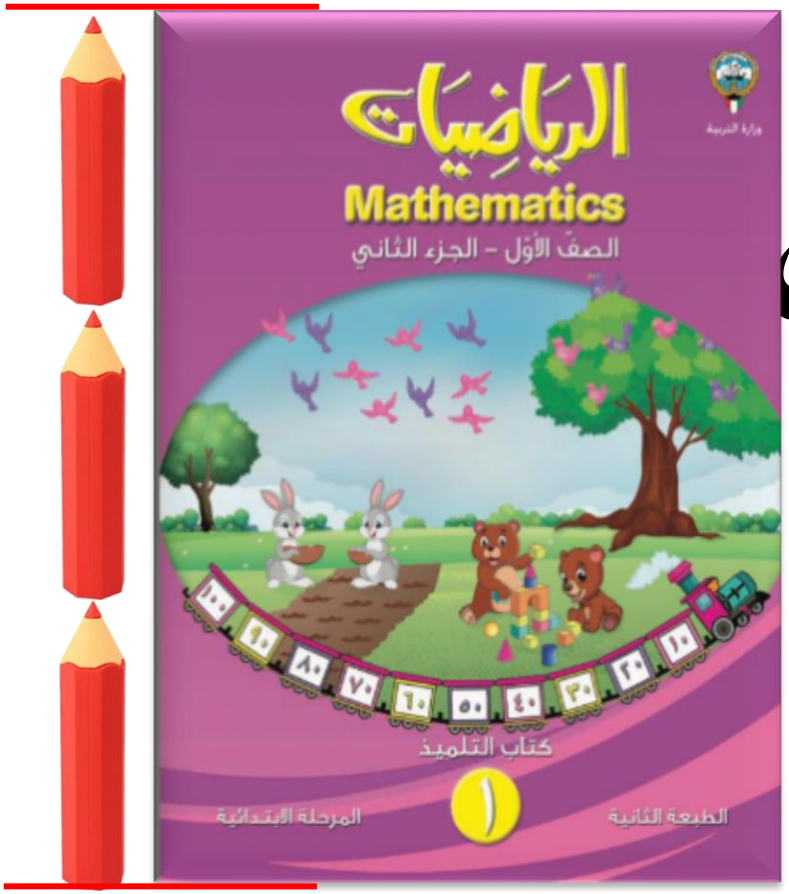

و

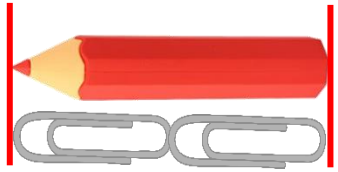

فحوط عدد المشابك التي تدل على طول الكتاب

إذا كان 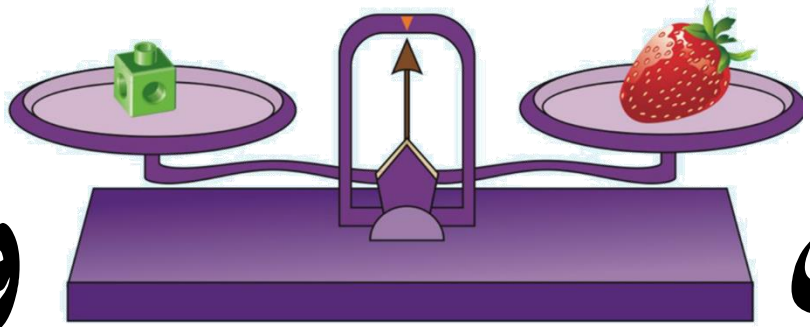 و 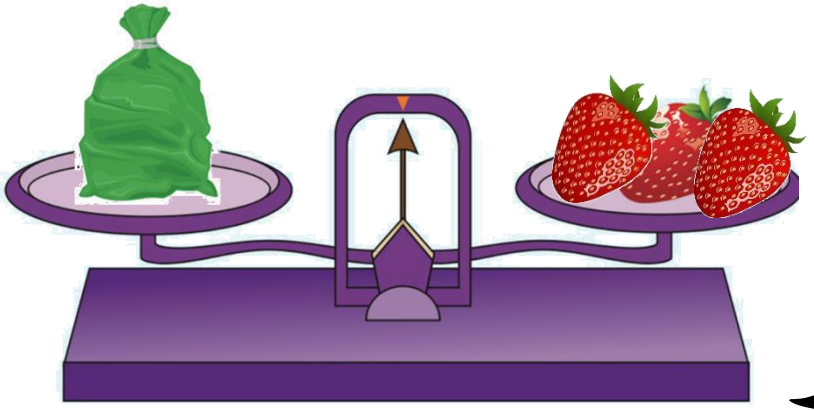

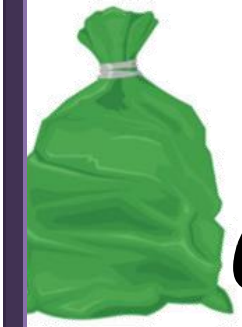

فلون عدد المكعبات التي تساوي وزن

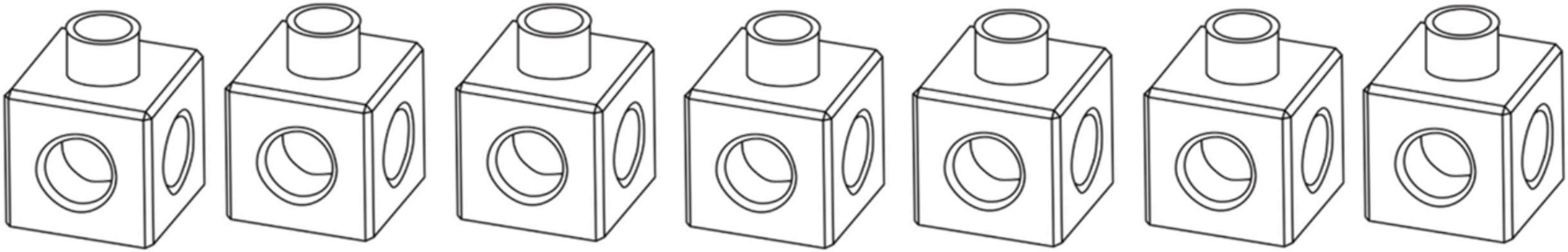

إذا كان

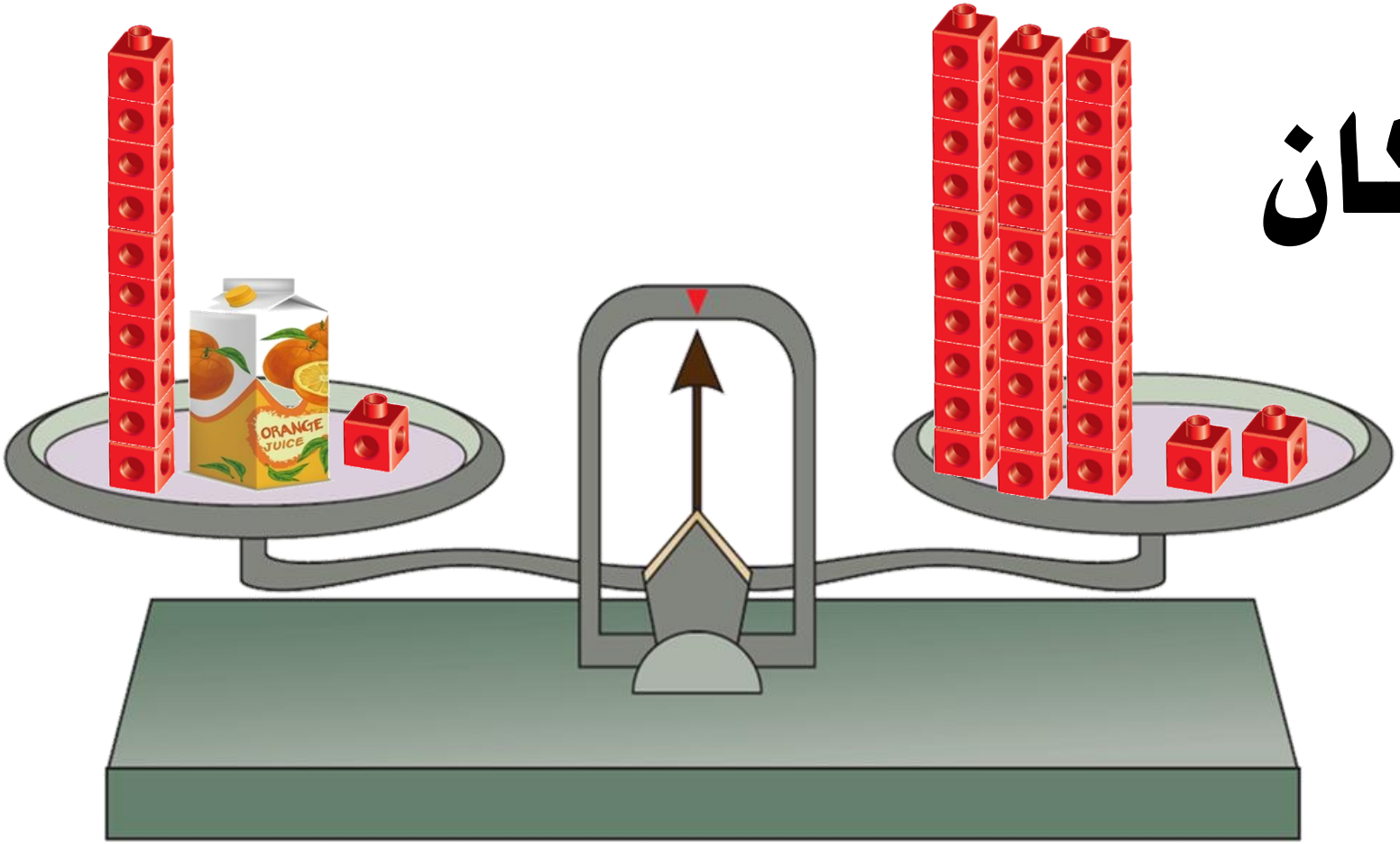

فإن وزن 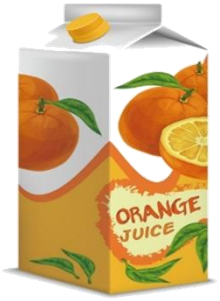

= ـــــــــــ 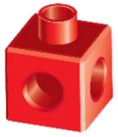 قريباً

إذا كان 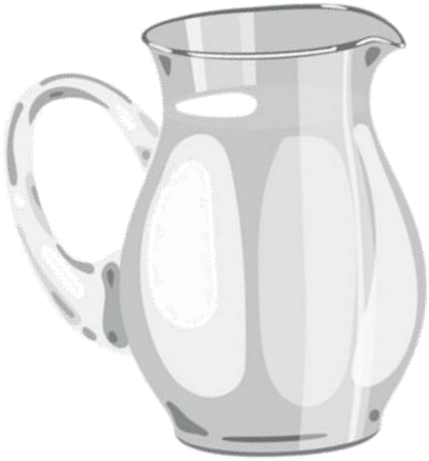 يسع ٦ 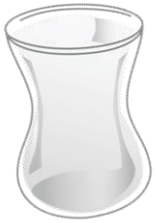

لون 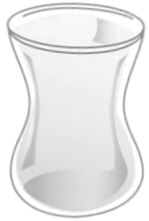 المناسبة لملء 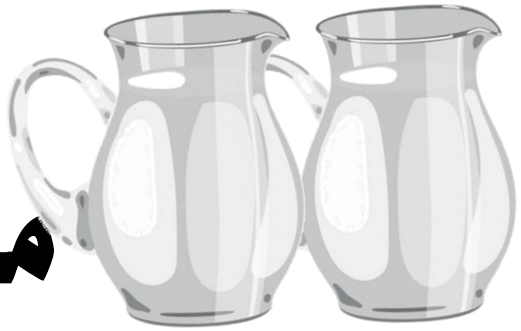 من نفس النوع

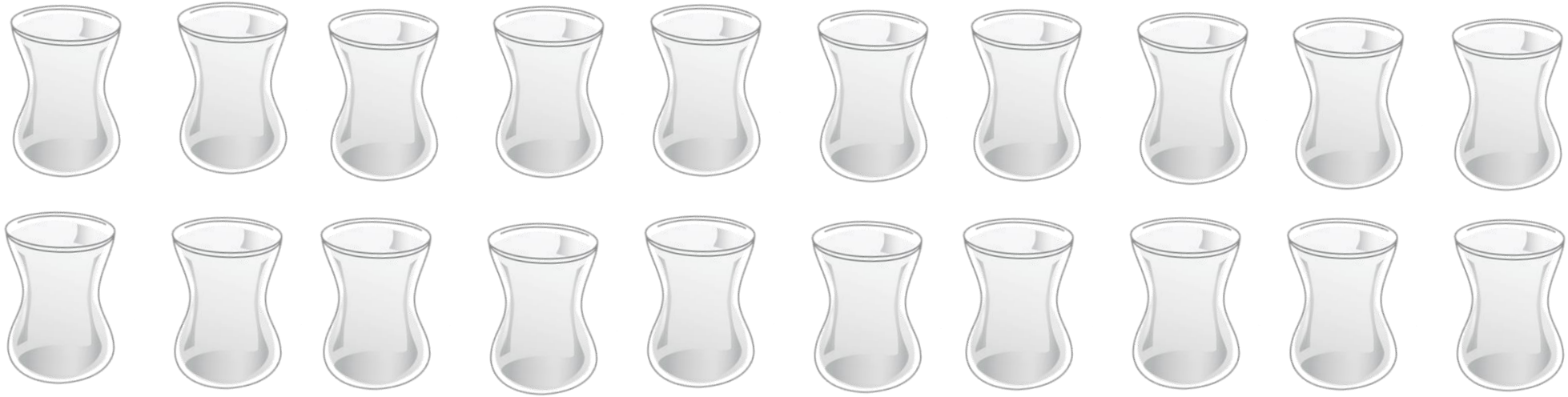

إذا كانت 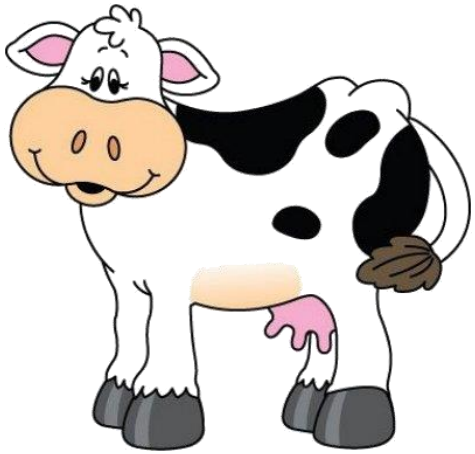 تنتج 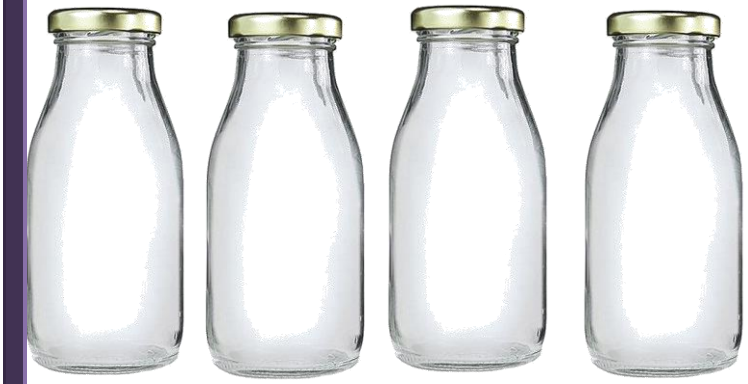

فإن عدد 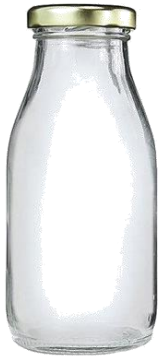 التي يتم إنتاجها من

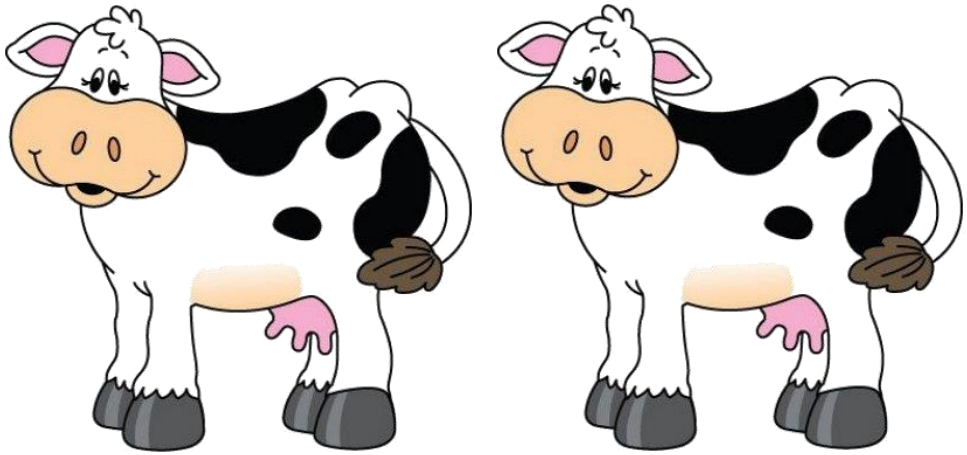 = _____ 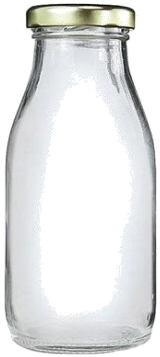 تقريباً

• قياس الوقت

بند(١٣ -٨)

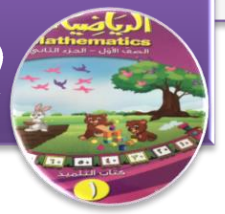

من خلال الرزنامه أجب عما يلي :

فبراير						
الأحد	الاثنين	الثلاثاء	الأربعاء	الخميس	الجمعة	السبت
			١	٢	٣	٤
٥	٦	٧	٨	٩	١٠	١١
١٢	١٣	١٤	١٥	١٦	١٧	١٨
١٩	٢٠	٢١	٢٢	٢٣	٢٤	٢٥
٢٦	٢٧	٢٨				

كم يوماً في هذا الشهر ؟

من خلال الرزنامه أجب عما يلي :

فبراير						
الأحد	الاثنين	الثلاثاء	الأربعاء	الخميس	الجمعة	السبت
			١	٢	٣	٤
٥	٦	٧	٨	٩	١٠	١١
١٢	١٣	١٤	١٥	١٦	١٧	١٨
١٩	٢٠	٢١	٢٢	٢٣	٢٤	٢٥
٢٦	٢٧	٢٨				

ما هو اليوم الأول الذي يبدأ به هذا الشهر ؟

من خلال الرزنامه أجب عما يلي :

فبراير						
الأحد	الاثنين	الثلاثاء	الأربعاء	الخميس	الجمعة	السبت
			١	٢	٣	٤
٥	٦	٧	٨	٩	١٠	١١
١٢	١٣	١٤	١٥	١٦	١٧	١٨
١٩	٢٠	٢١	٢٢	٢٣	٢٤	٢٥
٢٦	٢٧	٢٨				

كم يوم سبت في هذا الشهر ؟

من خلال الرزنامه أجب عما يلي :

فبراير						
الأحد	الاثنين	الثلاثاء	الأربعاء	الخميس	الجمعة	السبت
			١	٢	٣	٤
٥	٦	٧	٨	٩	١٠	١١
١٢	١٣	١٤	١٥	١٦	١٧	١٨
١٩	٢٠	٢١	٢٢	٢٣	٢٤	٢٥
٢٦	٢٧	٢٨				

كم يوم أحد في هذا الشهر ؟

من خلال الرزنامه أجب عما يلي :

فبراير						
الأحد	الاثنين	الثلاثاء	الأربعاء	الخميس	الجمعة	السبت
			١	٢	٣	٤
٥	٦	٧	٨	٩	١٠	١١
١٢	١٣	١٤	١٥	١٦	١٧	١٨
١٩	٢٠	٢١	٢٢	٢٣	٢٤	٢٥
٢٦	٢٧	٢٨				

في أي يوم من أيام الأسبوع يوافق ٦ فبراير ؟

من خلال الرزنامه أجب عما يلي :

فبراير						
الأحد	الاثنين	الثلاثاء	الأربعاء	الخميس	الجمعة	السبت
			١	٢	٣	٤
٥	٦	٧	٨	٩	١٠	١١
١٢	١٣	١٤	١٥	١٦	١٧	١٨
١٩	٢٠	٢١	٢٢	٢٣	٢٤	٢٥
٢٦	٢٧	٢٨				

في أي يوم من أيام الأسبوع يوافق ٢٦ فبراير (يوم التحرير)؟

• النقود

بند(١٣ -٩)

لائحة أسعار كل قطعة	
القطعة	السعر
	٢٥ فلس
	٣٥ فلس
	٣٠ فلس

ارسم قطع النقود التي ستستخدمها لشراء الأشياء التالية	

حوط كم شيئاً يمكن شراؤه من المحل :

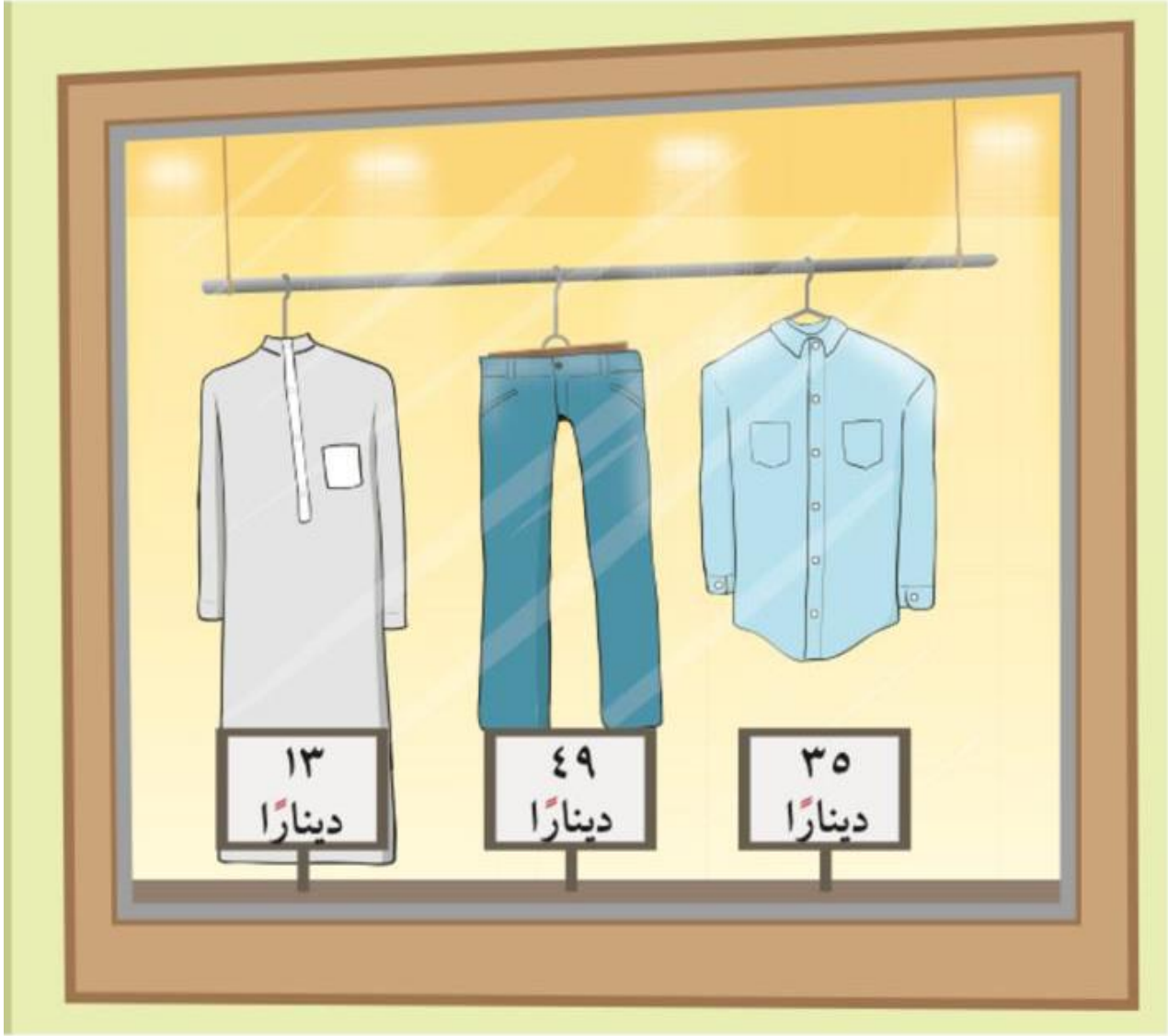

لديك ١٥ دينار

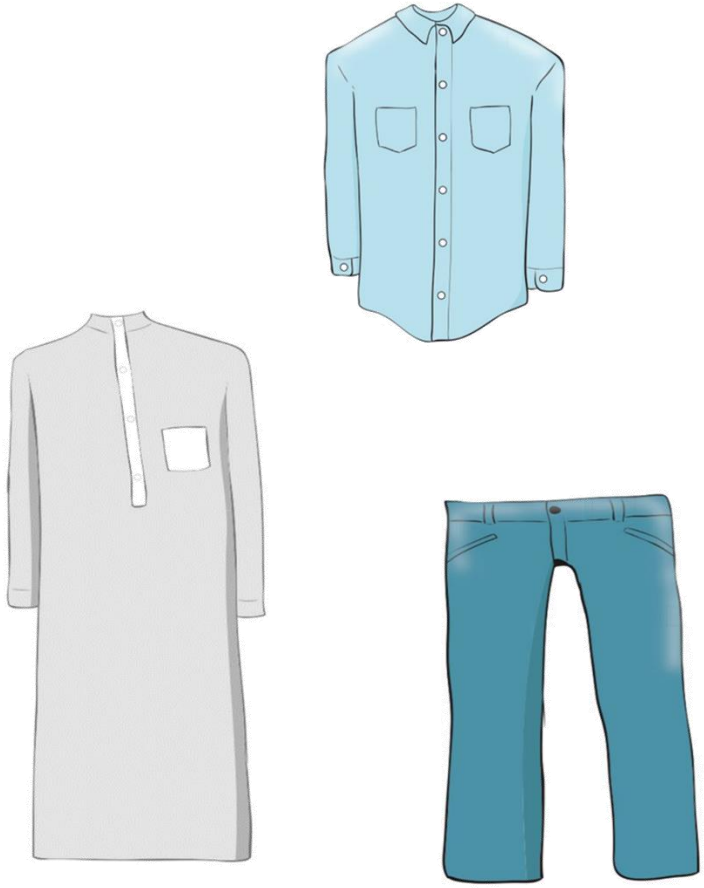

حوط كم شيئاً يمكن شراؤه من المحل :

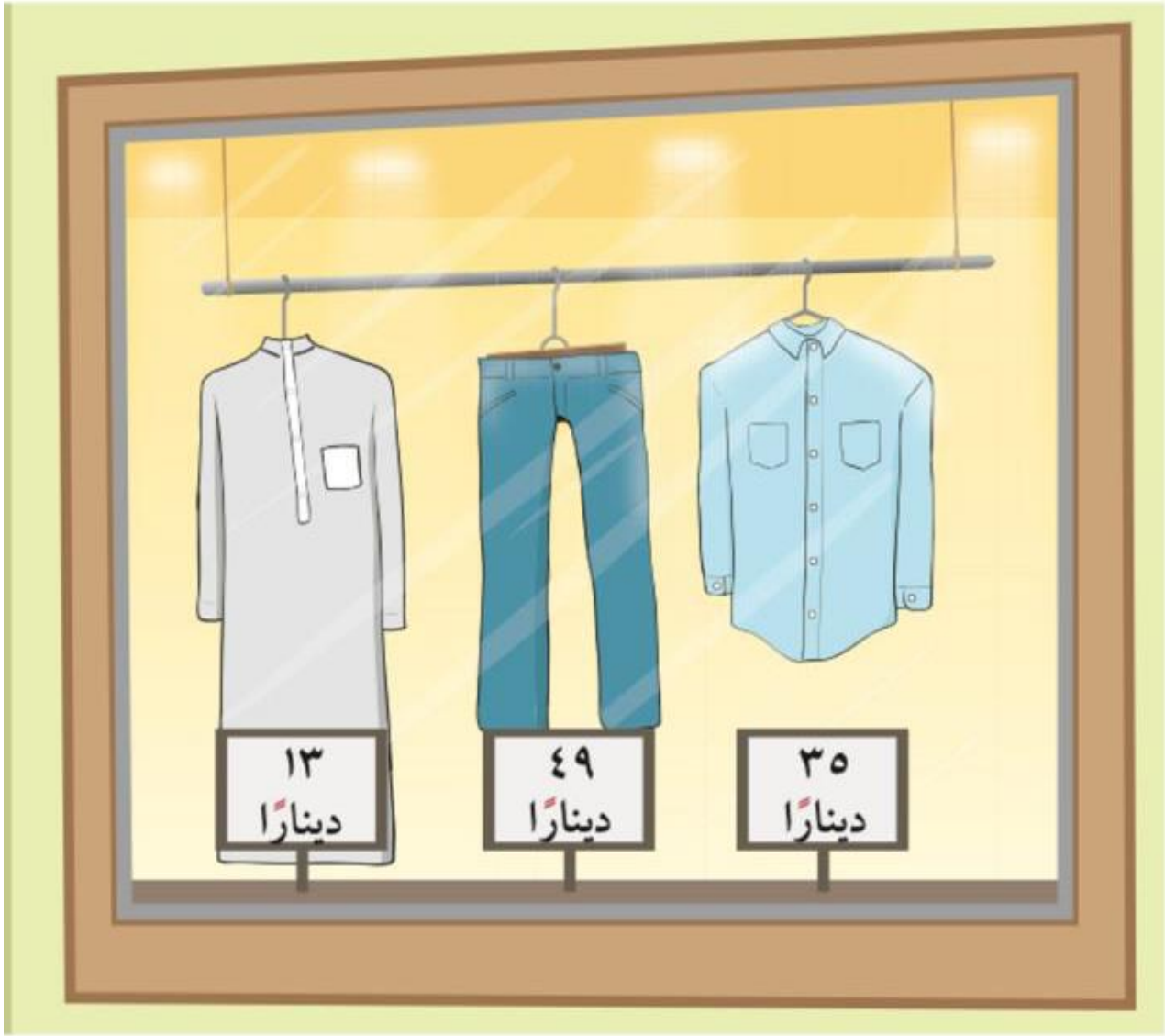

لدى أخاك ٥٢ دينار

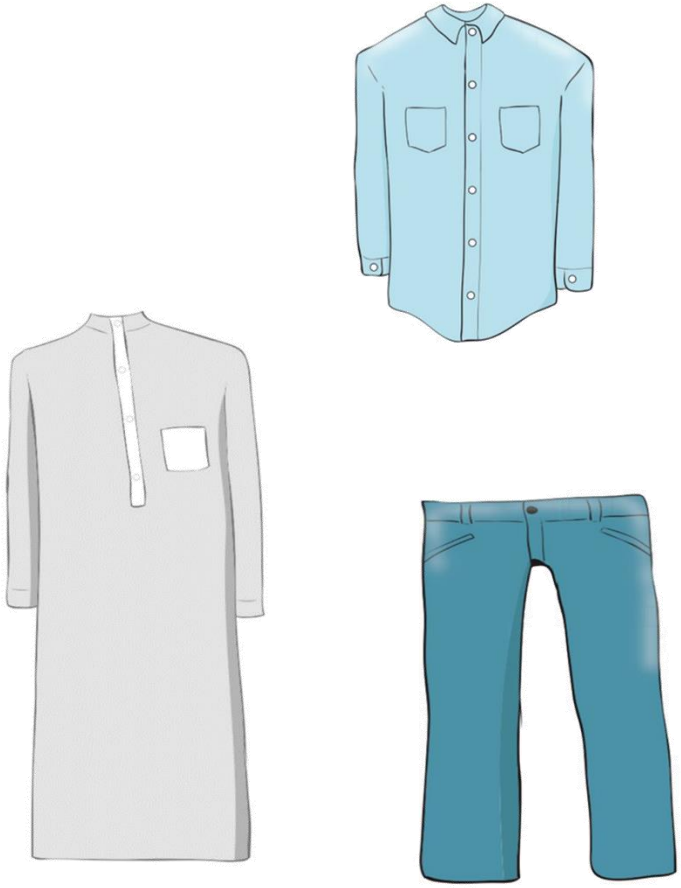

• مراجعة الوحدة (١٣)

بند(١٣ – ١٠)

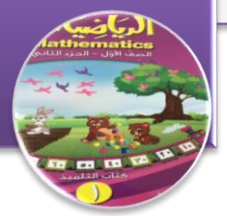

كم تقريباً طول الفرشاة :

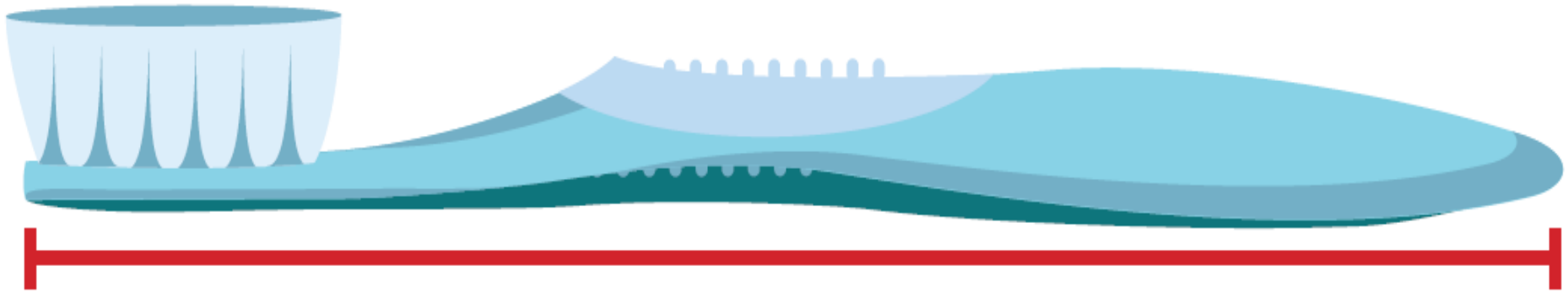

طول الفرشاة = _____ تقريباً

أكمل

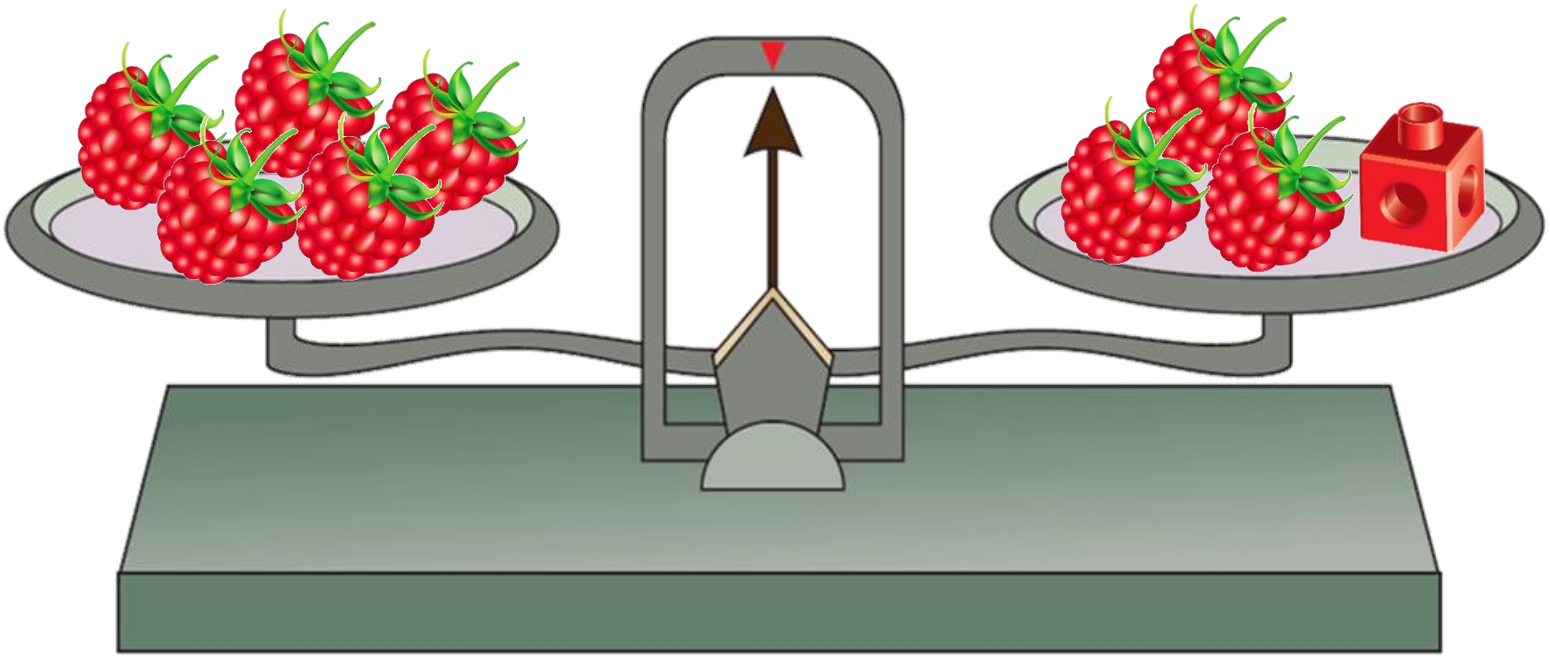

وزن 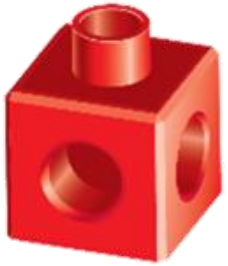 = _____ 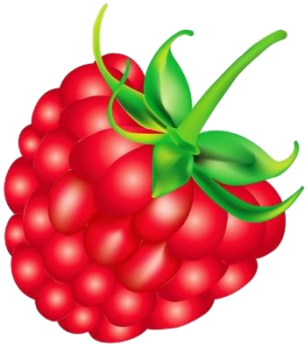 تقريباً

حوط أيهما استخدم أكثر ؟

استخدم ناصر 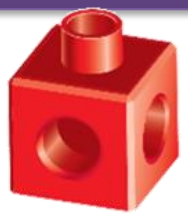 في القياس و استخدم سالم 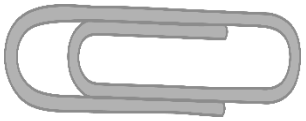 في القياس

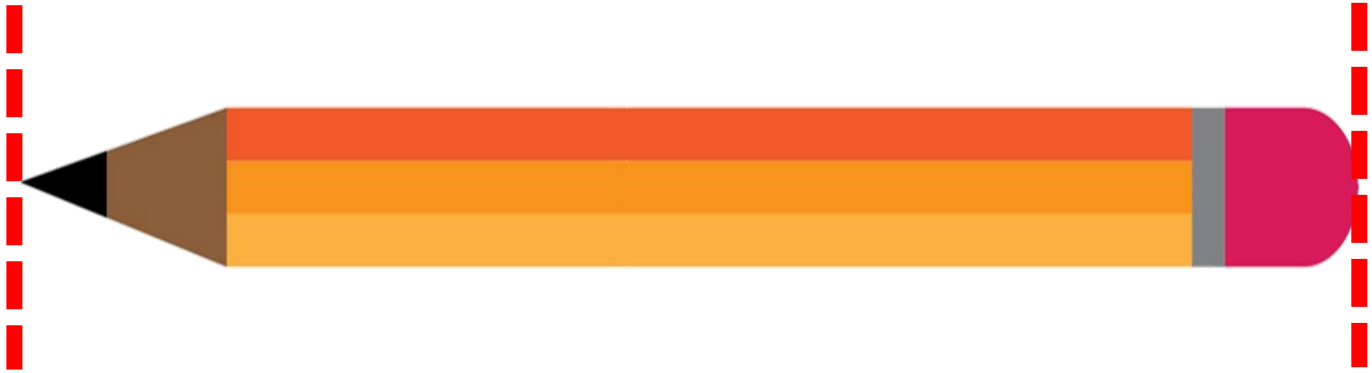

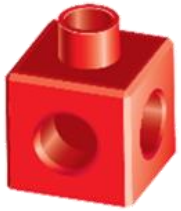

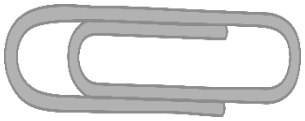

حوط أيهما استخدم أكثر ؟

حوط الإجابة الصحيحة

الوعاء ذو السعة الأصغر .

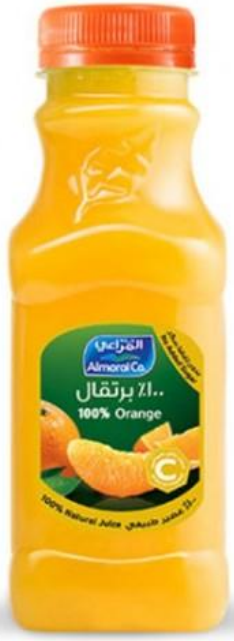

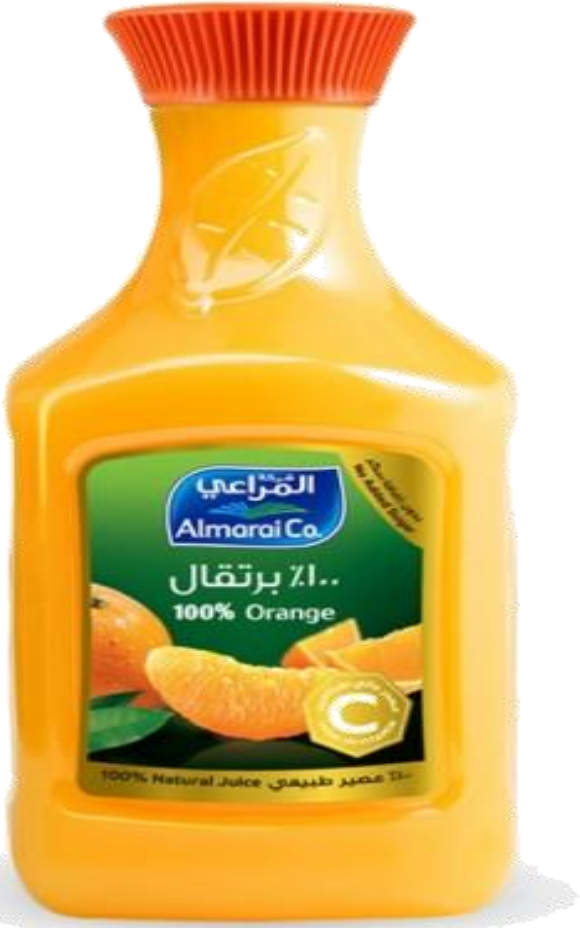

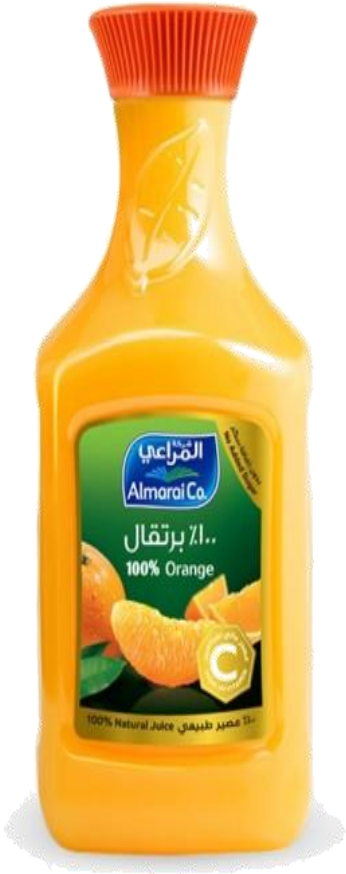

حوط الإجابة الصحيحة

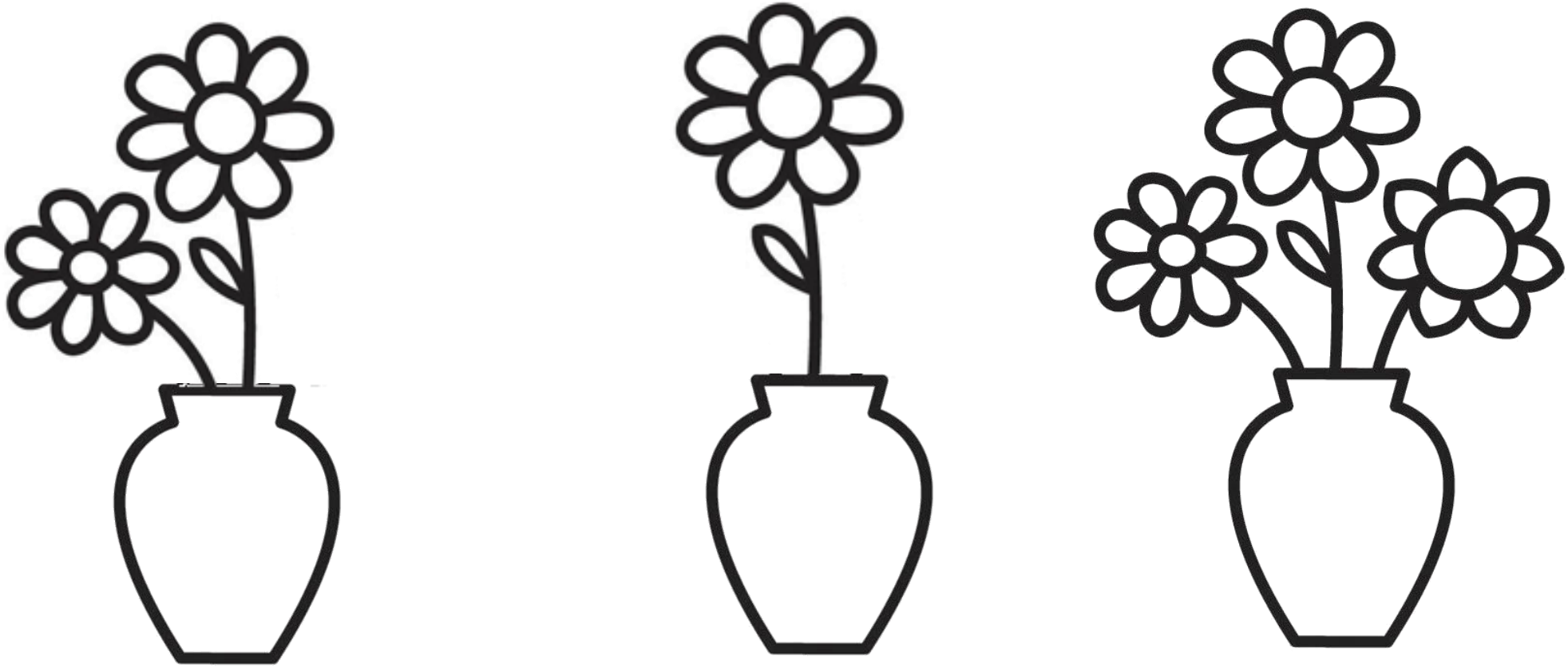

المزهرية الأخف .

حوط الإجابة الصحيحة

عدد الأسابيع بالشهر الواحد

ـــــــــــ أسابيع تقريباً

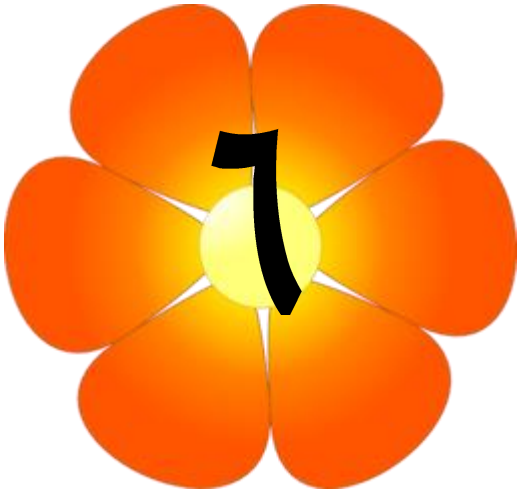

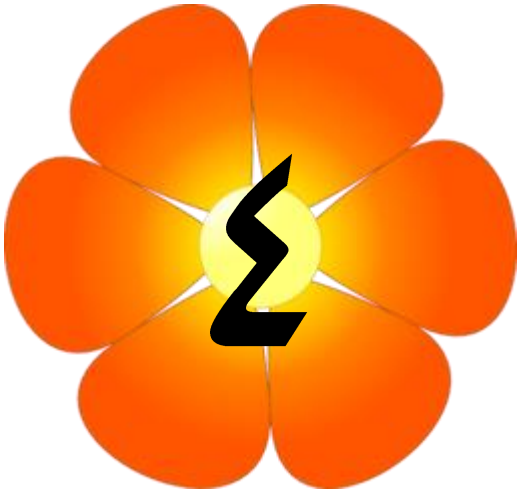

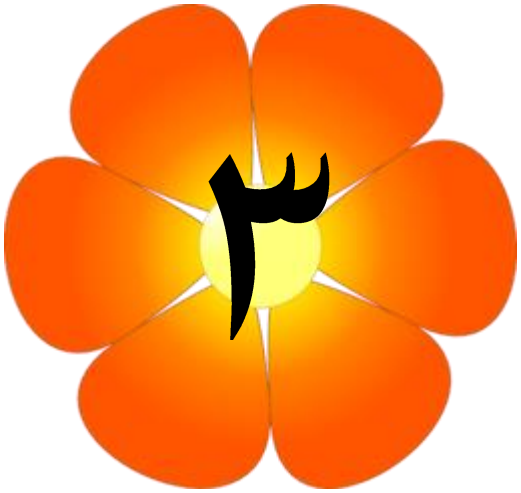

ارسم قطع النقود التي قيمتها ٣٥ فلس

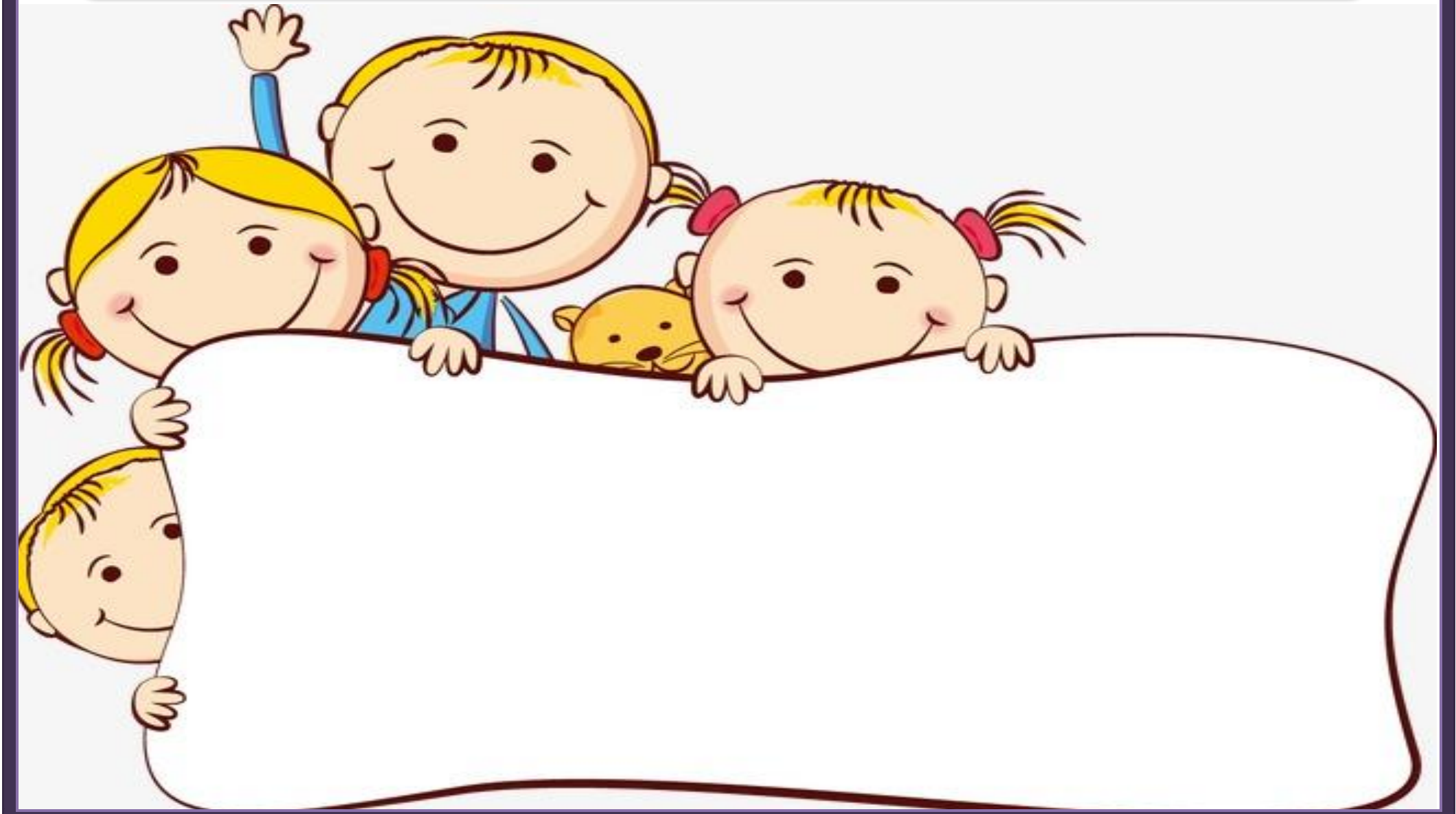